www.konkur.in

آزمون آزمایشی خیلی سبز

رشته ریاضی

پایه دوازدهم	مرحله ششم
سال تحصیلی ۰۴-۱۴۰۳	تاریخ برگزاری: ۲۷/مهر/۱۴۰۳

دفترچه شماره یک

ویژه کنکوری‌های ۱۴۰۴

شروع مجدد دوازدهم از مهر

بودجه‌بندی دروس

حسابان و ریاضیات پایه	ریاضیات گسسته و آمار و احتمال	هندسه
ریاضی (۱) فصل ۵ صفحهٔ ۹۴ تا ۱۱۷ حسابان (۱) فصل ۲ صفحهٔ ۳۷ تا ۷۰ حسابان (۲) فصل ۱ (درس ۱) صفحهٔ ۱ تا ۱۲	ریاضیات گسسته فصل ۱ (درس ۱) صفحهٔ ۱ تا ۸	هندسه (۱) فصل ۱ صفحهٔ ۹ تا ۲۷ هندسه (۳) فصل ۱ (درس ۱) صفحهٔ ۹ تا ۲۱

مواد امتحانی	تعداد سؤال	از شماره	تا شماره	مدت پاسخگویی
ریاضیات	۴۰	۱	۴۰	۷۵ دقیقه
مجموع	۴۰ سؤال			۷۵ دقیقه

اساتید، مشاوران و دانش‌آموزان گرامی؛
نظرات، پیشنهادات، انتقادات و بازخوردهای خود نسبت به سؤالات این آزمون را می‌توانید از طریق آیدی Kheilisabz_edit@ در همهٔ پیام‌رسان‌ها با ما به اشتراک بگذارید.

Azmoon.kheilisabz.com

Telegram: @konkur_in

www.konkur.in

حسابان و ریاضیات پایه

۱- تابع $f(x)=(2a-1)x+a-b$ ثابت و تابع $g(x)=(b-3)x+a+2c$ همانی است. تابع خطی $y=(2f-g)(x)$ از کدام ربع دستگاه مختصات عبور نمی‌کند؟

۱) اول ۲) دوم ۳) سوم ۴) چهارم

۲- تعداد جواب‌های معادلهٔ $[6x^2]=5x^2$ کدام است؟

۱) ۴ ۲) ۵ ۳) ۷ ۴) ۹

۳- اگر $f(x)=4x+2$ و $g(x)=2x-4$ باشد، توابع $(f+g)^{-1}$ و $f^{-1}-g^{-1}$ با کدام طول یکدیگر را قطع می‌کنند؟

۱) $-5/2$ ۲) $-4/8$ ۳) $-6/8$ ۴) $-7/6$

۴-

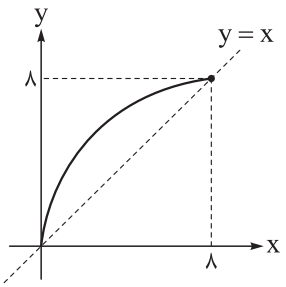

نمودار تابع f با دامنهٔ $[0,8]$ در شکل زیر رسم شده است. دامنهٔ تعریف تابع $g(x)=\sqrt{\dfrac{f(x)}{x-f^{-1}(2x)}}$ شامل چند عدد صحیح است؟

۱) ۲
۲) ۳
۳) ۴
۴) ۵

۵- تابع $f(x)=x-2+2\sqrt{1-x}$ با دامنهٔ $(-\infty,0]$ وارون تابع $g(x)=x-2\sqrt{bx}$ است. مقدار $g(b)$ کدام است؟

۱) -1 ۲) -2 ۳) -3 ۴) -4

۶- به ازای کدام مقدار a، نمودار وارون تابع $f(x)=4x+2\sqrt{x+3a}$، خط $3y-2x=1$ را در نقطه‌ای به عرض -1 قطع می‌کند؟

۱) $\frac{2}{3}$ ۲) $\frac{19}{4}$ ۳) $\frac{57}{4}$ ۴) $\frac{9}{4}$

۷- نمودار تابع $f(x)=\dfrac{mx+6}{x+m+3}$ نمودار وارون خودش را فقط در دو نقطه به طول‌های α و β قطع می‌کند. حاصل $\frac{1}{\alpha}+\frac{1}{\beta}$ کدام است؟

۱) $\frac{2}{m}$ ۲) $-\frac{1}{2}$ ۳) $\frac{1}{2}$ ۴) $\frac{m}{4}$

۸- نمودار تابع $f(x)=-\sqrt{2-\sqrt{4-x}}$، نمودار وارون خود را در چند نقطه قطع می‌کند؟

۱) هیچ ۲) ۱ ۳) ۲ ۴) ۳

محل انجام محاسبات

Telegram: @konkur_in

www.konkur.in

۹- توابع f و $g(x)=8-3x$ مفروض‌اند، به طوری که دامنه‌های دو تابع f و fog به ترتیب $D_f=[-4,a]$ و $D_{fog}=[-2,b]$ هستند. حاصل $a-b$ کدام است؟

۱) ۱۴ ۲) ۱۸ ۳) ۸ ۴) ۱۰

۱۰- اگر $f(2-x)=\sqrt{2x+1}$ و $g(x+3)=\sqrt{4-2x}$ باشد، دامنهٔ تعریف تابع gof شامل چند عدد صحیح است؟

۱) ۱۴ ۲) ۱۳ ۳) ۱۲ ۴) ۱۱

۱۱- تابع چندجمله‌ای f و تابع $g(x)=(x-1)^2+2$ مفروض‌اند. اگر $(fog)(x)=3x^2-6x+14$ باشد، مقدار $(fof)(3)$ کدام است؟

۱) ۴۵ ۲) ۴۱ ۳) ۴۷ ۴) ۴۲

۱۲- با کدام تبدیل‌ها می‌توانیم از نمودار تابع $y=\frac{4}{3}f(\frac{2}{3}x)$ به نمودار تابع $y=f(x)$ برسیم؟

۱) انقباض افقی و عمودی
۲) انبساط افقی و انقباض عمودی
۳) انبساط افقی و عمودی
۴) انقباض افقی و انبساط عمودی

۱۳- نمودار تابع $y=g(x)$ را ۴ واحد به چپ انتقال می‌دهیم و طول نقاط آن را نصف می‌کنیم تا نمودار تابع f به دست آید. اگر $g(x)=f(ax+b)$ باشد، مقدار $b-a$ کدام است؟

۱) $-\frac{3}{2}$ ۲) $-\frac{5}{2}$ ۳) $\frac{3}{2}$ ۴) $-\frac{1}{2}$

۱۴- وارون تابع $f(x)=\sqrt{x+1}$ را k واحد به راست انتقال می‌دهیم به طوری که نمودار تابع حاصل، نمودار تابع f را در نقطه‌ای به طول ۸ قطع کند. مقدار k کدام است؟

۱) ۴ ۲) -8 ۳) ۶ ۴) ۲

۱۵-

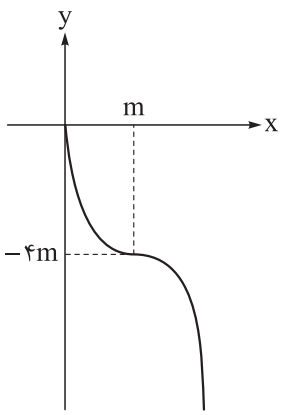

نمودار تابع رسم‌شده در شکل زیر، صرفاً با انتقال و قرینه‌یابی، از روی نمودار تابع $y=x^3$ به دست آمده است. مقدار این تابع به ازای $x=2m$ کدام است؟

۱) -8
۲) -16
۳) -32
۴) -64

محل انجام محاسبات

Telegram: @konkur_in

www.konkur.in

۱۶- نمودار تابع $y = \frac{1}{x+1}$ را ۲ واحد به چپ انتقال می‌دهیم و سپس نمودار حاصل را نسبت به خط $y = x$ قرینه می‌کنیم تا نمودار تابع f به دست آید. نمودار تابع $y = \frac{1}{x+1}$ را این‌بار ابتدا نسبت به خط $y = x$ قرینه می‌کنیم و سپس ۲ واحد به چپ انتقال می‌دهیم تا نمودار تابع g به دست آید. در این صورت مقدار $(fog)(-3)$ کدام است؟

۱) $-\frac{8}{3}$ ۲) $-\frac{10}{3}$ ۳) $-\frac{5}{2}$ ۴) $-\frac{7}{2}$

۱۷- نمودار تابع $g(x) = 3 - f(\frac{2+x}{3})$ را نسبت به مبدأ مختصات قرینه می‌کنیم و نمودار وارون تابع حاصل را رسم می‌کنیم. ضابطهٔ تابع مربوط به نمودار جدید کدام است؟ (تابع f با دامنه و برد $\mathbb{R}$، وارون‌پذیر است.)

۱) $y = 2 + 3f^{-1}(x-3)$ ۲) $y = 3 - 2f^{-1}(x+3)$

۳) $y = 2 - 3f^{-1}(x+3)$ ۴) $y = 3 + 2f^{-1}(x-3)$

۱۸- اگر نقطهٔ $A(-3,4)$ واقع بر نمودار تابع $y = 2 + 4f^{-1}(\frac{x}{2} - 1)$ با نقطهٔ A' واقع بر نمودار تابع $y = 3 - f(5 + \frac{x}{3})$ متناظر باشد، مجموع طول و عرض نقطهٔ A' کدام است؟

۱) -8 ۲) $\frac{41}{2}$ ۳) $\frac{31}{2}$ ۴) ۱۱

محل انجام محاسبات

Telegram: @konkur_in

www.konkur.in

ریاضیات گسسته

۱۹- برای اثبات حکم حاصل ضرب دو عدد متوالی مضرب ۲ است، با روش در نظر گرفتن همهٔ حالت‌ها، از کدام عبارت منطقی استفاده می‌شود؟

۱) $(p \wedge q) \Rightarrow \equiv (p \Rightarrow r) \wedge (q \Rightarrow r)$

۲) $\sim (p \vee q) \Rightarrow r \equiv (p \Rightarrow r) \wedge (q \Rightarrow r)$

۳) $\sim (p \vee q) \Rightarrow r \equiv (p \Rightarrow r) \vee (q \Rightarrow r)$

۴) $(p \vee q) \Rightarrow r \equiv (p \Rightarrow r) \wedge (q \Rightarrow r)$

۲۰- اگر x و y اعداد صحیح و $-۵ \leq x, y \leq ۵$ باشند، از تساوی $(x+y)^۲ = x^۲ + y^۲$ چند دسته جواب برای x و y پیدا می‌شود؟

۱) ۲۲ ۲) ۲۱ ۳) ۱۱ ۴) ۱۰

۲۱- گزارهٔ داده‌شده در کدام‌یک از گزینه‌های زیر مثال نقض دارد؟

۱) حاصل‌جمع سه عدد زوج متوالی بر ۶ بخش‌پذیر است.

۲) حاصل‌جمع سه عدد فرد متوالی در تقسیم بر ۶ باقی‌مانده‌ای برابر ۳ دارد.

۳) حاصل‌ضرب هر سه عدد زوج متوالی بر ۴۸ بخش‌پذیر است.

۴) حاصل‌ضرب هر سه عدد فرد متوالی بر ۱۵ بخش‌پذیر است.

۲۲- در اثبات نامساوی $۵x^۲ + y^۲ + ۱ \geq ۳x + y + xy$ به روش اثبات بازگشتی، در پایان به کدام نامساوی بدیهی می‌رسیم؟

۱) $(۲x-۱)^۲ + (۲y-۱)^۲ + (x-y)^۲ \geq ۰$

۲) $(۳x-۱)^۲ + (y-۱)^۲ + (x-y)^۲ \geq ۰$

۳) $(۳x-۱)^۲ + (۲y-۱)^۲ + (x-y)^۲ \geq ۰$

۴) $(۲x-۱)^۲ + (y-۱)^۲ + (x-y)^۲ \geq ۰$

۲۳- a، b و c هر سه عددهایی مثبت‌اند، به طوری که b گویا، $a+b$ گنگ و $a+c$ گویاست. در این صورت ab ..... و $b+c$ ..... .

۱) گنگ است ـ گنگ است

۲) گنگ است ـ ممکن است گنگ یا گویا باشد

۳) ممکن است گنگ یا گویا باشد ـ گنگ است

۴) گنگ است ـ گویا است

محل انجام محاسبات

Telegram: @konkur_in

www.konkur.in

۲۴- اگر x و a مقادیر حقیقی غیرصفر باشند، به ازای چند مقدار x رابطهٔ $\frac{1}{x+a}=\frac{1}{x}+\frac{1}{a}$ برقرار است؟

۱) صفر ۲) ۲ ۳) ۳ ۴) بی‌شمار

۲۵- در اثبات حکم «به ازای هر دو عدد حقیقی ناصفر و هم‌علامت x و y داریم: $\frac{x}{y}+\frac{y}{x}\geq 2$» به روش بازگشتی، به کدام گزارهٔ همیشه‌درست می‌رسیم؟

۱) $(x-y)^2\geq 0$ ۲) $(x+y)^2\geq 0$ ۳) $x^2+y^2\geq 0$ ۴) $(\frac{x}{y})^2+(\frac{y}{x})^2\geq 0$

۲۶- اگر n حاصل‌ضرب دو عدد طبیعی متوالی باشد، کدام گزینه قطعاً مربع کامل است؟

۱) $4n+1$ ۲) $2n+4$ ۳) $2n+5$ ۴) $4n+8$

۲۷- کدام گزینه، مثال نقضی برای حکم «برای هر عدد طبیعی بزرگ‌تر از ۱ مانند n، عدد 2^n-1 اول است.» محسوب می‌شود؟

۱) ۷ ۲) ۹ ۳) ۳ ۴) ۵

۲۸- به ازای چند مقدار x از مجموعهٔ $\{1,2,3,4,5,6\}$، عبارت $\frac{x^2(x+1)^2}{4}$ عددی زوج است؟

۱) ۱ ۲) ۲ ۳) ۳ ۴) ۴

محل انجام محاسبات

Telegram: @konkur_in

www.konkur.in

هندسه

۲۹- اگر A، B و C ماتریس‌های مربعی هم‌مرتبه باشند، آن‌گاه کدام گزینه همواره درست است؟

۱) $(AB)^2 = A^2B^2$

۲) $AB = AC \Rightarrow B = C$

۳) $AB = BA$

۴) $(AB)C = A(BC)$

۳۰- اگر $\begin{bmatrix} 1 & 1 & 1 \\ 2 & 3 & 4 \\ 3 & 5 & 8 \end{bmatrix}\begin{bmatrix} 4 & a & 1 \\ -4 & 5 & -2 \\ 1 & -2 & b \end{bmatrix}$ برابر ماتریس همانی باشد، آن‌گاه $a+b$ کدام است؟

۱) ۲

۲) -1

۳) ۱

۴) -2

۳۱- اگر A و B دو ماتریس 2×2 باشند به طوری که $BA = \begin{bmatrix} 1 & 2 \\ 3 & 4 \end{bmatrix}$، آن‌گاه مجموع درایه‌های غیرواقع بر قطر اصلی ماتریس $A + B\begin{bmatrix} 0 & 4 \\ -6 & -6 \end{bmatrix} A + B$ $2B\begin{bmatrix} 1 & -2 \\ 3 & 4 \end{bmatrix}$ کدام است؟

۱) ۱۰

۲) ۸

۳) -6

۴) -4

۳۲- اگر $A = [a_{ij}]_{3\times 3}$ که در آن $a_{ij} = \begin{cases} -1 \ ; \ |i-j|>1 \\ 0 \ ; \ |i-j|=1 \\ 1 \ ; \ |i-j|<1 \end{cases}$، آن‌گاه مجموع درایه‌های ماتریس A^2 کدام است؟

۱) ۱

۲) ۲

۳) ۳

۴) صفر

۳۳- اگر $A = \begin{bmatrix} 0 & -1 \\ 1 & 2 \end{bmatrix}$، آن‌گاه ماتریس $A^4 - A^3$، برابر با کدام است؟

۱) $A - I$

۲) $2(A+I)$

۳) $2A + I$

۴) $2A - I$

۳۴- فرض کنید $\begin{bmatrix} \log 2 & -2 & 0 \\ 3 & 1 & -1 \\ -\log 5 & -1 & 2 \end{bmatrix}\begin{bmatrix} 1 & 0 & -1 \\ 2 & 3 & -2 \\ 3 & -2 & -3 \end{bmatrix} = A = [a_{ij}]_{3\times 3}$. اگر $B = \begin{bmatrix} a_{12} & a_{22} & a_{23} \\ a_{11} & a_{21} & a_{31} \\ a_{32} & a_{33} & a_{13} \end{bmatrix}\begin{bmatrix} -1 & 9 & -8 \\ 3 & 4 & 5 \\ -2 & 0 & -6 \end{bmatrix}$ باشد، مجموع درایه‌های سطر دوم ماتریس B کدام است؟

۱) ۱۵۶

۲) ۸۴

۳) ۱۷

۴) -61

محل انجام محاسبات

Telegram: @konkur_in

www.konkur.in

۳۵- ماتریس‌های $B=\begin{bmatrix}۲ & ۱\\ ۶ & ۳\end{bmatrix}$ و $C=\begin{bmatrix}۵ & ۳\\ -۱۰ & -۶\end{bmatrix}$ مفروض‌اند. اگر $A(A-I)=BC-I$ باشد، ماتریس $A^{۲۲}+A$ برابر کدام است؟

۱) CB ۲) $B-C$ ۳) I ۴) $\bar{O}$

۳۶- خط d و نقطهٔ A به فاصلهٔ ۲ از آن در یک صفحه قرار دارند. چند نقطه در این صفحه وجود دارد که از نقطهٔ A به فاصلهٔ ۲ و از خط d به فاصلهٔ ۱ باشد؟

۱) هیچ ۲) یک ۳) دو ۴) چهار

۳۷- در مثلث قائم‌الزاویهٔ ABC که $AC > AB$، از نقطهٔ M وسط وتر BC، خطی عمود بر آن رسم می‌کنیم تا ضلع AC را در N قطع کند. اگر $AN = MN$، آن‌گاه زاویهٔ BNC چند برابر اندازهٔ زاویهٔ C است؟

۱) ۲/۵ ۲) ۳ ۳) ۳/۵ ۴) ۴

۳۸-

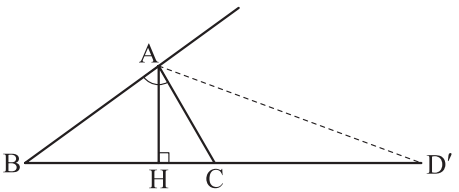

مطابق شکل، $B\hat{A}C = ۱۲۰^\circ$ و $\hat{B} = ۲۰^\circ$ است. اگر AD' نیمساز زاویهٔ خارجی A در مثلث ABC باشد، زاویهٔ $H\hat{A}D'$ کدام است؟

۱) ۶۰°
۲) ۷۰°
۳) ۷۵°
۴) ۸۰°

۳۹- نیمسازهای داخلی مثلث ABC در نقطهٔ O همرس هستند. اگر $AB > AC$، آن‌گاه کدام گزینه ممکن است نادرست باشد؟

۱) $BC > OA$ ۲) $BC > OC$ ۳) $BC > OB$ ۴) $OB > OC$

۴۰- در مثلثی که طول اضلاع آن اعداد طبیعی است، یک ضلع چهار برابر ضلع دیگر و طول ضلع سوم برابر ۲۹ است. مجموع کم‌ترین و بیشترین مقدار ممکن برای محیط این مثلث کدام است؟

۱) ۹۹ ۲) ۱۰۱ ۳) ۱۲۸ ۴) ۱۳۳

پاسخ‌نامهٔ تشریحی آزمون را ساعت ۱۶ از صفحهٔ شخصی خودتان در سایت آزمون خیلی سبز دریافت کنید.

azmoon.kheilisabz.com

محل انجام محاسبات

Telegram: @konkur_in

www.konkur.in

آزمون آزمایشی خیلی سبز

رشته ریاضی

پایه دوازدهم	مرحله ششم
سال تحصیلی ۰۴-۱۴۰۳	تاریخ برگزاری: ۲۷/مهر/۱۴۰۳

دفترچه شماره دو

ویژه کنکوری‌های ۱۴۰۴

شروع مجدد دوازدهم از مهر

بودجه‌بندی دروس

فیزیک	شیمی
فیزیک (۱) فصل ۱ و فصل ۲ صفحهٔ ۱ تا ۵۲ فیزیک (۳) فصل ۱ (تا ابتدای سقوط آزاد) صفحهٔ ۱ تا ۲۱	شیمی (۱) فصل ۱ صفحهٔ ۱ تا ۴۴ شیمی (۳) فصل ۱ (تا ابتدای رسانایی الکتریکی محلول‌ها و قدرت اسیدی) صفحهٔ ۱ تا ۱۶

مواد امتحانی	تعداد سؤال	از شماره	تا شماره	مدت پاسخگویی
فیزیک	۳۵	۴۱	۷۵	۸۰ دقیقه
شیمی	۳۰	۷۶	۱۰۵	
مجموع	۶۵ سؤال			۸۰ دقیقه

اساتید، مشاوران و دانش‌آموزان گرامی؛
نظرات، پیشنهادات، انتقادات و بازخوردهای خود نسبت به سؤالات این آزمون را می‌توانید از طریق آیدی Kheilisabz_edit@ در همهٔ پیام‌رسان‌ها با ما به اشتراک بگذارید.

Azmoon.kheilisabz.com

Telegram: @konkur_in

www.konkur.in

فیزیک دوازدهم

۴۱- متحرکی با سرعت ثابت در راستای محور x در حال حرکت است. اگر بردار مکان متحرک در دو لحظهٔ $t_1 = 2s$ و $t_2 = 5s$ به ترتیب برابر $(9m)\vec{i}$ و $(-3m)\vec{i}$ باشد، معادلهٔ مکان ـ زمان متحرک در SI کدام است؟

۱) $x = -2t + 13$ ۲) $x = -2t + 17$ ۳) $x = -4t + 13$ ۴) $x = -4t + 17$

۴۲- جسمی در خلاف جهت محور x حرکت می‌کند. اندازهٔ شتاب جسم در حال افزایش و تندی آن در حال کاهش است. نمودار سرعت ـ زمان این جسم به صورت کدام‌یک از شکل‌های زیر می‌تواند باشد؟

۱) 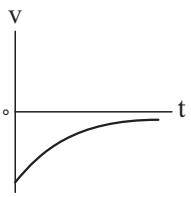

۲) 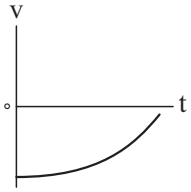

۳) 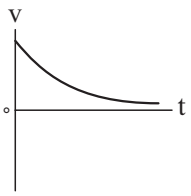

۴) 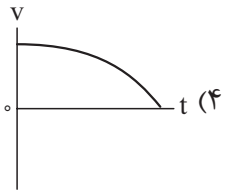

۴۳-

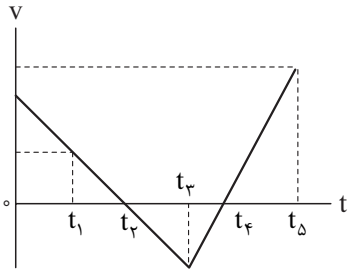

نمودار سرعت ـ زمان متحرکی که در راستای محور x حرکت می‌کند، به شکل مقابل است. کدام‌یک از عبارت‌های زیر دربارهٔ این متحرک درست است؟

الف) در بازهٔ زمانی t_1 تا t_5، شتاب متوسط متحرک در جهت محور x است.

ب) در بازهٔ زمانی t_3 تا t_4، تندی متحرک در حال افزایش است.

پ) در لحظه‌های t_2 و t_4، جهت بردار مکان متحرک تغییر می‌کند.

ت) اندازهٔ شتاب متحرک در لحظهٔ t_4، بزرگ‌تر از اندازهٔ شتاب متوسط آن در بازهٔ زمانی t_2 تا t_5 است.

۱) الف و پ ۲) الف و ت ۳) ب و پ ۴) ب و ت

۴۴-

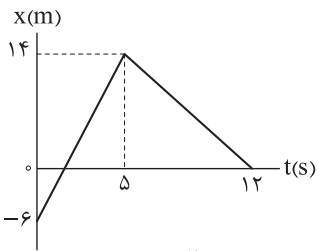

نمودار مکان ـ زمان متحرکی که در راستای محور x حرکت می‌کند، به شکل زیر است. اگر در بازهٔ زمانی $t_1 = 0$ تا t_2، تندی متوسط متحرک برابر $3\ m/s$ باشد، در همین بازهٔ زمانی شتاب متوسط متحرک بر حسب متر بر مربع ثانیه کدام است؟

۱) $0/2\vec{i}$

۲) $-0/2\vec{i}$

۳) $0/6\vec{i}$

۴) $-0/6\vec{i}$

۴۵- معادلهٔ مکان ـ زمان متحرکی که در راستای محور x حرکت می‌کند، در SI به صورت $x = 2t^2 - 10t + 8$ است. در لحظهٔ t_1 برای اولین بار جهت بردار مکان متحرک تغییر می‌کند و در لحظهٔ t_2 جهت حرکت آن عوض می‌شود. سرعت متوسط متحرک در بازهٔ زمانی t_1 تا t_2 چند متر بر ثانیه است؟

۱) $3\vec{i}$ ۲) $-3\vec{i}$ ۳) $6\vec{i}$ ۴) $-6\vec{i}$

محل انجام محاسبات

Telegram: @konkur_in

www.konkur.in

۴۶-

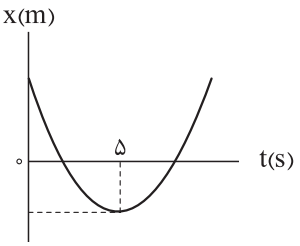

نمودار مکان ـ زمان متحرکی که در راستای محور x حرکت می‌کند، به شکل سهمی زیر است. به ترتیب از راست به چپ، متحرک چند ثانیه در حال نزدیک‌شدن به مبدأ مکان و چند ثانیه در حال نزدیک‌شدن به مکان اولیهٔ خود است؟

۱) ۱۰،۵
۲) ۵ ،۵
۳) ۱۰،۲/۵
۴) ۵ ،۲/۵

۴۷-

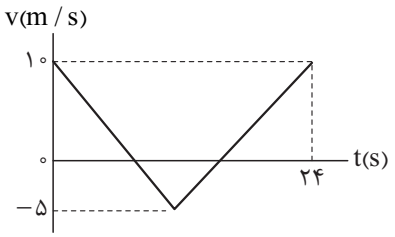

نمودار سرعت ـ زمان متحرکی که در راستای محور x حرکت می‌کند، به شکل زیر است. این متحرک در مجموع، چند ثانیه در جهت محور x حرکت کرده است؟

۱) ۸
۲) ۱۶
۳) ۱۸
۴) ۲۰

۴۸-

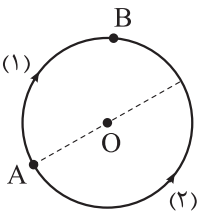

در شکل مقابل، دو متحرک (۱) و (۲)، روی محیط دایره‌ای، با طی مسیرهای مشخص‌شده از نقطهٔ A به نقطهٔ B می‌روند. کدام‌یک از عبارت‌های زیر الزاماً درست است؟ (هر کدام از متحرک‌ها یک بار به نقطهٔ B می‌رسند.)

۱) اندازهٔ سرعت متوسط متحرک (۲) از اندازهٔ سرعت متوسط متحرک (۱) بیشتر است.
۲) تندی متوسط متحرک (۲) از تندی متوسط متحرک (۱) بیشتر است.
۳) اگر تندی متوسط دو متحرک برابر باشد، اندازهٔ سرعت متوسط متحرک (۲)، بیشتر از اندازهٔ سرعت متوسط متحرک (۱) است.
۴) اگر اندازهٔ سرعت متوسط دو متحرک برابر باشد، تندی متوسط متحرک (۲)، بیشتر از تندی متوسط متحرک (۱) است.

۴۹- در مسیری مستقیم، قطاری به طول ۳۰۰ m با تندی ثابت ۸۰ km / h از تونلی به طول ۵۰۰m عبور می‌کند. قطار چند ثانیه به طور کامل درون تونل قرار دارد؟

۱) ۹ ۲) ۱۳/۵ ۳) ۱۸ ۴) ۲۲/۵

۵۰-

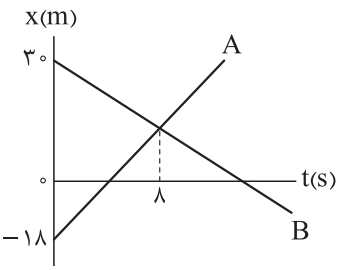

نمودار مکان ـ زمان دو متحرک A و B که در راستای محور x حرکت می‌کنند، به شکل زیر است. در طی حرکت دو متحرک، چند ثانیه فاصلهٔ آن‌ها کم‌تر از ۹m است؟

۱) ۱/۵
۲) ۲/۵
۳) ۳
۴) ۵

محل انجام محاسبات

Telegram: @konkur_in

www.konkur.in

۵۱-

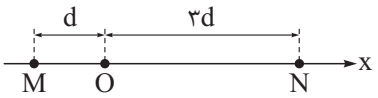

در شکل زیر، دو متحرک (۱) و (۲) با سرعت‌های ثابت، در راستای محور x به سمت یکدیگر در حال حرکت هستند. در مبدأ زمان متحرک (۱) در نقطهٔ M و متحرک (۲) در نقطهٔ N قرار دارد. اگر دو متحرک در نقطهٔ O از کنار یکدیگر عبور کنند، مدتی که طول می‌کشد تا متحرک (۱) از نقطهٔ O به نقطهٔ N برسد، چند برابر مدتی است که طول می‌کشد تا متحرک (۲) از نقطهٔ O به نقطهٔ M می‌رسد؟

۱) $\frac{۳}{۴}$ ۲) $\frac{۹}{۴}$ ۳) ۳ ۴) ۹

۵۲-

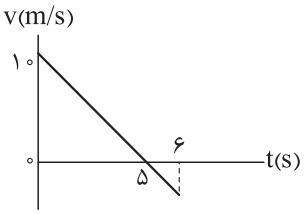

نمودار سرعت ـ زمان متحرکی که در راستای محور x حرکت می‌کند، به شکل زیر است. اگر بردار مکان متحرک در لحظهٔ $t = ۶s$ برابر با $(۱۸m)\vec{i}$ باشد، بردار مکان متحرک در مبدأ زمان برحسب متر کدام است؟

۱) $۸\vec{i}$
۲) $۶\vec{i}$
۳) $-۸\vec{i}$
۴) $-۶\vec{i}$

۵۳- سرعت متوسط متحرکی که با شتاب ثابت $۱/۲\ m/s^۲$ در مسیری مستقیم حرکت می‌کند، در دو ثانیهٔ سوم، برابر صفر است. سرعت متوسط این متحرک در ۵ ثانیهٔ سوم چند متر بر ثانیه است؟

۱) ۱۲ ۲) ۶ ۳) ۱۸ ۴) ۹

۵۴- متحرکی در مبدأ زمان از مکان $x_۰ = d$، با شتاب ثابت شروع به حرکت می‌کند. اگر تندی متحرک هنگام عبور از مکان $x_۱ = ۳d$ برابر $۵\ m/s$ باشد، تندی آن هنگام عبور از مکان $x_۲ = ۹d$، برابر چند متر بر ثانیه است؟

۱) $۵\sqrt{۳}$ ۲) $۵\sqrt{۶}$ ۳) ۱۰ ۴) ۱۵

۵۵-

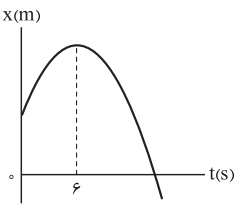

نمودار مکان ـ زمان متحرکی که با شتاب ثابت، در راستای محور x حرکت می‌کند، به شکل زیر است. اندازهٔ سرعت متوسط متحرک در ۵ ثانیهٔ دوم چند برابر تندی متوسط آن در ۴ ثانیهٔ دوم است؟

۱) $\frac{۳}{۲}$ ۲) $\frac{۱۵}{۸}$ ۳) $\frac{۱۷}{۸}$ ۴) $\frac{۱۷}{۱۰}$

۵۶- متحرکی با شتاب ثابت در راستای محور x حرکت می‌کند. اگر در ۸s اول، سرعت متوسط متحرک برابر $(۸\ m/s)\vec{i}$ و تندی متوسط آن برابر $۱۰\ m/s$ باشد، مسافت طی‌شده توسط متحرک در ۲ ثانیهٔ سوم، چند متر است؟

۱) ۸ ۲) ۱۶ ۳) ۲۴ ۴) ۳۲

محل انجام محاسبات

Telegram: @konkur_in

www.konkur.in

۵۷-

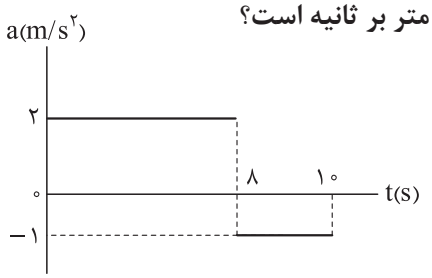

نمودار شتاب ـ زمان متحرکی که در راستای محور x حرکت می‌کند، به شکل زیر است. اگر سرعت متوسط متحرک در ۱۰ s اول برابر $(۱۳/۴\ m/s)\vec{i}$ باشد، تندی متحرک در لحظهٔ $t = ۵s$ چند متر بر ثانیه است؟

۱) ۴
۲) ۸
۳) ۱۰
۴) ۱۴

۵۸- یک خودروی پلیس در کنار جاده ایستاده است. موتورسواری با سرعت ثابت $۱۰۸\ km/h$ از کنار آن می‌گذرد. در همین لحظه، خودروی پلیس با شتاب ثابت $۴\ m/s^۲$ در همان جهت شروع به حرکت می‌کند. خودروی پلیس چند ثانیه پس از شروع حرکت خود، به موتورسوار می‌رسد؟

۱) ۷/۵ ۲) ۱۵ ۳) ۲۲/۵ ۴) ۲

۵۹- خودرویی در یک مسیر مستقیم با شتاب ثابت $۴\ m/s^۲$ به حرکت در می‌آید و پس از مدتی با سرعت ثابت به حرکت خود ادامه می‌دهد. در نهایت با شتاب ثابتی به بزرگی $۸\ m/s^۲$، حرکتش کند شده و می‌ایستد. اگر کل زمان حرکت خودرو ۲۰s و مسافت طی‌شده توسط آن در این مدت برابر ۳۲۵ m باشد، بیشینهٔ تندی خودرو در حین این حرکت، چند کیلومتر بر ساعت است؟

۱) ۲۰ ۲) ۲۵ ۳) ۷۲ ۴) ۹۰

۶۰-

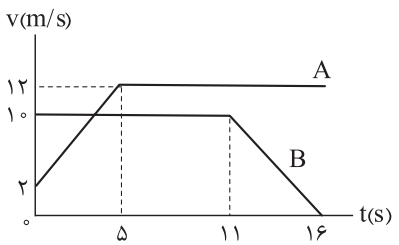

نمودار سرعت ـ زمان دو متحرک A و B که در راستای محور x حرکت می‌کنند، به شکل زیر است. اگر دو متحرک در مبدأ زمان، در یک مکان قرار داشته باشند، در لحظه‌ای که دو متحرک به هم می‌رسند، اختلاف تندی آن‌ها چند متر بر ثانیه است؟

۱) ۲
۲) ۳
۳) ۴
۴) ۵

فیزیک دهم

۶۱- در کدام گزینه، تعداد کمیت‌های اصلی و تعداد کمیت‌های برداری، برابر است؟

۱) جریان الکتریکی، شار مغناطیسی، شتاب، تندی، دما
۲) میدان الکتریکی، فشار، کار، انرژی، بار الکتریکی
۳) میدان مغناطیسی، گرمای ویژه، جریان الکتریکی، نیرو، مقدار ماده
۴) بار الکتریکی، شدت روشنایی، تکانه، نیروی محرکهٔ الکتریکی، دما

محل انجام محاسبات

Telegram: @konkur_in

www.konkur.in

۶۲- دمای محیطی چند مرتبه توسط یک دماسنج اندازه‌گیری شده و مقدارهای به‌دست‌آمده، در جدول زیر ثبت شده است. به ترتیب دقت اندازه‌گیری این دماسنج کدام است و مقدار مناسب برای گزارش دمای این محیط، چند درجهٔ سلسیوس است؟

شمارهٔ آزمایش	۱	۲	۳	۴	۵	۶	۷	۸
دما $(^\circ C)$	۲۵/۲	۲۵/۰	۲۴/۹	۲۵/۴	۲۰/۲	۲۵/۵	۲۹/۶	۲۵/۸

۱) ۰/۱، ۲۵/۳ ۲) ۰/۱، ۲۵/۲ ۳) ۱، ۲۵/۳ ۴) ۱، ۲۵/۲

۶۳- استخری به ابعاد $۶m \times ۸m \times ۳m$ با آهنگ ثابت $۵\ L/s$ در حال پر شدن است. پس از چند ساعت نصف حجم این استخر از آب پر می‌شود؟

۱) ۲ ۲) ۴ ۳) ۶ ۴) ۸

۶۴- شعاع استوانهٔ توپُر مسی A ، ۲ برابر شعاع خارجی استوانهٔ آلومینیمی B و شعاع داخلی استوانهٔ B نصف شعاع خارجی آن است. اگر ارتفاع استوانهٔ A، ۳ برابر ارتفاع استوانهٔ B باشد، جرم استوانهٔ A چند برابر جرم استوانهٔ B است؟ (چگالی آلومینیم $\frac{۳}{۱۰}$ برابر چگالی مس است.)

۱) $\frac{۱۶۰}{۳}$ ۲) $\frac{۲۴}{۵}$ ۳) $\frac{۴۰}{۳}$ ۴) $\frac{۱۶۰}{۹}$

۶۵- برای تولید یک آلیاژ به چگالی $۷/۲\ g/cm^۳$، فلز A با چگالی $۶\ g/cm^۳$ را با فلز B به چگالی $۸\ g/cm^۳$ مخلوط می‌کنیم. برای تهیهٔ ۱۲۰kg از این آلیاژ، چند کیلوگرم فلز A نیاز داریم؟

۱) ۲۰ ۲) ۴۰ ۳) ۶۰ ۴) ۸۰

۶۶-

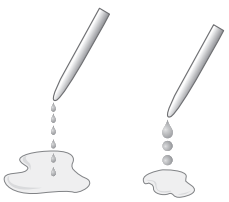

در شکل زیر، قطره‌های روغن با دمای متفاوت از دهانهٔ دو قطره‌چکان یکسان خارج می‌شوند. به ترتیب از راست به چپ، در کدام شکل دما و در کدام شکل نیروی هم‌چسبی بین مولکول‌های روغن بیشتر است؟

۱) (۱)، (۱)
۲) (۲)، (۲)
۳) (۲)، (۱)
۴) (۱)، (۲)

۶۷- یک لولهٔ مویین که سطح داخل آن با روغن چرب شده است را به طور عمود در ظرف آبی فرو می‌بریم. کدام‌یک از موارد زیر درست است؟

الف) سطح آب درون لوله برآمده است.
ب) سطح آب در لوله، بالاتر از سطح آب درون ظرف است.
پ) سطح آب درون لوله فرو رفته است.
ت) سطح آب در لوله، پایین‌تر از سطح آب درون ظرف است.

۱) الف و ب ۲) الف و ت ۳) پ و ب ۴) پ و ت

محل انجام محاسبات

Telegram: @konkur_in

www.konkur.in

۶۸- در ظرفی که روی سطح افقی قرار دارد، تا ارتفاع ۲۰cm مایعی ریخته شده و فشار پیمانه‌ای در کف ظرف ۴۰۰۰Pa است. اگر فشار هوا ۱bar باشد، فشار در فاصلهٔ ۱۵ سانتی‌متری از کف ظرف چند کیلوپاسکال است؟

۱) ۱ ۲) ۳ ۳) ۱۰۱ ۴) ۱۰۳

۶۹-

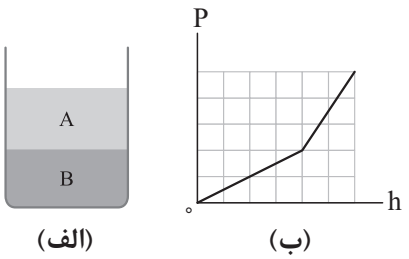

در شکل (الف)، دو مایع مخلوط نشدنی A و B در ظرفی استوانه‌ای ریخته شده‌اند. اگر نمودار فشار پیمانه‌ای برحسب عمق در این ظرف به شکل (ب) باشد، به ترتیب از راست به چپ، چگالی مایع A چند برابر چگالی مایع B، و جرم مایع A چند برابر جرم مایع B است؟

۱) $\frac{۱}{۳}$ ، $\frac{۳}{۲}$

۲) $\frac{۲}{۳}$ ، $\frac{۳}{۲}$

۳) $\frac{۲}{۳}$ ، $\frac{۲}{۳}$

۴) $\frac{۱}{۳}$ ، $\frac{۲}{۳}$

۷۰-

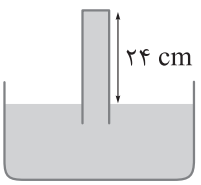

در شکل مقابل، لوله به سطح مقطع $۵cm^۲$ به‌طور وارون در ظرف حاوی مایعی به چگالی $۳/۴\ g/cm^۳$ فرو رفته است. اگر فشار هوا برابر ۶۶cmHg باشد، اندازهٔ نیرویی که مایع به انتهای لوله وارد می‌کند، چند نیوتون است؟ ($g = ۱۰\ N/kg$ و چگالی جیوه $۱۳/۶\ g/cm^۳$ است.)

۱) ۴/۰۸ ۲) ۴۰/۸

۳) ۲/۸۶ ۴) ۲۸/۶

۷۱-

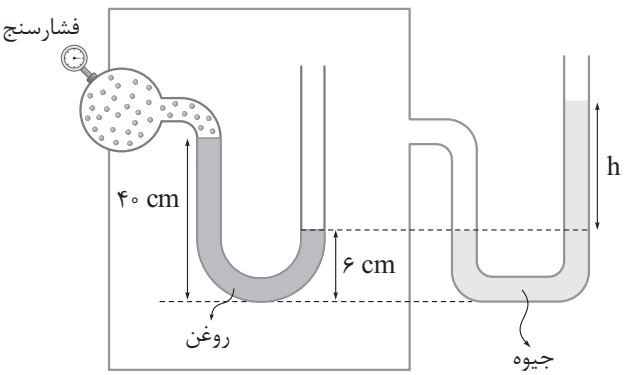

در شکل مقابل، اگر فشارسنج ۴/۰۸ kPa را نشان دهد، ارتفاع h چند سانتی‌متر است؟ (فشار هوا ۱۰۰ kPa، $g = ۱۰\ N/kg$، $\rho_{روغن} = ۰/۶\ g/cm^۳$ و $\rho_{جیوه} = ۱۳/۶\ g/cm^۳$ است.)

۱) ۴/۵

۲) ۸

۳) ۳

۴) ۵

محل انجام محاسبات

Telegram: @konkur_in

www.konkur.in

۷۲-

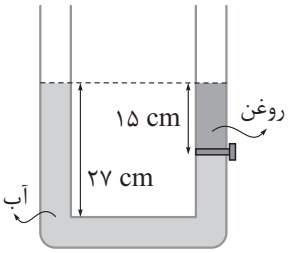

در شکل زیر، آب و روغن، توسط شیر رابط از هم جدا شده‌اند. اگر شیر را باز کنیم. سطح آزاد آب چند سانتی‌متر و در چه جهتی جابه‌جا می‌شود؟ $(\rho_{\text{روغن}} = ۰/۸\,\rho_{\text{آب}} = ۰/۸\,g/cm^۳)$

۱) ۳، به سمت بالا

۲) ۳، به سمت پایین

۳) ۱/۵، به سمت بالا

۴) ۱/۵، به سمت پایین

۷۳-

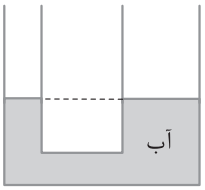

سطح مقطع شاخهٔ سمت راست و شاخهٔ سمت چپ لولهٔ U شکل مقابل، به ترتیب $۴cm^۲$ و $۲cm^۲$ است. اگر به شاخهٔ سمت راست ۴۰۰g روغن و به شاخهٔ سمت چپ ۱۵۰g نفت اضافه کنیم، اختلاف ارتفاع آب در دو شاخه به چند سانتی‌متر می‌رسد؟ (چگالی آب $۱g/cm^۳$ و چگالی نفت و روغن کم‌تر از چگالی آب است.)

۱) ۱۰ ۲) ۱۲/۵

۳) ۲۰ ۴) ۲۵

۷۴-

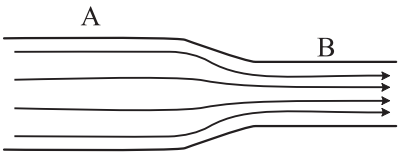

در شکل مقابل، شعاع مقطع لوله در قسمت A، ۲ برابر شعاع مقطع لوله در قسمت B است و شارهٔ تراکم‌ناپذیری که حجم لوله را پُر کرده با تندی v از مقطع A وارد و با تندی v' از مقطع B خارج می‌شود. اگر این شاره با تندی v از مقطع B وارد شود، با تندی چند v' از مقطع A خارج می‌شود؟

۱) ۱۶ ۲) ۴

۳) $\frac{۱}{۱۶}$ ۴) $\frac{۱}{۴}$

۷۵- چند مورد از عبارت‌های زیر درست است؟

الف) در روزهایی که باد می‌وزد، ارتفاع موج‌های دریا و اقیانوس پایین‌تر از ارتفاع میانگین می‌شود.

ب) بال هواپیما طوری طراحی می‌شود که تندی هوا در بالای بال کم‌تر از زیر آن باشد.

پ) سطح مقطع باریکهٔ عمودیِ آب خارج‌شده از شیر آب، با نزدیک‌شدن به سطح زمین بیشتر می‌شود.

ت) با دمیدن به فضای بین دو نوار کاغذی سبک و نزدیک به هم، نوارها به هم نزدیک می‌شوند.

۱) ۱ ۲) ۲ ۳) ۳ ۴) صفر

محل انجام محاسبات

Telegram: @konkur_in

www.konkur.in

شیمی دوازدهم

۷۶- درستی یا نادرستی عبارت‌های زیر به ترتیب در کدام گزینه آمده است؟

- **بنزین را می‌توان آلکانی هشت‌کربنه در نظر گرفت که حلال مناسبی برای مولکول‌های یُد است.**
- **شاخص امید به زندگی، درصدی از افراد یک جامعه را نشان می‌دهد که به زندگی امیدوارند.**
- **افزودن آنزیم به صابون همانند استفاده از آب گرم به جای آب سرد در شست‌وشوی پارچه، سبب کاهش درصد لکه‌های باقی‌مانده روی آن می‌شود.**
- **کلوئید مخلوط ناهمگنی است که ذره‌های سازندهٔ آن را درشت‌مولکول‌ها تشکیل می‌دهند.**

۱) درست ـ نادرست ـ درست ـ نادرست

۲) درست ـ درست ـ درست ـ درست

۳) نادرست ـ نادرست ـ نادرست ـ نادرست

۴) نادرست ـ درست ـ نادرست ـ درست

۷۷- کدام موارد زیر دربارهٔ اوره درست است؟ $(O = ۱۶, N = ۱۴, C = ۱۲, H = ۱ : g.mol^{-۱})$

الف) یک مولکول قطبی با فرمول شیمیایی $Co(NH_۲)_۲$ است.

ب) در ۳۰ گرم از آن، ۱۴ گرم نیتروژن و ۲ مول هیدروژن وجود دارد.

پ) هنگام حل‌شدن در آب، توانایی تشکیل پیوند هیدروژنی با مولکول‌های آب را دارد.

ت) شمار جفت‌الکترون‌های ناپیوندی آن نصف شمار این جفت‌الکترون‌ها در مولکول اتیلن‌گلیکول است.

۱) الف ـ ب

۲) ب ـ پ

۳) پ ـ ت

۴) ب ـ ت

۷۸- کدام مطلب درست است؟

۱) نسبت شمار اتم‌های هیدروژن به شمار اتم‌های کربن در ساختار یک صابون با این نسبت در اتیلن‌گلیکول نمی‌تواند برابر باشد.

۲) به دلیل قابل توجه بودن شمار گروه‌های عاملی کربوکسیل در ساختار مولکول‌های سازندهٔ عسل، لکهٔ عسل به راحتی با آب شسته می‌شود.

۳) ذرات سازندهٔ کلوئیدها برخلاف ذرات سازندهٔ محلول‌ها پس از مدتی ته‌نشین می‌شوند.

۴) با اضافه‌کردن صابون جامد به آب، یون‌های $-COO^-$ وارد آب شده و توسط مولکول‌های آب، آب‌پوشیده می‌شوند.

محل انجام محاسبات

Telegram: @konkur_in

www.konkur.in

۷۹- شکل‌های زیر مدل فضاپرکن سه ترکیب آلی را نشان می‌دهد. کدام موارد از مطالب زیر دربارهٔ آن‌ها درست است؟

a) 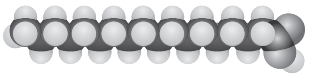

b) 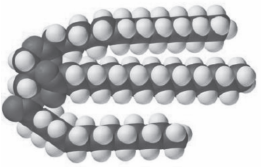

c) 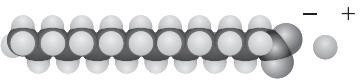

الف) a در واکنش با NaOH، می‌تواند به c تبدیل شود.

ب) نوع نیروی بین مولکولی b، مانند نیروی بین مولکولی غالب a است.

پ) مخلوط آب، روغن و c از نوع کلوئید است.

ت) با جایگزینی کاتیون c با کاتیون فلزی با شعاع بزرگ‌تر، نقطهٔ ذوب آن افزایش می‌یابد.

۱) الف ـ ب ـ پ　　۲) ب ـ ت　　۳) الف ـ پ ـ ت　　۴) ب ـ پ

۸۰- لینولئیک اسید از خانوادهٔ اسیدهای چرب «اُمگا ۳» است که ۱۸ کربنی بوده و در ساختار آن ۳ پیوند دوگانهٔ کربن ـ کربن وجود دارد. از سوختن کامل ۰/۲ مول از این اسید چرب، چند گرم آب تولید می‌شود و فرمول صابون مایع تولیدشده از آن کدام می‌تواند باشد؟ $(O = ۱۶, H = ۱ : g.mol^{-۱})$

۱) $C_{۱۸}H_{۲۷}O_۲K$، ۵۴　　۲) $C_{۱۸}H_{۲۷}O_۲K$، ۵۰/۴

۳) $C_{۱۸}H_{۳۳}O_۲N$، ۵۴　　۴) $C_{۱۸}H_{۳۳}O_۲N$، ۵۰/۴

۸۱- کدام گزینه در مورد ترکیب‌های داده‌شده، درست است؟ (R و R′ را زنجیر هیدروکربنی سیرشده در نظر بگیرید، $(K = ۳۹, S = ۳۲, O = ۱۶, C = ۱۲, H = ۱ : g.mol^{-۱}$

a) 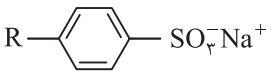

b) $R' - COO^-K^+$

۱) اگر R و R′ یکسان باشند، تفاوت جرم مولی دو ترکیب ۱۱۲ گرم خواهد بود.

۲) تفاوت شمار جفت‌الکترون‌های ناپیوندی دو ترکیب، دو برابر تفاوت شمار پیوندهای دوگانهٔ آن‌هاست.

۳) قدرت پاک‌کنندگی ترکیب b از a بیشتر است.

۴) قدرت پاک‌کنندگی a به شدت انجام واکنش آن با آلاینده‌ها بستگی دارد.

۸۲- اگر درصد جرمی کاتیون به‌کاررفته در یک صابون حاوی ۱۳ اتم کربن که زنجیر هیدروکربنی آن ۳ پیوند دوگانه دارد، برابر ۸ درصد باشد، حالت فیزیکی صابون و نماد کاتیون به‌کاررفته در ساختار آن کدام است؟

$(Ca = ۴۰ , K = ۳۹ , Na = ۲۳ , N = ۱۴ , O = ۱۶ , C = ۱۲ , H = ۱ : g.mol^{-۱})$

۱) مایع، $NH_۴^+$　　۲) جامد، Na^+　　۳) مایع، K^+　　۴) جامد، $Ca^{۲+}$

محل انجام محاسبات

Telegram: @konkur_in

www.konkur.in

۸۳-

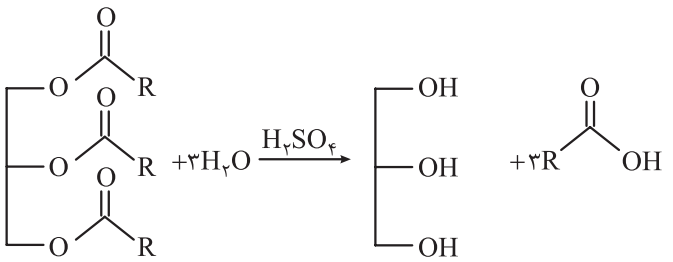

استرهای سنگین با آب در محیط اسیدی واکنش می‌دهند و به اسیدهای چرب و گلیسیرین تبدیل می‌شوند. با توجه به معادلهٔ این واکنش، کدام مطلب نادرست است؟

۱) فرمول مولکولی گلیسیرین را می‌توان به صورت $C_3H_5(OH)_3$ نشان داد.

۲) اگر واکنش‌دهندهٔ آلی، چربی کوهان شتر باشد، طی این واکنش، اسید چرب $CH_3(CH_2)_{16}COOH$ تولید می‌شود.

۳) اگر واکنش‌دهندهٔ آلی، روغن زیتون باشد، فرمول مولکولی اسید چرب تولیدشده $C_{18}H_{34}O_2$ است.

۴) اگر در این واکنش ۳ مول اسید چرب $CH_3-(CH_2)_{10}-COOH$ تولید شود، فرمول استر بلندزنجیر اولیه به صورت $C_{39}H_{72}O_6$ است.

۸۴- کدام مورد نادرست است؟

۱) در فرایند پاک شدن لکهٔ چربی روی پارچه توسط آب و صابون، سطح خارجی صابون و قطرهٔ چربی دارای بار منفی است.

۲) از برخی از صابون‌های سنتی برای چرب‌کردن سطح سنگ‌ها در تنور نانوایی استفاده می‌شود.

۳) اگر درصد پلی‌استر در پارچه‌های A و B به ترتیب برابر ۴۰ و ۶۰ باشد، چسبندگی لکهٔ چربی روی پارچهٔ A بیشتر است.

۴) صابون مراغه افزودنی شیمیایی ندارد و برای شست‌وشوی موهای چرب مناسب است.

۸۵- با توجه به مطالب کتاب درسی و جدول داده‌شده، چند مورد از موارد زیر درست است؟

مادهٔ افزودنی به صابون یا شوینده	نقش
A	از بین بردن قارچ‌های پوستی
X	افزایش قدرت پاک‌کنندگی
D	خاصیت میکروب‌کشی

- **عنصر مؤثر در مادهٔ A در ساختار پاک‌کننده‌های غیرصابونی نیز وجود دارد.**
- **منظور از مادهٔ X همان نمک‌های منیزیم است.**
- **عنصر مؤثر در مادهٔ D در دورهٔ سوم جدول دوره‌ای قرار دارد.**
- **نقش اصلی مادهٔ X، جلوگیری از تشکیل رسوب و ایجاد لکه است.**

۱) ۴ ۲) ۳ ۳) ۲ ۴) ۱

محل انجام محاسبات

Telegram: @konkur_in

www.konkur.in

۸۶- چند مورد از مطالب زیر دربارهٔ «آب سخت» درست است؟

- مقدار کاتیون‌های Ca^{2+} و Mg^{2+} در آن بیشتر از سایر یون‌هاست.
- آب دریا و آب مناطق کویری از این نوع آب هستند.
- صابون در آن به خوبی کف نمی‌کند و قدرت پاک‌کنندگی خود را به طور کامل از دست می‌دهد.
- لکه‌های سفیدی که پس از شستن لباس با صابون روی آن ایجاد می‌شود، نشان‌دهندهٔ استفاده از این نوع آب است.

۱) ۱ ۲) ۲ ۳) ۳ ۴) ۴

۸۷- در ساختار یک پاک‌کنندهٔ غیرصابونی سدیم‌دار با زنجیرهای هیدروکربنی سیرشده، ۵۱ پیوند اشتراکی وجود دارد. اگر اتم‌های هیدروژن متصل به حلقهٔ بنزنی این ترکیب را با گروه‌های متیل جایگزین کنیم، جرم مولی آن به چند گرم بر مول می‌رسد؟ $(S = ۳۲, O = ۱۶, C = ۱۲, H = ۱ : g.mol^{-1})$

۱) ۳۳۴ ۲) ۳۴۸ ۳) ۳۹۰ ۴) ۴۰۴

۸۸- اگر از واکنش ۵۰۱ گرم صابون با فرمول $CH_3(CH_2)_nCOONa$ با مقدار کافی کلسیم کلرید، ۴۹۶/۵ گرم رسوب تولید شود، مقدار n در فرمول این صابون کدام است؟ $(Ca = ۴۰, Na = ۲۳, O = ۱۶, C = ۱۲, H = ۱ : g.mol^{-1})$

$$2RCOONa(aq) + CaCl_2(aq) \rightarrow (RCOO)_2Ca(s) + 2NaCl(aq)$$

۱) ۲۰ ۲) ۱۹ ۳) ۱۸ ۴) ۱۷

۸۹- چند مورد از مطالب زیر درست است؟

- صابون و دیگر پاک‌کننده‌ها خاصیت بازی دارند و کاغذ pH را به رنگ آبی درمی‌آورند.
- آرنیوس با ارائهٔ مدل خود دربارهٔ اسیدها و بازها، سبب شد تا شیمی‌دان‌ها با واکنش‌های شیمیایی بین این مواد آشنا شوند.
- تولید گاز اکسیژن در واکنش مخلوط پودر آلومینیم و سدیم هیدروکسید با آب، قدرت پاک‌کنندگی این مخلوط را افزایش می‌دهد.
- مطابق مدل آرنیوس، $HF(g)$ یک اسید و $CH_3OH(l)$، یک باز محسوب می‌شود.

۱) صفر ۲) ۱ ۳) ۲ ۴) ۳

۹۰-

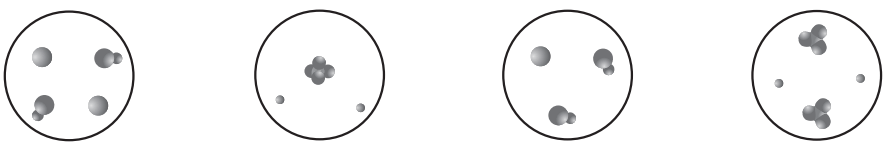

با توجه به شکل‌های زیر که مربوط به واکنش برخی اکسیدها با آب است، کدام موارد زیر درست‌اند؟

(۱) (۲) (۳) (۴)

الف) رنگ کاغذ pH در حضور محلول‌های (۲) و (۳) مشابه یکدیگر است.

ب) حل‌شوندهٔ محلول (۱) می‌تواند هیدروکسید فلزی از گروه دوم جدول تناوبی باشد.

پ) حل‌شوندهٔ محلول‌های (۲) و (۴) به ترتیب می‌تواند $SO_3(g)$ و $N_2O_5(s)$ باشد.

ت) آنیون‌های محلول (۲) و (۴) از نظر شمار پیوندهای کووالانسی مشابه یکدیگر هستند.

۱) الف ـ پ ۲) الف ـ ب ۳) پ ـ ت ۴) ب ـ ت

محل انجام محاسبات

Telegram: @konkur_in

www.konkur.in

شیمی دهم

۹۱- اگر تفاوت شمار نوترون‌ها و نصف الکترون‌ها در یون $^{۸۳}X^{۳+}$، $\frac{۲}{۳}$ برابر شمار پروتون‌های آن باشد، کدام اتم را می‌توان ایزوتوپ X در نظر گرفت؟

۱) $^{۵۹}_{۲۸}A$ ۲) $^{۶۵}_{۲۹}M$ ۳) $^{۸۳}_{۳۸}D$ ۴) $^{۸۹}_{۳۹}E$

۹۲- درستی یا نادرستی مطالب زیر به ترتیب در کدام گزینه آمده است؟

- رادیوایزوتوپ فسفر، جزء رادیوایزوتوپ‌هایی است که در ایران تولید می‌شود.
- تکنسیم شناخته‌شده‌ترین فلز پرتوزاست و در تصویربرداری پزشکی کاربرد دارد.
- فراوان‌ترین ایزوتوپ اورانیم، ^{۲۳۵}U است که به عنوان سوخت راکتورهای اتمی استفاده می‌شود.
- با وجود پیشرفت در علم شیمی و فیزیک، انسان هنوز نمی‌تواند عنصرهای دیگر را به طلا تبدیل کند.

۱) درست ـ درست ـ نادرست ـ نادرست
۲) درست ـ نادرست ـ نادرست ـ نادرست
۳) نادرست ـ نادرست ـ درست ـ درست
۴) نادرست ـ درست ـ درست ـ درست

۹۳-

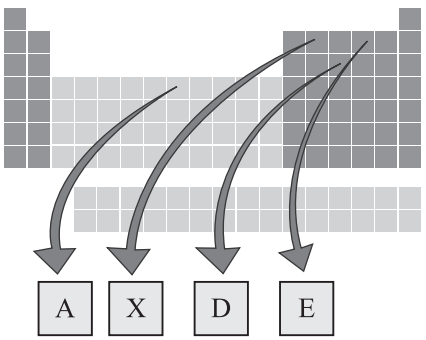

با توجه به جدول زیر، هر یک از توضیحات داده‌شده را به ترتیب به کدام عنصرها می‌توان نسبت داد؟ (نماد عنصرها فرضی است.)

- تفاوت شمارهٔ دوره و گروه آن در جدول برابر ۱۲ است.
- تفاوت عدد اتمی آن با شمار کل عنصرهای شناخته‌شده، برابر با شمار عنصرهای طبیعی است.
- با عنصری که اتم آن ۱۶ الکترون دارد، خواص شیمیایی مشابهی دارد.

۱) X، A، E
۲) D، A، X
۳) X، D، E
۴) D، E، A

۹۴- چند مورد از مطالب زیر دربارهٔ ایزوتوپ‌های ساختگی هیدروژن درست است؟

- سبک‌ترین آن‌ها نیم‌عمری در حدود ۱۲ سال دارد.
- ناپایدارترین آن‌ها در هستهٔ خود ۷ نوترون دارد.
- با افزایش شمار نوترون‌های آن‌ها، نیم‌عمر آن‌ها به طور منظم کاهش می‌یابد.
- در همهٔ آن‌ها، نسبت عدد جرمی به عدد اتمی بزرگ‌تر از ۳ است.

۱) ۱ ۲) ۲ ۳) ۳ ۴) ۴

محل انجام محاسبات

Telegram: @konkur_in

www.konkur.in

۹۵- در نمونه‌ای ۵۰۰ اتمی شامل ایزوتوپ‌های طبیعی منیزیم ($_{۱۲}Mg$)، شمار نوترون‌ها، ۱۵۵ واحد بیشتر از شمار پروتون‌هاست. اگر درصد فراوانی سبک‌ترین ایزوتوپ در این نمونه برابر ۸۰٪ باشد، درصد فراوانی سنگین‌ترین ایزوتوپ و جرم اتمی میانگین منیزیم در این نمونه به ترتیب کدام است؟

۱) ۱۲ ـ ۲۴ / ۳۲
۲) ۱۱ ـ ۲۴ / ۲۹
۳) ۱۱ ـ ۲۴ / ۳۱
۴) ۱۲ ـ ۲۴ / ۲۸

۹۶- کدام گزینه درست است؟ ($Fe = ۵۶, Ar = ۴۰, H = ۱ : g.mol^{-۱}$)

۱) اغلب در یک نمونهٔ طبیعی از عنصری معین، هیچ دو اتمی جرم یکسانی ندارند.
۲) جرم اتمی کربن ـ ۱۲ به تقریب برابر با ۱۲ amu بوده و جرم اتمی فراوان‌ترین ایزوتوپ هیدروژن کمی بیشتر از ۱ amu است.
۳) شمار اتم‌های موجود در ۱۴ گرم گاز آرگون، با شمار اتم‌های موجود در ۱۹/۶ گرم آهن برابر است.
۴) در یک نمونهٔ یک‌گرمی از گاز هیدروژن، به اندازهٔ N_A مولکول وجود دارد.

۹۷- درون ظرفی به جرم ۶۲۰ گرم تعدادی گوی آلومینیمی مشابه به قطر ۱ cm می‌ریزیم و آن را روی ترازو قرار می‌دهیم. اگر ترازو عدد ۸۱۴/۴ گرم را نشان دهد، چند گوی کروی‌شکل در این ظرف وجود دارد و هر گوی شامل چند مول الکترون ظرفیتی است؟ (جرم هر سانتی‌متر مکعب از این گوی‌ها را ۲/۷ گرم در نظر بگیرید، $Al = ۲۷\ g.mol^{-۱}$ و $\pi = ۳$)

۱) ۱۳۸ ـ ۰/۲۱
۲) ۱۳۸ ـ ۰/۱۵
۳) ۱۴۴ ـ ۰/۲۱
۴) ۱۴۴ ـ ۰/۱۵

۹۸- کدام موارد از مطالب زیر درست است؟

الف) زاویهٔ انحراف پرتوهای مرئی هنگام عبور از منشور، با طول موج آن‌ها رابطهٔ عکس دارد.
ب) امواج حاصل از کنترل تلویزیون، نوعی از پرتوهای الکترومغناطیس با طول موج کوتاه‌تر از ۴۰۰ نانومتر هستند.
پ) رنگ شعلهٔ فلز سدیم مشابه رنگ پرتو حاصل از انتقال الکترونی $n = ۴ \rightarrow n = ۲$ در اتم هیدروژن است.
ت) نام پرتوهای فرابنفش نشان می‌دهد که این پرتوها طول موج بلندتری نسبت به نور بنفش دارند.

۱) الف ـ ت
۲) فقط الف
۳) ب ـ پ
۴) الف ـ ب ـ ت

۹۹-

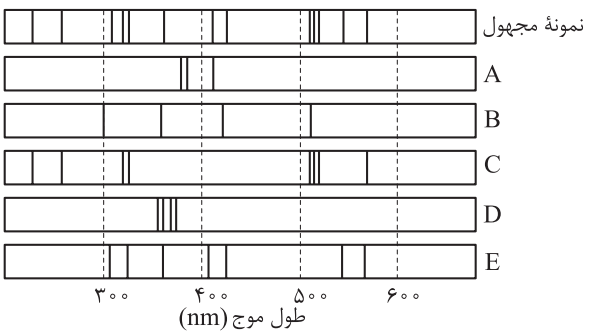

با توجه به طیف‌های داده‌شده، چه تعداد از عنصرهای داده‌شده در نمونهٔ مجهول وجود دارد؟

۱) ۱
۲) ۲
۳) ۳
۴) ۴

محل انجام محاسبات

Telegram: @konkur_in

www.konkur.in

۱۰۰- کدام موارد از مطالب زیر درست است؟

الف) الکترون‌های موجود در هر لایه فقط در محدودهٔ معینی از آن لایه، احتمال حضور دارند.

ب) در مدل کوانتومی برخلاف مدل اتمی بور، انرژی دادوستد شده هنگام انتقال الکترون‌ها در اتم، گسسته است.

پ) با کاهش فاصله از هستهٔ اتم، انرژی الکترون‌ها کاهش می‌یابد.

ت) انرژی لایه‌های الکترونی پیرامون هستهٔ هر اتم به عدد اتمی آن وابسته است.

۱) الف ـ ب ۲) پ ـ ت ۳) الف ـ پ ۴) ب ـ ت

۱۰۱- کدام گزینه نادرست است؟

۱) حداکثر گنجایش الکترونی پنجمین نوع زیرلایهٔ یک اتم، با مجموع شمار عنصرهای دورهٔ دوم و سوم جدول تناوبی برابر است.

۲) الکترونی با عدد کوانتومی فرعی برابر ۳ می‌تواند در لایهٔ الکترونی پنجم قرار داشته باشد.

۳) نسبت حداکثر گنجایش الکترونی لایه‌ای با عدد کوانتومی اصلی n به شمار زیرلایه‌های موجود در آن لایه برابر $۲n$ است.

۴) اگر در زیرلایه‌ای با عدد کوانتومی $l = ۲$ و $n = ۴$، ۵ الکترون قرار گیرد، این زیرلایه نیمه‌پر محسوب می‌شود.

۱۰۲- مجموع اعداد کوانتومی اصلی و فرعی $(n + l)$ زیرلایه‌های A و B به ترتیب برابر ۵ و ۶ است. کدام مطلب دربارهٔ این دو زیرلایه به یقین درست است؟

۱) A در اتم عنصرهای دورهٔ پنجم و B در اتم عنصرهای دورهٔ ششم جدول تناوبی از الکترون اشغال می‌شود.

۲) گنجایش الکترونی لایه‌ای که B در آن قرار دارد، بیشتر از گنجایش الکترونی لایه‌ای است که A در آن قرار دارد.

۳) در آرایش الکترونی هیچ‌یک از عنصرهای دورهٔ سوم جدول دوره‌ای زیرلایهٔ A یا B وجود ندارد.

۴) گنجایش الکترونی هر دو زیرلایه، از گنجایش الکترونی زیرلایه‌ای با $n + l = ۴$ بیشتر است.

۱۰۳- با توجه به آرایش الکترونی فشردهٔ اتم‌های داده‌شده، کدام موارد از مطالب زیر درست است؟

اتم	M	X	Z
آرایش الکترونی فشرده	$[Kr]\,۵s^۲$	$[Ar]\,۳d^{۱۰}\,۴s^۲\,۴p^۴$	$[Ar]\,۳d^۵\,۴s^۱$

الف) تفاوت شمارهٔ دوره و گروه عنصر M در جدول دوره‌ای برابر ۳ است.

ب) عنصر X به دستهٔ p و عنصرهای M و Z به دستهٔ s جدول دوره‌ای تعلق دارند.

پ) در آرایش الکترونی اتم Z مانند اتم $A_{۲۹}$، دو زیرلایهٔ نیمه‌پر وجود دارد.

ت) گاز نجیب به‌کاررفته در آرایش الکترونی فشردهٔ اتم $D_{۱۵}$، همانند هیچ‌یک از گازهای نجیب استفاده‌شده در جدول نیست.

۱) الف ـ پ ۲) الف ـ ت

۳) ب ـ پ ۴) ب ـ ت

محل انجام محاسبات

Telegram: @konkur_in

www.konkur.in

۱۰۴- با توجه به جدول زیر که مربوط به برخی از عناصر اصلی (دستهٔ s یا p) چهار دورهٔ اول جدول تناوبی است، کدام گزینه نادرست است؟

آرایش الکترون ـ نقطه‌ای	$\ddot{E}$	$\cdot\dot{D}\cdot$	$X\cdot$	$:\dot{B}\cdot$	$\cdot\dot{A}\cdot$
شمار الکترون با $l = ۰$	۲	۸	۷	۶	۴

۱) نسبت شمار کاتیون به شمار آنیون در ترکیب یونی تشکیل‌شده از عناصر B و X برابر ۲ است.

۲) آخرین زیرلایهٔ اشغال‌شده در آرایش الکترونی عنصر D دارای ۲ الکترون است.

۳) فرمول شیمیایی ترکیب دوتایی هیدروژن‌دار عنصرهای A و B به صورت $AH_۴$ و $H_۲B$ است.

۴) تفاوت شمارهٔ گروه عناصر X و D در جدول دوره‌ای برابر ۱۲ است.

۱۰۵- اگر برای تشکیل هر گرم از فسفید فلز M از گروه اول جدول دوره‌ای (از عنصرهای سازندهٔ خود)، $۱/۸۰۶\times۱۰^{۲۲}$ الکترون مبادله شود، فلز M کدام است؟ $(P = ۳۱\ g.mol^{-۱})$

۱) $^{۷}_{۳}Li$ ۲) $^{۲۳}_{۱۱}Na$ ۳) $^{۳۹}_{۱۹}K$ ۴) $^{۸۵}_{۳۷}Rb$

پاسخ‌نامهٔ تشریحی آزمون را ساعت ۱۶ از صفحهٔ شخصی خودتان در سایت آزمون خیلی سبز دریافت کنید.

azmoon.kheilisabz.com

محل انجام محاسبات

Telegram: @konkur_in

www.konkur.in

پاسخ‌نامه آزمون آزمایشی خیلی سبز

رشته ریاضی

پایه دوازدهم	مرحله ششم
سال تحصیلی ۰۴-۱۴۰۳	تاریخ برگزاری: ۲۷/مهر/۱۴۰۳

نام درس	طراحان به ترتیب حروف الفبا
حسابان	حسین شفیع‌زاده ـ مهرداد کیوان
آمار و احتمال	علیرضا شریف‌خطیبی ـ عطا صادقی ـ حمید گلزاری ـ سروش موئینی
هندسه	محمدرضا حسینی‌فرد ـ محمدطاهر شعاعی ـ کیوان صارمی ـ محسن میراسلامی ـ حسین هاشمی طاهری
فیزیک	محسن توانا ـ علیرضا جباری ـ رضا سبزمیدانی ـ محمدجواد سورچی نوید شاهی ـ علیرضا عبداللهی ـ علیرضا گونه ـ حامد نبی منصور
شیمی	مهدی براتی ـ هومن زندی ـ علی طهانی ـ یاسر عبداللهی

نام درس	مسئول درس	گزینشگر	مولف پاسخ‌نامه	کارشناسان علمی	ویراستاران به ترتیب حروف الفبا
حسابان	حسین شفیع‌زاده مهرداد کیوان	حسین شفیع‌زاده مهرداد کیوان	عادل حسینی	عادل حسینی سجادداوطلب محمدسجاد نقیه	شمیم پهلوان‌شریف ماهان فنی‌فر ابوالفضل ناصری
آمار و احتمال	حمید گلزاری	حمید گلزاری	الما احسانیان	امیرحسین ابومحبوب مریم نظری	ماهان فنی‌فر علیرضا کاظمی‌بقا ابوالفضل ناصری
هندسه	حمید گلزاری	حمید گلزاری	الما احسانیان	امیرحسین ابومحبوب	زهرا جالینوسی فرزانه خاکپاش ابولفضل ناصری
فیزیک	رضا سبزمیدانی	نوید شاهی	امین امینی علیرضا جباری محمدجواد سورچی	امین امینی	مهدی بابائی مدیا عیدی علیرضا گونه احسان محمدی امیر محمودی انزابی مهدی یوسفی
شیمی	یاسر عبداللهی	یاسر عبداللهی	یاسر عبداللهی محدثه ملک‌پور	محمد مرادی حمید ذبحی	مهسا خاکی احسان رحیمی امیررضا نوری

سرپرست محتوایی: فاطمه آقاجانپور

ویژه کنکوری‌های ۱۴۰۴

شروع مجدد دوازدهم از مهر

Azmoon.kheilisabz.com

Telegram: @konkur_in

www.konkur.in

آزمون آزمایشی خیلی سبز

ویراستاران فنی	منیژه حق‌دوست ـ راضیه سادات خلدی‌نسب زهرا صفری ـ مهدیه غنی‌فرد زهرا فرهادی‌مهر ـ مریم مسلمی‌زاده ساعده نمازی ـ مریم نوری‌نیا
رسم شکل	مونا آندستا سارا گنجی آزادپور
صفحه‌آرایی	سحر ازلی تاش ـ فاطمه بخششی مریم حسین‌زاده ـ سپیده سخایی مائده صبری ـ نیلوفر فرخجسته مهدیه گل‌پور ـ لیلا نعمت‌پور

Azmoon.kheilisabz.com

Telegram: @konkur_in

حسابان و ریاضیات پایه

۱ تابع $f(x)=(2a-1)x+a-b$ ثابت و تابع $g(x)=(b-3)x+a+2c$ همانی است. تابع خطی $y=(2f-g)(x)$ از کدام ربع دستگاه مختصات عبور نمی‌کند؟

در ضابطه‌اش هیچ x ای ندارد.

$y=x$

۱) اول ۲) دوم

۳) سوم ۴) چهارم

Hint تعاریف سادهٔ تابع ثابت و تابع همانی رو دنبال کن، دقت کن که به c احتیاجی نداری.

درس Box

تابع چندجمله‌ای، تابع خطی، تابع همانی و تابع ثابت

تابع چندجمله‌ای: هر تابع را که نمایش جبری آن، یک چندجمله‌ای جبری از یک متغیر باشد، تابع چندجمله‌ای می‌نامند:

$$f(x)=a_nx^n+a_{n-1}x^{n-1}+\cdots+a_1x+a_0 \quad ; \quad a_n\neq 0$$

هر تابعی را که بتوان ضابطهٔ آن را به شکل $f(x)=ax+b$ یا $y=ax+b$ نوشت یک تابع خطی می‌نامند. a شیب خط و b عرض از مبدأ آن است. طول از مبدأ نیز برابر $-\frac{b}{a}$ است. معمولاً دامنه و برد تابع خطی $\mathbb{R}$ است، اما اگر دامنه، بازهٔ $[x_1,x_2]$ باشد برد، یکی از بازه‌های $[f(x_1),f(x_2)]$ یا $[f(x_2),f(x_1)]$ است.

تابع همانی: اگر در یک تابع، هر عضو از دامنه، دقیقاً به همان عضو از برد نظیر شود، تابع همانی است. ضابطهٔ تابع همانی $f(x)=x$ است.

تابع ثابت: تابعی که برد آن فقط شامل یک عضو باشد، تابع ثابت می‌نامند. ضابطهٔ تابع ثابت $f(x)=k$ است.

پاسخ خیلی تشریحی

گام اول: تابع f ثابت است، پس ضابطهٔ آن باید فقط یک عدد حقیقی باشد یا به بیان دیگر ضریب x باید صفر باشد:

$$\Rightarrow 2a-1=0 \Rightarrow a=\frac{1}{2}$$

گام دوم: از قبل می‌دانیم که ضابطهٔ g به صورت $g(x)=x$ است. اما برای تکمیل ضابطهٔ تابع f و در نتیجه به دست آوردن ضابطهٔ تابع $2f-g$ به مقدار b نیاز داریم:

$$\Rightarrow b-3=1 \Rightarrow b=4$$

گام سوم: حال هر دو ضابطه را داریم:

$$f(x)=a-b=\frac{1}{2}-4=-\frac{7}{2}$$
$$g(x)=x$$

پس ضابطهٔ تابع $2f-g$ به صورت زیر است:

$$y=(2f-g)(x)=2f(x)-g(x)=2(-\frac{7}{2})-x=-7-x$$

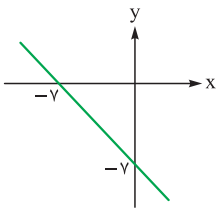

گام چهارم: نمودار این تابع را رسم می‌کنیم و می‌بینیم که از ربع اول دستگاه مختصات نمی‌گذرد:

۲ تعداد جواب‌های معادلهٔ $[۶x^۲]=۵x^۲$ کدام است؟

$۵x^۲$ عددی صحیح است.

۱) ۴ ۲) ۵ ۳) ۷ ۴) ۹

Hint $۶x^۲$ رو به $۵x^۲+x^۲$ تبدیل کن. $۵x^۲$ صحیح نیست؟

درس Box **جزء صحیح یک عدد**: جزء صحیح یک عدد صحیح برابر خود آن عدد و جزء صحیح هر عدد غیرصحیح، برابر اولین عدد صحیح سمت چپ آن عدد (کوچک‌تر از آن) بر روی محور اعداد است و برای عدد حقیقی a آن را با نماد $[a]$ نمایش می‌دهیم.

جزء صحیح یک عدد حقیقی را بزرگ‌ترین عدد صحیحی در نظر می‌گیریم که کوچک‌تر از یا مساوی با خود آن عدد است. هر عدد حقیقی بین دو عدد صحیح متوالی یا مساوی با یکی از آن‌هاست، پس برای هر عدد حقیقی x، عدد صحیح n وجود دارد به طوری که:

$$n \le x < n+۱ \xleftrightarrow{n\in\mathbb{Z}} [x]=n$$

ویژگی‌های جزء صحیح یک عدد:

نامساوی‌های جزء صحیح	تساوی‌های جزء صحیح
(۱) $[x]\le k \xrightarrow{k\in\mathbb{Z}} x<k+۱$	(۱) $[x]=k \xrightarrow{k\in\mathbb{Z}} k\le x<k+۱$
(۲) $[x]<a \xrightarrow{a\notin\mathbb{Z}} x<[a]+۱$	(۲) $x\in\mathbb{Z} \Rightarrow [x]=x$
(۳) $[x]\ge k \xrightarrow{k\in\mathbb{Z}} x\ge k$	(۳) $[x]+[-x]=\begin{cases}۰ & ;x\in\mathbb{Z}\\ -۱ & ;x\notin\mathbb{Z}\end{cases}$
(۴) $[x]>a \xrightarrow{a\notin\mathbb{Z}} x\ge[a]+۱$	(۴) $[x+k]=[x]+k \quad , \quad k\in\mathbb{Z}$
(۵) $[x]\le x<[x]+۱ \quad , \quad x\in\mathbb{R}$	(۵) $[kx]=\sum_{i=۰}^{k-۱}[x+\frac{i}{k}] \quad , \quad k\in\mathbb{Z}$ در حالت خاص: $[۲x]=[x]+[x+\frac{۱}{۲}]$
(۶) $۰\le x-[x]<۱ \quad , \quad x\in\mathbb{R}$	

پاسخ خیلی تشریحی **گام اول**: حاصل براکت که یک عدد صحیح است، برابر $۵x^۲$ شده است، این یعنی $۵x^۲$ عدد صحیح است. حال اگر $۶x^۲$ را به یک $۵x^۲$ و یک $x^۲$ بشکنیم و معادله را به صورت زیر بازنویسی کنیم:

$$[\underbrace{۵x^۲}_{\text{عدد صحیح}}+x^۲]=۵x^۲$$

طبق ویژگی‌های براکت در درس‌نامه، عدد صحیح $۵x^۲$ از براکت بیرون می‌آید:

$$\Rightarrow ۵x^۲+[x^۲]=۵x^۲ \Rightarrow [x^۲]=۰ \xrightarrow{\text{تعریف جزء صحیح}} ۰\le x^۲<۱ \Rightarrow -۱<x<۱$$

گام دوم: اما همهٔ اعضای بازهٔ $(-۱,۱)$ جواب معادله نیستند، بلکه آن‌هایی قابل قبول‌اند که به ازای آن‌ها $۵x^۲$ عددی صحیح شود.

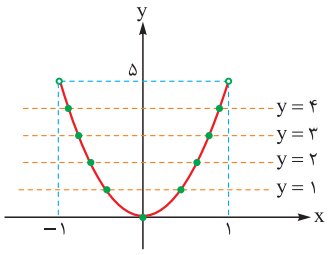

برای این‌کار نمودار تابع $y=۵x^۲$ را با دامنهٔ $(-۱,۱)$ رسم می‌کنیم:

با توجه به شکل می‌بینیم که در ۹ نقطهٔ مشخص‌شده، مقدار تابع $y=۵x^۲$ عددی صحیح است، در نتیجه معادلهٔ اصلی صورت سؤال ۹ جواب دارد.

۳ اگر $f(x)=4x+2$ و $g(x)=2x-4$ باشد، توابع $(f+g)^{-1}$ و $f^{-1}-g^{-1}$ با کدام طول یکدیگر را قطع می‌کنند؟

۱) $-5/2$
۲) $-4/8$
۳) $-6/8$
۴) $-7/6$

Hint فقط خط و وارون تابع خطی داری.

درس Box

۱) اعمال جبری روی توابع

روی دو تابع حقیقی f و g می‌توان اعمال جبری را انجام داد، یعنی جمع (تفریق) و ضرب (تقسیم). تنها نکته، مربوط به دامنهٔ تابع نهایی است.

اگر f و g دو تابع به ترتیب با دامنه‌های D_f و D_g باشند، آن‌گاه:

$$(1)\ (f+g)(x)=f(x)+g(x)\quad,\quad D_{f+g}=D_f\cap D_g$$
$$(2)\ (f-g)(x)=f(x)-g(x)\quad,\quad D_{f-g}=D_f\cap D_g$$
$$(3)\ (f\cdot g)(x)=f(x)\cdot g(x)\quad,\quad D_{f\cdot g}=D_f\cap D_g$$
$$(4)\ (\frac{f}{g})(x)=\frac{f(x)}{g(x)}\quad,\quad D_{\frac{f}{g}}=(D_f\cap D_g)-\{x\mid g(x)=0\}$$

بعد از به دست آوردن دامنه، ضابطهٔ تابع نهایی از همان عملیات جبری بین ضابطه‌ها به دست می‌آید.

۲) محاسبهٔ ضابطهٔ تابع وارون

در حالت کلی برای یافتن ضابطهٔ وارون تابع یک‌به‌یک $y=f(x)$ به ترتیب زیر عمل می‌کنیم:

۱) برد تابع f را می‌یابیم: این برد، دامنهٔ تابع f^{-1} است.

۲) از معادلهٔ $y=f(x)$، x را برحسب y می‌یابیم.

۳) در رابطهٔ به‌دست‌آمده، x و y را با هم تعویض می‌کنیم.

مثال‌های خاص:

در تابع خطی و غیرثابت $f(x)=ax+b$، ضابطهٔ تابع وارون $f^{-1}(x)=\frac{x-b}{a}$ است. بنابراین وارون تابع خطی و غیرثابت، خود یک تابع خطی است؛ ضمناً شیب‌های دو خط معکوس هم هستند.

وارون تابع هموگرافیک $f(x)=\frac{ax+b}{cx+d}$ به صورت $f^{-1}(x)=\frac{-dx+b}{cx-a}$ است.

وارون تابع $f(x)=a(x-\alpha)^3+\beta$ به صورت $f^{-1}(x)=\sqrt[3]{\frac{x-\beta}{a}}$ است.

پاسخ خیلی تشریحی

گام اول: ابتدا ضابطهٔ تابع $f+g$ را می‌سازیم:

$$y=(f+g)(x)=f(x)+g(x)=4x+2+2x-4=6x-2$$

دقت کنید که چون دامنهٔ تابع خطی همواره $\mathbb{R}$ است، در کل این مسئله محدودیتی برای دامنهٔ توابع نداریم.

گام دوم: حال طبق درس‌نامهٔ (۲)، وارون تابع $f+g$ را به دست می‌آوریم:

$$y=6x-2\xrightarrow{\text{وارون}}y=\frac{x+2}{6}$$

گام سوم: وارون توابع f و g و ضابطهٔ تابع $f^{-1}-g^{-1}$ را نیز به دست می‌آوریم:

$$\left.\begin{array}{l} f(x)=4x+2\xrightarrow{\text{وارون}}f^{-1}(x)=\frac{x-2}{4}\\ g(x)=2x-4\xrightarrow{\text{وارون}}g^{-1}(x)=\frac{x+4}{2}\end{array}\right\}\Rightarrow y=(f^{-1}-g^{-1})(x)=f^{-1}(x)-g^{-1}(x)$$

$$=\frac{x-2}{4}-\frac{x+4}{2}=-\frac{x+10}{4}$$

گام چهارم: و در نهایت نمودارهای دو تابع را قطع می‌دهیم، یعنی معادلهٔ حاصل از تساوی ضابطه‌های آن‌ها را حل می‌کنیم:

$$\xrightarrow{(f+g)^{-1}(x)=(f^{-1}-g^{-1})(x)}\frac{x+2}{6}=-\frac{x+10}{4}$$

$$\Rightarrow 4x+8=-6x-60\Rightarrow 10x=-68\Rightarrow x=-6/8$$ طول نقطهٔ برخورد دو تابع:

Telegram: @konkur_in

۴

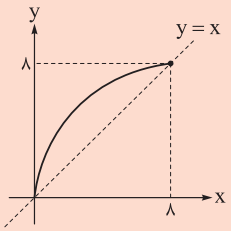

نمودار تابع f با دامنهٔ $[0,8]$ در شکل مقابل رسم شده است. دامنهٔ تعریف تابع $g(x)=\sqrt{\dfrac{f(x)}{x-f^{-1}(2x)}}$ شامل چند عدد صحیح است؟

۱) ۲

۲) ۳

۳) ۴

۴) ۵

Hint بپرداز به مخرج کسر.

پاسخ خیلی تشریحی ✔ **گام اول:** دامنهٔ تابع g محدوده‌ای از x است که به ازای آن‌ها کسر $\dfrac{f(x)}{x-f^{-1}(2x)}$ نامنفی باشد:

$$\Rightarrow \frac{f(x)}{x-f^{-1}(2x)} \geq 0$$

با توجه به نمودار، برد تابع f بازهٔ $[0,8]$ است. پس صورت کسر بالا همواره نامنفی است، در نتیجه مخرج کسر باید مثبت باشد:

$$\Rightarrow x-f^{-1}(2x)>0 \Rightarrow f^{-1}(2x)<x$$

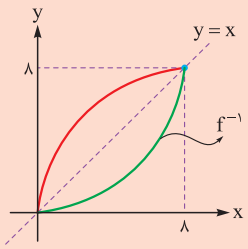

گام دوم: می‌دانیم برای رسم نمودار وارون هر تابع، نمودار آن را نسبت به خط $y=x$ قرینه می‌کنیم. در این سؤال نمودار f^{-1} را رسم می‌کنیم:

گام سوم: مجموعهٔ جواب‌های نامعادلهٔ $f^{-1}(x)<x$ حدودی از x است که به ازای آن‌ها نمودار تابع f^{-1} زیر خط $y=x$ است.

با توجه به شکل گام قبلی، این حدود بازهٔ $(0,8)$ است.

حال برای این‌که نمودار تابع $y=f^{-1}(2x)$ زیر خط $y=x$ قرار بگیرد، لازم است $2x$ در بازهٔ $(0,8)$ باشد:

$$\Rightarrow 0<2x<8 \Rightarrow 0<x<4$$

پس دامنهٔ تابع g بازهٔ $(0,4)$ است که شامل سه عدد صحیح است.

۵ تابع $f(x)=x-۲+۲\sqrt{۱-x}$ با دامنهٔ $(-\infty,۰]$ وارون تابع $g(x)=x-۲\sqrt{bx}$ است. مقدار $g(b)$ کدام است؟

۱) -۱ ۲) -۲ ۳) -۳ ۴) -۴

Hint عددگذاری کن و از ویژگی مهم «$f(\alpha)=\beta \Leftrightarrow f^{-۱}(\beta)=\alpha$» استفاده کن.

درس Box

اگر تابع f وارون‌پذیر باشد داریم: $D_{f^{-۱}}=R_f$ و $R_{f^{-۱}}=D_f$

از طرفی اگر نقطهٔ $A(a,b)\in f$، آن‌گاه $A'(b,a)\in f^{-۱}$ است، به بیان دیگر: $f(a)=b \Leftrightarrow f^{-۱}(b)=a$

نکات مهم وارون تابع:

الف) وارون یک تابع الزاماً یک تابع نیست.

ب) اگر f تابعی یک‌به‌یک باشد، وارون آن خود یک تابع است و برعکس.

پ) اگر f تابعی یک‌به‌یک باشد، وارون‌پذیر است و برعکس.

ت) وارون، یکنوایی را حفظ می‌کند.

ث) بعضی از توابع در کل دامنهٔ خود وارون‌پذیر نیستند، اما در بخشی از آن وارون‌پذیرند. پس با محدودکردن (تحدید) دامنه می‌توان این‌گونه توابع را به تابعی وارون‌پذیر تبدیل کرد.

پاسخ خیلی تشریحی

گام اول: بدیهی است که مقدار b را نیاز داریم. برای محاسبهٔ آن کافی است در ضابطهٔ تابع g مقدار $x=-۱$ را جای‌گذاری کنیم:

$$g(-۱)=-۱-۲\sqrt{-b}$$

گام دوم: f و g وارون یکدیگرند، پس $g(-۱)$ یعنی یک x خاص که به ازای آن مقدار تابع f برابر -۱ شود:

$$\Rightarrow f(x)=x-۲+۲\sqrt{۱-x}=-۱$$

گام سوم: معادلهٔ گنگ را حل می‌کنیم:

$$\Rightarrow ۲\sqrt{۱-x}=۱-x=(\sqrt{۱-x})^۲ \Rightarrow \begin{cases}\sqrt{۱-x}=۰ \Rightarrow x=۱ \text{ عضو دامنه نیست.}\\ \sqrt{۱-x}=۲ \Rightarrow x=-۳\end{cases}$$

پس چون $f(-۳)=-۱$ است، نتیجه می‌گیریم $g(-۱)=-۳$ است.

گام چهارم: در تساوی گام اول، به جای $g(-۱)$ مقدار -۳ را جای‌گذاری می‌کنیم:

$$-۳=-۱-۲\sqrt{-b} \Rightarrow ۲\sqrt{-b}=۲ \Rightarrow \sqrt{-b}=۱ \Rightarrow b=-۱$$

گام پنجم: خواستهٔ سؤال را حساب می‌کنیم؛ الان مقدار b و ضابطهٔ تابع g را داریم:

$$g(x)=x-۲\sqrt{-x} \xrightarrow{b=-۱} g(b)=g(-۱)=-۳$$

یه‌جور دیگه

گام اول: در این روش ضابطهٔ تابع وارون f را به صورت مستقیم به دست می‌آوریم و با ضابطهٔ تابع g مقایسه می‌کنیم. برای این کار باید ضابطهٔ تابع f را به شکل مربع کامل بنویسیم:

$$f(x)=-(۱-x)+۲\sqrt{۱-x}-۱=-(\sqrt{۱-x})^۲+۲\sqrt{۱-x}-۱$$

$$\Rightarrow f(x)=-((\sqrt{۱-x})^۲-۲\sqrt{۱-x}+۱)=-(\sqrt{۱-x}-۱)^۲ ; x\le ۰$$

به سادگی حدود y به صورت $y\le ۰$ به دست می‌آید.

گام دوم: ضابطه $f^{-۱}$ را پیدا می‌کنیم:

$$y=-(\sqrt{۱-x}-۱)^۲ \Rightarrow -y=(\sqrt{۱-x}-۱)^۲ \xrightarrow{\text{ریشه‌گیری}} \pm\sqrt{-y}=\sqrt{۱-x}-۱$$

سمت راست مثبت است، پس سمت چپ هم باید مثبت باشد:

$$\Rightarrow \sqrt{-y}=\sqrt{۱-x}-۱$$

$$\Rightarrow ۱+\sqrt{-y}=\sqrt{۱-x} \xrightarrow{\text{توان ۲}} ۱-y+۲\sqrt{-y}=۱-x \Rightarrow x=y-۲\sqrt{-y}$$

جای x و y را عوض می‌کنیم:

$$f^{-۱}(x)=x-۲\sqrt{-x} \quad ; \quad x\le ۰$$

گام سوم: با مقایسهٔ این ضابطه با ضابطهٔ تابع g می‌بینیم که $b=-۱$ است و داریم:

$$g(b)=g(-۱)=-۱-۲=-۳$$

۶ به ازای کدام مقدار a، نمودار وارون تابع $f(x)=۴x+۲\sqrt{x+۳a}$، خط $۳y-۲x=۱$ را در نقطه‌ای به عرض -۱ قطع می‌کند؟

۱) $\frac{۲}{۳}$ ۲) $\frac{۱۹}{۴}$ ۳) $\frac{۵۷}{۴}$ ۴) $\frac{۹}{۴}$

Hint کافیه مختصات نقطهٔ تقاطع رو به دست بیاری.

پاسخ خیلی تشریحی **گام اول**: طول نقطهٔ تقاطع را با توجه به معادلهٔ خط به دست می‌آوریم:

$$۳(-۱)-۲x=۱ \Rightarrow ۲x=-۴ \Rightarrow x=-۲$$

گام دوم: پس مختصات نقطهٔ تقاطع به صورت $(-۲,-۱)$ است و این نقطه در ضابطهٔ تابع $f^{-۱}$ صدق می‌کند:

$$f^{-۱}(-۲)=-۱ \Rightarrow f(-۱)=-۲$$

گام سوم: در ضابطهٔ تابع f به جای x عدد -۱ را قرار می‌دهیم:

$$f(-۱)=-۴+۲\sqrt{-۱+۳a}=-۲$$

$$\Rightarrow \sqrt{۳a-۱}=۱ \Rightarrow ۳a-۱=۱ \Rightarrow a=\frac{۲}{۳}$$

۷ نمودار تابع $f(x)=\frac{mx+۶}{x+m+۳}$ نمودار وارون خودش را فقط در دو نقطه به طول‌های α و β قطع می‌کند. حاصل $\frac{۱}{\alpha}+\frac{۱}{\beta}$ کدام است؟

۱) $\frac{۲}{m}$ ۲) $-\frac{۱}{۲}$ ۳) $\frac{۱}{۲}$ ۴) $\frac{m}{۴}$

Hint با خط $y=x$ قطع بده.

پاسخ خیلی تشریحی **گام اول:**

نکته تابع هموگرافیک $y=\frac{ax+b}{cx+d}$ که در آن $a+d\neq ۰$ است، اگر وارون خود را قطع کند، نقاط تقاطع قطعاً روی خط $y=x$ هستند.

پس طبق نکته، بهتر است معادلهٔ $f(x)=x$ را حل کنیم:

$$\frac{mx+۶}{x+m+۳}=x \Rightarrow x^۲+(m+۳)x=mx+۶ \Rightarrow x^۲+۳x-۶=۰$$

گام دوم: جواب‌های معادلهٔ بالا، α و β هستند و در این معادلهٔ درجه‌دوم داریم:

$$S=\alpha+\beta=-۳ \quad , \quad P=\alpha\beta=-۶$$

گام سوم: خواستهٔ سؤال را حساب می‌کنیم:

$$\frac{۱}{\alpha}+\frac{۱}{\beta}=\frac{\alpha+\beta}{\alpha\beta}=\frac{S}{P}=\frac{-۳}{-۶}=\frac{۱}{۲}$$

۸ نمودار تابع $f(x)=-\sqrt{2-\sqrt{4-x}}$، نمودار وارون خود را در چند نقطه قطع می‌کند؟

۱) هیچ

۲) ۱

۳) ۲

۴) ۳

مشاوره یکی از سؤالات کنکور تیر امسال در رشتهٔ ریاضی را برایتان شبیه‌سازی کرده‌ایم تا با یادگیری این سؤال بتوانید هم به سؤال کنکور سراسری و هم به این تیپ مسائل مسلط شوید.

Hint معادله حل نکن، بلکه به دامنه و برد تابع توجه کن.

پاسخ خیلی تشریحی **گام اول**: به دست آوردن ضابطهٔ تابع f^{-1} و بعد از آن حل معادلهٔ $f(x)=f^{-1}(x)$ کاری بسیار وقت‌گیر، دشوار و برای این سؤال غیرمنطقی است. پس چاره چیست؟ می‌رویم سراغ دامنه و برد تابع f که ببینیم آیا اصلاً امکان برخورد دارند یا نه؟

ابتدا دامنه را حساب می‌کنیم:

$$D_f:\begin{cases}4-x\ge 0 \Rightarrow x\le 4\\ 2-\sqrt{4-x}\ge 0 \Rightarrow \sqrt{4-x}\le 2 \xrightarrow{\text{توان ۲}} 4-x\le 4 \Rightarrow x\ge 0\end{cases}$$

پس دامنهٔ تابع f و در نتیجه برد تابع f^{-1} بازهٔ $[0,4]$ است.

$$D_f=R_{f^{-1}}=[0,4]$$

گام دوم: حال برد تابع f را حساب می‌کنیم:

$$0\le x\le 4 \Rightarrow 0\le 4-x\le 4 \Rightarrow 0\le\sqrt{4-x}\le 2$$

$$\Rightarrow 0\le 2-\sqrt{4-x}\le 2 \Rightarrow -\sqrt{2}\le -\sqrt{2-\sqrt{4-x}}\le 0$$

این یعنی برد تابع f که همان دامنهٔ تابع f^{-1} است، بازهٔ $[-\sqrt{2},0]$ است.

گام سوم: دامنهٔ تابع f بازهٔ $[0,4]$ و دامنهٔ تابع f^{-1} بازهٔ $[-\sqrt{2},0]$ است، این یعنی نمودارهای f و f^{-1} در صورت امکان فقط در $x=0$ با هم برخورد می‌کنند. حال این نقطه را چک می‌کنیم:

$$f(0)=-\sqrt{2-\sqrt{4}}=0 \Rightarrow f^{-1}(0)=0$$

پس تنها نقطهٔ برخورد مبدأ مختصات است.

تیزبازی $f^{-1}(x)=x^2(4-x^2)\quad;\quad -\sqrt{2}\le x\le 0$

پس باید معادلهٔ $\sqrt{2-\sqrt{4-x}}=x^2(x^2-4)$ را حل کنیم.

البته این نکته هم وجود دارد که چون تابع f و در نتیجه تابع f^{-1} اکیداً نزولی هستند و هر دو از مبدأ مختصات می‌گذرند، کافی است معادلهٔ $f^{-1}(x)=-x$ را حل کنیم.

www.konkur.in

۹ توابع f و $g(x)=۸-۳x$ مفروض‌اند، به طوری که دامنه‌های دو تابع f و fog به ترتیب $D_f=[-۴,a]$ و $D_{fog}=[-۲,b]$ هستند. حاصل $a-b$ کدام است؟

۱) ۱۴ ۲) ۱۸ ۳) ۸ ۴) ۱۰

Hint کافیه تعریف D_{fog} رو بنویسی. D_g که برابر $\mathbb{R}$ هستش، پس یه نامعادلهٔ ساده حل کن و تمام.

درس Box

ترکیب توابع

فرض کنید f و g دو تابع باشند، ترکیب دو تابع f و g به صورت زیر تعریف می‌شود:

$$(fog)(x)=f(g(x))$$

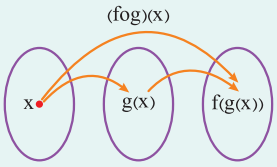

شرط تشکیل این تابع آن است که اشتراک برد تابع g و دامنهٔ تابع f تهی نباشد، در این صورت دامنهٔ تابع fog، زیرمجموعهٔ دامنهٔ تابع g خواهد بود و برد تابع fog نیز زیرمجموعهٔ برد تابع f خواهد بود و می‌نویسیم:

$$D_{fog}=\{x\in D_g \mid g(x)\in D_f\}$$

نماد fog به این معنی است که در ضابطهٔ تابع f به جای x قرار دهیم $g(x)$.

نکته

الف) دامنهٔ تابع fog زیرمجموعهٔ دامنهٔ تابع g (تابع داخلی) است.

ب) برد تابع fog زیرمجموعهٔ برد تابع f (تابع بیرونی) است.

پاسخ خیلی تشریحی

گام اول: دامنهٔ تابع خطی g، کل اعداد حقیقی است: $D_g=\mathbb{R}$

و تعریف D_{fog} را به صورت زیر می‌نویسیم:

$$D_{fog}=\{x\in D_g \mid g(x)\in D_f\}=\{x\in\mathbb{R} \mid (۸-۳x)\in[-۴,a]\}$$

گام دوم: نامعادلهٔ تعریف بالا را حل می‌کنیم:

$$-۴\le ۸-۳x\le a \xrightarrow{\times(-۱)} -a\le ۳x-۸\le ۴ \xrightarrow{+۸} ۸-a\le ۳x\le ۱۲ \xrightarrow{\div ۳} \frac{۸-a}{۳}\le x\le ۴$$

گام سوم: این یعنی ما براساس تعریف، دامنهٔ تابع fog را بازهٔ $[\frac{۸-a}{۳},۴]$ به دست آورده‌ایم. پس طبق فرض سؤال، این بازه باید مساوی بازهٔ $[-۲,b]$ باشد:

$$\Rightarrow \begin{cases}\frac{۸-a}{۳}=-۲ \Rightarrow ۸-a=-۶ \Rightarrow a=۱۴\\ b=۴\end{cases}$$

گام چهارم: مطلوب مسئله برابر است با:

$$a-b=۱۴-۴=۱۰$$

Telegram: @konkur_in

۱۰ اگر $f(۲-x)=\sqrt{۲x+۱}$ و $g(x+۳)=\sqrt{۴-۲x}$ باشد، دامنهٔ تعریف تابع gof شامل چند عدد صحیح است؟

۱) ۱۴ ۲) ۱۳ ۳) ۱۲ ۴) ۱۱

Hint حدود x زیر رادیکال‌ها رو به دست بیارین، بعد حدود عبارت داخل پرانتزها رو، بعد از اون تعریف D_{gof} رو بنویسین.

درس Box

یافتن ضابطه

در سؤالات رایج ترکیب توابع، دو ضابطه از سه ضابطهٔ $f(x)$، $g(x)$ و $(fog)(x)$ معلوم است و ضابطهٔ سوم را از ما می‌خواهند. جدول زیر روش‌های به دست آوردن ضابطهٔ سوم را به صورت خلاصه شرح می‌دهد:

ضابطه‌ها	f(x)	g(x)	(fog)(x)
روش	*	*	به جای xای که در ضابطهٔ f(x) می‌بینیم، ضابطهٔ g(x) را قرار دهیم.
	ضابطهٔ g(x) را مساوی متغیر t قرار می‌دهیم و x را برحسب t به دست می‌آوریم (همان ضابطهٔ $g^{-1}(x)$) و سپس در ضابطهٔ (fog)(x) جای‌گذاری می‌کنیم.	*	*
	*	به جای هر x ضابطهٔ f(x) عبارت g(x) را قرار می‌دهیم. عبارت حاصل باید با ضابطهٔ (fog)(x) برابر باشد. در این شرایط معادله‌ای باید حل کنیم که متغیر جدید آن g(x) است.	*

پاسخ خیلی تشریحی

گام اول: با دو تابع رادیکالی با فرجهٔ زوج مواجه هستیم و این توابع زمانی قابل تعریف هستند که عبارت‌های زیر رادیکال نامنفی باشند:

$$\sqrt{۲x+۱}: ۲x+۱\geq ۰ \Rightarrow x\geq -\frac{۱}{۲}$$

$$\sqrt{۴-۲x}: ۴-۲x\geq ۰ \Rightarrow x\leq ۲$$

گام دوم: با توجه به حدود x، حدود عبارت‌های داخل پرانتزی را که ورودی‌های دو تابع هستند، به دست می‌آوریم:

$$f: x\geq -\frac{۱}{۲} \Rightarrow -x\leq \frac{۱}{۲} \Rightarrow ۲-x\leq \frac{۵}{۲} \Rightarrow D_f=(-\infty,\frac{۵}{۲}]$$

$$g: x\leq ۲ \Rightarrow x+۳\leq ۵ \Rightarrow D_g=(-\infty,۵]$$

گام سوم: برای محاسبهٔ دامنهٔ تابع gof به ضابطهٔ تابع f نیز نیاز داریم. طبق جدول ارائه‌شده در درس Box سؤال قبل عمل می‌کنیم:

$$f(۲-x)=\sqrt{۲x+۱} \xrightarrow[x=۲-t]{۲-x=t} f(t)=\sqrt{۲(۲-t)+۱}=\sqrt{۵-۲t}$$

پس ضابطهٔ تابع f به صورت $f(x)=\sqrt{۵-۲x}$ است.

گام چهارم: در این گام مطلوب مسئله، یعنی دامنهٔ تابع gof را حساب می‌کنیم:

$$D_{gof}=\{x\in D_f \mid f(x)\in D_g\}=\{\underbrace{x\leq \frac{۵}{۲}}_{D_f} \mid \underbrace{\sqrt{۵-۲x}}_{f(x)}\underbrace{\leq ۵}_{D_g}\}$$

نامساوی داخل تعریف را حل می‌کنیم:

$$\sqrt{۵-۲x}\leq ۵ \xrightarrow{\text{توان ۲}} ۵-۲x\leq ۲۵ \Rightarrow ۲x\geq -۲۰ \Rightarrow x\geq -۱۰$$

پس تعریف D_{gof} به شکل زیر تغییر می‌کند:

$$D_{gof}=\{x\leq \frac{۵}{۲} \mid x\geq -۱۰\}=[-۱۰,\frac{۵}{۲}]$$

این بازه شامل $۲-(-۱۰)+۱=۱۳$ عدد صحیح ۱۰-، ۹-، .... تا ۲ است.

۱۱ تابع چندجمله‌ای f و تابع $g(x)=(x-۱)^۲+۲$ مفروض‌اند. اگر $(fog)(x)=۳x^۲-۶x+۱۴$ باشد، مقدار $(fof)(۳)$ کدام است؟

۱) ۴۵ ۲) ۴۱ ۳) ۴۷ ۴) ۴۲

Hint ببین f از درجهٔ چنده؟ بعدش fog رو بساز، یعنی به جای هر x ضابطهٔ f، کل $g(x)$ رو بذاری.

پاسخ خیلی تشریحی **گام اول**: تابع g و هم‌چنین تابع fog چندجمله‌ای‌های درجه‌دوم هستند، این یعنی تابع f یک چندجمله‌ای با درجهٔ حداکثر ۱ است.

نکته اگر تابع f چندجمله‌ای درجهٔ m و تابع g چندجمله‌ای درجهٔ n باشد، توابع fog و gof چندجمله‌ای درجهٔ mn هستند.

گام دوم: پس ضابطهٔ تابع f را به صورت $f(x)=ax+b$ در نظر می‌گیریم:

$$(fog)(x)=f(g(x))=a\,g(x)+b=a\underbrace{(x^۲-۲x+۳)}_{(x-۱)^۲+۲}+b$$

$$\Rightarrow\ (fog)(x)=ax^۲-۲ax+۳a+b$$

این ضابطه باید با ضابطهٔ مفروض صورت سؤال متحد باشد. پس داریم:

$$ax^۲-۲ax+۳a+b\equiv ۳x^۲-۶x+۱۴\ \Rightarrow\ \begin{cases} a=۳ \\ -۲a=-۶\ \Rightarrow\ a=۳ \\ ۳a+b=۱۴\ \xrightarrow{a=۳}\ b=۵ \end{cases}$$

گام سوم: در نتیجه ضابطهٔ تابع f را به صورت $f(x)=۳x+۵$ پیدا کردیم. حالا خواستهٔ سؤال را حساب می‌کنیم:

$$(fof)(۳)=f(\underbrace{f(۳)}_{۳(۳)+۵})=f(۱۴)=۳(۱۴)+۵=۴۷$$

۱۲ با کدام تبدیل‌ها می‌توانیم از نمودار تابع $y=\frac{۴}{۳}f(\frac{۲}{۳}x)$ به نمودار تابع $y=f(x)$ برسیم؟

۱) انقباض افقی و عمودی
۲) انبساط افقی و انقباض عمودی
۳) انبساط افقی و عمودی
۴) انقباض افقی و انبساط عمودی

درس Box

انقباض و انبساط

ویژگی‌ها	روش ترسیم	نمودار	تابع خواسته‌شده	نوع انتقال
نقطهٔ $A(x_۰,y_۰)$ روی تابع f به نقطهٔ $A'(x_۰,ky_۰)$ روی تابع kf تبدیل می‌شود. در انبساط و انقباض عمودی، دامنهٔ تابع ثابت است ولی برد تابع تغییر می‌کند. اگر دامنه و برد تابع f به ترتیب بازه‌های $[a,b]$ و $[c,d]$ باشند، آن‌گاه: $D_{kf}=D_f=[a,b]$ $R_{kf}=[kc,kd]$	عرض نقاط در k ضرب می‌شود	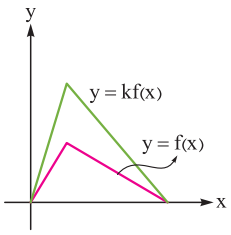	$y=kf(x), k>۱$ انبساط عمودی	انبساط و انقباض عمودی
		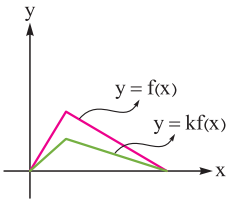	$y=kf(x), ۰<k<۱$ انقباض عمودی	
نقطهٔ $A(x_۰,y_۰)$ روی تابع f به نقطه $A'(\frac{x_۰}{k},y_۰)$ روی $y=f(kx)$ تبدیل می‌شود. در انبساط و انقباض افقی، برد تابع ثابت است ولی دامنه تابع تغییر می‌کند. $D_{y=f(kx)}=[\frac{a}{k},\frac{b}{k}]$ $R_{y=f(kx)}=R_f$	طول نقاط بر k تقسیم می‌شود.	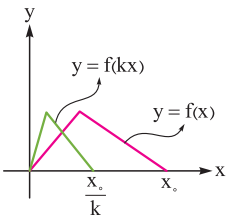	$y=f(kx), k>۱$ انقباض افقی	انبساط و انقباض افقی
		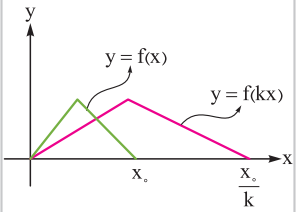	$y=f(kx), ۰<k<۱$ انبساط افقی	

پاسخ خیلی تشریحی اگر فرض کنیم $g(x)=\frac{۴}{۳}f(\frac{۲}{۳}x)$ باشد، آن‌گاه $f(x)=\frac{۳}{۴}g(\frac{۳}{۲}x)$ خواهد بود. در نتیجه برای تبدیل نمودار تابع g به نمودار تابع f باید xهای تابع g را به $\frac{۳}{۲}x$ تبدیل کنیم که معنای انقباض افقی است و همچنین کل ضابطهٔ تابع را در $\frac{۳}{۴}$ ضرب کنیم که به معنای انقباض عمودی است.

Telegram: @konkur_in

۱۳ نمودار تابع $y = g(x)$ را ۴ واحد به چپ انتقال می‌دهیم و طول نقاط آن را نصف می‌کنیم تا نمودار تابع f به دست آید. اگر $g(x) = f(ax+b)$ باشد، مقدار $b-a$ کدام است؟

۱) $-\frac{۳}{۲}$ ۲) $-\frac{۵}{۲}$ ۳) $\frac{۳}{۲}$ ۴) $-\frac{۱}{۲}$

Hint ببین چه‌جوری f به g تبدیل می‌شه، تبدیلاتی رو که گفته عکس کن.

درس Box

انتقال

نوع انتقال	تابع	توضیح	نمودار	ویژگی
افقی	$y = f(x-c)$	نمودار تابع f را c واحد به راست انتقال می‌دهیم.	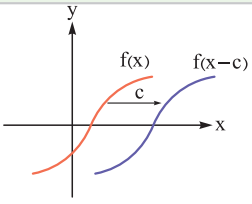	نقطهٔ $A(x_۰, y_۰)$ روی نمودار تابع f به نقطهٔ $A'(x_۰+c, y_۰)$ روی نمودار تابع $y = f(x-c)$ تبدیل می‌شود. برد تابع ثابت است ولی دامنه تغییر می‌کند.
	$y = f(x+c)$	نمودار تابع f را c واحد به چپ انتقال می‌دهیم.	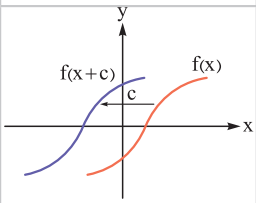	نقطهٔ $A(x_۰, y_۰)$ روی نمودار تابع f به نقطهٔ $A'(x_۰-c, y_۰)$ روی نمودار تابع $y = f(x+c)$ تبدیل می‌شود. برد تابع ثابت است ولی دامنه تغییر می‌کند.
عمودی	$y = f(x)+c$	نمودار تابع f را c واحد به بالا انتقال می‌دهیم.	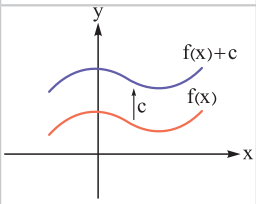	نقطهٔ $A(x_۰, y_۰)$ روی نمودار تابع f به نقطهٔ $A'(x_۰, y_۰+c)$ روی نمودار تابع $y = f(x)+c$ تبدیل می‌شود. دامنهٔ تابع ثابت است ولی برد تغییر می‌کند.
	$y = f(x)-c$	نمودار تابع f را c واحد به پایین انتقال می‌دهیم.	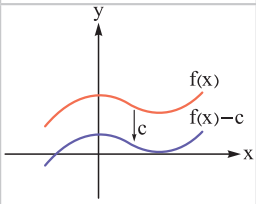	نقطهٔ $A(x_۰, y_۰)$ روی نمودار تابع f به نقطهٔ $A'(x_۰, y_۰-c)$ روی نمودار تابع $y = f(x)-c$ تبدیل می‌شود. دامنهٔ تابع ثابت است ولی برد تغییر می‌کند.

پاسخ خیلی تشریحی **گام اول:** با توجه به تساوی $g(x) = f(ax+b)$، باید نمودار تابع f را به نمودار تابع g تبدیل کنیم.

گام دوم: برای این‌کار تبدیلات گفته‌شده را در مسیر عکس انجام می‌دهیم:

$$y = g(x) \xrightarrow[x \to x+۴]{\text{۴ واحد به چپ}} y = g(x+۴) \xrightarrow[x \to ۲x]{\text{طول نقاط تقسیم بر ۲}} f(x) = g(۲x+۴)$$

$$y = f(x) \xrightarrow[x \to \frac{x}{۲}]{\text{ضرب طول نقاط در ۲}} y = f(\frac{x}{۲}) \xrightarrow[x \to x-۴]{\text{۴ واحد به راست}} g(x) = f(\frac{x-۴}{۲}) = f(\frac{x}{۲}-۲)$$

گام سوم: این یعنی $a = \frac{۱}{۲}$، $b = -۲$ و در نتیجه $b-a = -\frac{۵}{۲}$ است.

۱۴ وارون تابع $f(x)=\sqrt{x+۱}$ را k واحد به راست انتقال می‌دهیم به طوری که نمودار تابع حاصل، نمودار تابع f را در نقطه‌ای به طول ۸ قطع کند. مقدار k کدام است؟

$y=f^{-۱}(x-k)$

۱) ۴ ۲) ۸- ۳) ۶ ۴) ۲

Hint

یه معادلهٔ گنگ ساده باید حل کنی.

پاسخ خیلی تشریحی

گام اول: ابتدا انتقال‌یافتهٔ نمودار تابع $f^{-۱}$ را به دست می‌آوریم:

$$y=f^{-۱}(x)\xrightarrow[x\to x-k]{\text{واحد به راست } k} y=f^{-۱}(x-k)$$

گام دوم: دو ضابطه را به ازای $x=۸$ با هم مساوی می‌گیریم:

$$f^{-۱}(x-k)=\sqrt{x+۱}\xrightarrow{x=۸} f^{-۱}(۸-k)=\sqrt{۹}=۳$$

گام سوم: طبق ویژگی‌های وارون توابع، به این تساوی می‌رسیم که $f(۳)=۸-k$ است:

$$f(۳)=\sqrt{۳+۱}=۸-k \Rightarrow ۲=۸-k \Rightarrow k=۶$$

۱۵

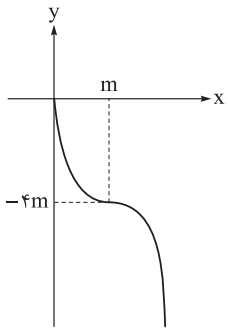

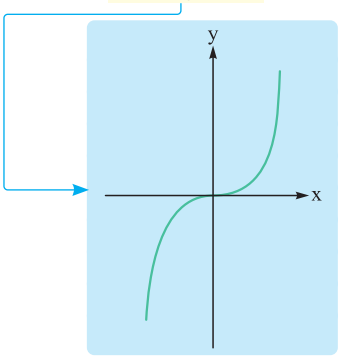

نمودار تابع رسم‌شده در شکل مقابل، صرفاً با انتقال و قرینه‌یابی، از روی نمودار تابع $y = x^3$ به دست آمده است. مقدار این تابع به ازای $x = 2m$ کدام است؟

۱) -8

۲) -16

۳) -32

۴) -64

Hint انتقال به راست و انتقال به پایین داری، به مبدأ مختصات هم فکر کن تا m به دست بیاد.

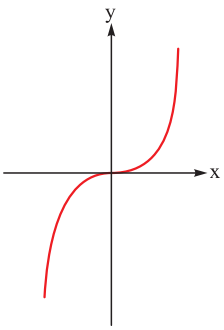

پاسخ خیلی تشریحی **گام اول**: نمودار تابع $y = x^3$ به صورت زیر است:

پس اگر قرار باشد که نمودار صورت سؤال، صرفاً با انتقال و قرینه‌یابی از روی نمودار بالا به دست آمده باشد، باید به گونهٔ زیر عمل کنیم:

$$y = x^3 \xrightarrow[y \to -y]{\text{قرینه نسبت به محور x ها}} y = -x^3 \xrightarrow[\text{۴m واحد به پایین}]{\text{m واحد به راست}} y = -(x-m)^3 - 4m$$

گام دوم: پس نمودار صورت سؤال مربوط به تابع $y = -(x-m)^3 - 4m$ است که از مبدأ مختصات می‌گذرد، پس مختصات نقطه $(0,0)$ را در آن قرار می‌دهیم تا مقدار m به دست آید:

$$0 = -(-m)^3 - 4m \Rightarrow m^3 - 4m = m(m^2 - 4) = m(m+2)(m-2) = 0 \Rightarrow m = 0, \pm 2$$

حواسمان هست که m مثبت است، پس مقدار $m = 2$ قابل قبول است.

گام سوم: ضابطهٔ تابع مورد نظر $y = -(x-2)^3 - 8$ است و مقدار آن به ازای $x = 2m = 4$ برابر است با:

$$y = -(4-2)^3 - 8 = -8 - 8 = -16$$

۱۶ نمودار تابع $y=\frac{۱}{x+۱}$ را ۲ واحد به چپ انتقال می‌دهیم و سپس نمودار حاصل را نسبت به خط $y=x$ قرینه می‌کنیم تا نمودار تابع f به دست آید. نمودار تابع $y=\frac{۱}{x+۱}$ را این‌بار ابتدا نسبت به خط $y=x$ قرینه می‌کنیم و سپس ۲ واحد به چپ انتقال می‌دهیم تا نمودار تابع g به دست آید. در این صورت مقدار $(fog)(-۳)$ کدام است؟

تابع وارون

۱) $-\frac{۸}{۳}$

۲) $-\frac{۱۰}{۳}$

۳) $-\frac{۵}{۲}$

۴) $-\frac{۷}{۲}$

پاسخ خیلی تشریحی **گام اول:** روی نمودار تابع $y=\frac{۱}{x+۱}$ دو تبدیل متفاوت بیان‌شده در صورت سؤال را اعمال می‌کنیم:

$$y=\frac{۱}{x+۱}\xrightarrow[x\to x+۲]{\text{۲ واحد به چپ}}y=\frac{۱}{x+۳}\xrightarrow{\text{وارون هموگرافیک}}f(x)=\frac{-۳x+۱}{x}$$

$$y=\frac{۱}{x+۱}\xrightarrow{\text{وارون هموگرافیک}}y=\frac{-x+۱}{x}\xrightarrow[x\to x+۲]{\text{۲ واحد به چپ}}g(x)=\frac{-x-۱}{x+۲}$$

گام دوم: $(fog)(-۳)$ را حساب می‌کنیم:

$$(fog)(-۳)=f(g(-۳))=f(\frac{۳-۱}{-۳+۲})=f(-۲)=\frac{-۳(-۲)+۱}{-۲}=-\frac{۷}{۲}$$

۱۷ نمودار تابع $g(x)=۳-f(\frac{۲+x}{۳})$ را نسبت به مبدأ مختصات قرینه می‌کنیم و نمودار وارون تابع حاصل را رسم می‌کنیم. ضابطهٔ تابع مربوط به نمودار جدید کدام است؟ (تابع f با دامنه و برد $\mathbb{R}$، وارون‌پذیر است.)

$y=-g(-x)$

۱) $y=۲+۳f^{-۱}(x-۳)$

۲) $y=۳-۲f^{-۱}(x+۳)$

۳) $y=۲-۳f^{-۱}(x+۳)$

۴) $y=۳+۲f^{-۱}(x-۳)$

درس Box

انعکاس (قرینه‌یابی)

ویژگی‌ها	روش ترسیم	نمودار	تابع خواسته‌شده
نقطهٔ $A(x_۰,y_۰)$ روی تابع f به نقطهٔ $A'(x_۰,-y_۰)$ روی تابع $y=-f(x)$ تبدیل می‌شود. دامنه ثابت است ولی برد تغییر می‌کند.	کافی است قرینهٔ تابع $y=f(x)$ را نسبت به محور xها رسم کنیم.	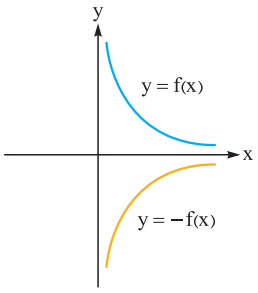	$y=-f(x)$
نقطهٔ $A(x_۰,y_۰)$ روی تابع f به نقطهٔ $A'(-x_۰,y_۰)$ روی تابع $y=f(-x)$ تبدیل می‌شود. برد ثابت است ولی دامنه تغییر می‌کند.	کافی است قرینهٔ تابع $y=f(x)$ را نسبت به محور yها رسم کنیم.	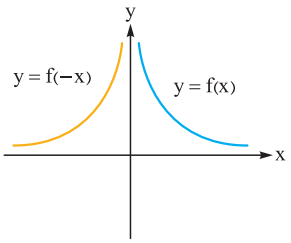	$y=f(-x)$
نقطهٔ $A(x_۰,y_۰)$ روی تابع f به نقطهٔ $A'(-x_۰,-y_۰)$ روی تابع $y=-f(-x)$ تبدیل می‌شود. دامنه و برد هر دو تغییر می‌کنند.	کافی است قرینهٔ تابع $y=f(x)$ را نسبت به مبدأ مختصات رسم کنیم.	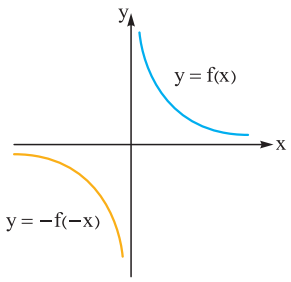	$y=-f(-x)$

پاسخ خیلی تشریحی

گام اول: کافی است تبدیل لازم را روی نمودار تابع g اعمال کنیم:

$$g(x)=۳-f(\frac{۲+x}{۳}) \xrightarrow{\text{قرینه نسبت به مبدأ}} y=-g(-x)=-۳+f(\frac{۲-x}{۳})$$

گام دوم: حال باید ضابطهٔ وارون تابع $y=-۳+f(\frac{۲-x}{۳})$ را به دست آوریم. کافی است x را برحسب y به دست آوریم و سپس جای آن‌ها را عوض کنیم:

$$y+۳=f(\frac{۲-x}{۳}) \Rightarrow f^{-۱}(y+۳)=\frac{۲-x}{۳} \Rightarrow x=۲-۳f^{-۱}(y+۳) \xrightarrow{\text{تعویض جای x و y}} y=۲-۳f^{-۱}(x+۳)$$

۱۸ اگر نقطهٔ $A(-۳,۴)$ واقع بر نمودار تابع $y=۲+۴f^{-۱}(\frac{x}{۲}-۱)$ با نقطهٔ A' واقع بر نمودار تابع $y=۳-f(۵+\frac{x}{۳})$ متناظر باشد، مجموع طول و عرض نقطهٔ A' کدام است؟

۱) -۸ ۲) $\frac{۴۱}{۲}$ ۳) $\frac{۳۱}{۲}$ ۴) ۱۱

Hint مختصات دو نقطه رو تو ضابطه‌هاشون جای‌گذاری کن، جفتشون باید یه تساوی یکسان بهت بدن.

پاسخ خیلی تشریحی **گام اول:** مختصات نقطهٔ A را در ضابطهٔ مربوطه‌اش جای‌گذاری می‌کنیم:

$$A(-۳,۴): ۴=۲+۴f^{-۱}(\frac{-۳}{۲}-۱) \Rightarrow f^{-۱}(-\frac{۵}{۲})=\frac{۱}{۲} \xrightarrow{\text{ویژگی‌های وارون}} f(\frac{۱}{۲})=-\frac{۵}{۲}$$

گام دوم: مختصات نقطهٔ A' را به صورت $A'(\alpha,\beta)$ در نظر می‌گیریم و آن را در ضابطهٔ تابع دوم جای‌گذاری می‌کنیم:

$$\beta=۳-f(۵+\frac{\alpha}{۳}) \Rightarrow f(۵+\frac{\alpha}{۳})=۳-\beta$$

گام سوم: برای تناظر نقاط A و A'، دو تساوی به‌دست‌آمده باید یکسان باشند:

$$\Rightarrow \begin{cases} ۵+\frac{\alpha}{۳}=\frac{۱}{۲} \Rightarrow \frac{\alpha}{۳}=-\frac{۹}{۲} \Rightarrow \alpha=-\frac{۲۷}{۲} \\ ۳-\beta=-\frac{۵}{۲} \Rightarrow \beta=\frac{۱۱}{۲} \end{cases}$$

مجموع طول و عرض نقطهٔ A' برابر $\alpha+\beta=\frac{-۱۶}{۲}=-۸$ است.

www.konkur.in

ریاضیات گسسته و آمار و احتمال

۱۹ **برای اثبات حکم حاصل ضرب دو عدد متوالی مضرب ۲ است، با روش در نظر گرفتن همهٔ حالت‌ها، از کدام عبارت منطقی استفاده می‌شود؟**

۱) $(p \wedge q) \Rightarrow \equiv (p \Rightarrow r) \wedge (q \Rightarrow r)$

۲) $\sim (p \vee q) \Rightarrow r \equiv (p \Rightarrow r) \wedge (q \Rightarrow r)$

۳) $\sim (p \vee q) \Rightarrow r \equiv (p \Rightarrow r) \vee (q \Rightarrow r)$

۴) $(p \vee q) \Rightarrow r \equiv (p \Rightarrow r) \wedge (q \Rightarrow r)$

مشاوره هر یک از روش‌های مختلف اثبات یک گزاره از منطق خاصی پیروی می‌کند که باید به هر کدام مسلط باشید.

Hint گزاره را اثبات کن و سعی کن تشخیص بدهی در این اثبات از چه منطقی در ریاضی استفاده کردی.

درس Box

اثبات با در نظر گرفتن تمام حالات

وقتی تعداد حالت‌ها محدود است، می‌توانیم تمام حالت‌ها را بررسی کنیم و نشان دهیم حکم در همهٔ حالت‌ها درست است.

مثلاً برای بررسی حکم دربارهٔ زوج یا فرد بودن اعداد کافی است یک بار برای اعداد زوج و یک بار برای اعداد فرد، حکم را ثابت کنیم و آن وقت با اطمینان بگوییم حکم برای تمام اعداد صحیح درست است.

نکته برای اثبات به روش بالا از درستی هم‌ارزی $p \vee q \Rightarrow r \equiv (p \Rightarrow r) \wedge (q \Rightarrow r)$ استفاده می‌کنیم؛ مثلاً می‌خواهیم ثابت کنیم عدد n چه زوج (p) یا چه فرد (q) باشد، حکم r نتیجه می‌شود. این مثل این است که ثابت کنیم هم از p به r می‌رسیم و هم از q به r.

پاسخ خیلی تشریحی برای اثبات این حکم از روش اثبات با در نظر گرفتن همهٔ حالت‌ها استفاده می‌کنیم. طبق حکم $n(n+1)$ باید همواره زوج باشد؛ بنابراین برای اثبات آن یک بار n را زوج و یک بار فرد در نظر گرفته و حاصل $n(n+1)$ را به ازای هر کدام به دست می‌آوریم.

$$\begin{cases} n = 2q \Rightarrow n(n+1) = 2\overbrace{q(2q+1)}^{k} = 2k \\ \vee \\ n = 2q+1 \Rightarrow n(n+1) = (2q+1)(2q+2) = 2\underbrace{(2q+1)(q+1)}_{k'} = 2k' \end{cases}$$

پس برای nهای زوج یا nهای فرد گزاره صحیح‌بودن حکم اثبات می‌شود؛ بنابراین در هر کدام از حالت‌ها حکم صحیح است.

و هم‌چنین طبق درس Box می‌دانیم که:

در روش اثبات با در نظر گرفتن همهٔ حالت‌ها از منطق زیر استفاده می‌شود.

$$(p \vee q) \Rightarrow r \equiv (p \Rightarrow r) \wedge (q \Rightarrow r)$$

Telegram: @konkur_in

۲۰ اگر x و y اعداد صحیح و $-۵ \le x,y \le ۵$ باشند، از تساوی $(x+y)^۲ = x^۲ + y^۲$ چند دسته جواب برای x و y پیدا می‌شود؟

۱) ۲۲ ۲) ۲۱ ۳) ۱۱ ۴) ۱۰

Hint با توجه به روابط ریاضی، حالت‌های ممکن را به دست بیاور. حواست به حالت‌های تکراری باشد.

پاسخ خیلی تشریحی **گام اول (محاسبهٔ xy):** می‌دانیم حاصل $(x+y)^۲$ برابر است با $x^۲ + y^۲ + ۲xy$ و طبق فرض مسئله داریم؛ $x^۲ + y^۲ = (x+y)^۲$، بنابراین داریم:

$$(x+y)^۲ = x^۲ + y^۲ \Rightarrow x^۲ + y^۲ + ۲xy = x^۲ + y^۲ \Rightarrow ۲xy = ۰ \Rightarrow xy = ۰$$

گام دوم (محاسبهٔ تعداد حالت‌ها):

$xy = ۰$ بنابراین $x = ۰$ یا $y = ۰$ است. از طرفی چون x و y فقط باید اعداد صحیحی از -۵ تا ۵ باشند اگر $x = ۰$ باشد، y می‌تواند هر عدد صحیحی در بازهٔ $[-۵,۵]$ باشد و اگر $y = ۰$ باشد، x می‌تواند هر عدد صحیحی در بازهٔ $[-۵,۵]$ باشد.

$$\begin{cases} x = ۰ \Rightarrow -۵ \le y \le ۵ \\ \text{یا} \\ y = ۰ \Rightarrow -۵ \le x \le ۵ \end{cases}$$

پس به ازای $x = ۰$ یازده دسته‌جواب و برای $y = ۰$ هم یازده دسته‌جواب داریم، اما چون $x = ۰$ و $y = ۰$ در هر دو مشترک هستند، در کل $(۱۱+۱۱) - ۱ = ۲۱$ دسته‌جواب داریم.

۲۱ **گزارهٔ داده‌شده در کدام‌یک از گزینه‌های زیر مثال نقض دارد؟**

۱) حاصل‌جمع سه عدد زوج متوالی بر ۶ بخش‌پذیر است.

۲) حاصل‌جمع سه عدد فرد متوالی در تقسیم بر ۶ باقی‌مانده‌ای برابر ۳ دارد.

۳) حاصل‌ضرب هر سه عدد زوج متوالی بر ۴۸ بخش‌پذیر است.

۴) حاصل‌ضرب هر سه عدد فرد متوالی بر ۱۵ بخش‌پذیر است.

Hint سعی کن درستی گزاره‌ها را اثبات کنی. برای هر کدام که درستی آن قابل اثبات نبود دنبال مثال نقض بگرد.

پاسخ خیلی تشریحی گزینه‌ها را بررسی می‌کنیم:

گزینهٔ (۱): سه عدد زوج متوالی به صورت $۲k$، $۲k+۲$ و $۲k+۴$ هستند که مجموع آن‌ها $۶k+۶$ می‌شود که مضرب ۶ است.

گزینهٔ (۲): سه عدد فرد متوالی به صورت $۲k+۱$، $۲k+۳$ و $۲k+۵$ هستند؛ بنابراین حاصل‌جمع آن‌ها $۶k+۹$ است که برابر با $۶(k+۱)+۳$ است، پس باقی‌ماندهٔ آن در تقسیم بر ۶ برابر ۳ است.

گزینهٔ (۳): سه عدد زوج متوالی به صورت $۲k$، $۲k+۲$ و $۲k+۴$ هستند که حاصل‌ضرب آن‌ها به صورت زیر است:

$$۲k(۲k+۲)(۲k+۴)=۲k\times ۲(k+۱)\times ۲(k+۲)=۸k(k+۱)(k+۲)$$

از طرفی می‌دانیم حاصل‌ضرب ۳ عدد متوالی همواره بر ۶ بخش‌پذیر است، پس حاصل عبارت بالا همواره بر $۸\times ۶=۴۸$ بخش‌پذیر است.

گزینهٔ (۴): مثال نقض این گزاره اعداد ۹، ۱۱ و ۱۳ هستند که عامل ۵ در آن‌ها وجود ندارد.

۲۲ در اثبات نامساوی $5x^2+y^2+1\ge 3x+y+xy$ به روش اثبات بازگشتی، در پایان به کدام نامساوی بدیهی می‌رسیم؟

۱) $(2x-1)^2+(2y-1)^2+(x-y)^2\ge 0$

۲) $(3x-1)^2+(y-1)^2+(x-y)^2\ge 0$

۳) $(3x-1)^2+(2y-1)^2+(x-y)^2\ge 0$

۴) $(2x-1)^2+(y-1)^2+(x-y)^2\ge 0$

مشاوره در اثبات بازگشتی معمولاً با تبدیل عبارت به مربع کامل به یک گزارهٔ بدیهی می‌رسیم.

درس Box

اثبات بازگشتی

از این روش معمولاً برای اثبات نامساوی‌ها استفاده می‌شود. اثبات را از خود حکم شروع می‌کنیم؛ یعنی حکم را به عنوان فرض در نظر می‌گیریم. بعد عبارت را با طی مراحل ریاضی ساده می‌کنیم تا به رابطه‌ای درست یا بدیهی برسیم. این‌طوری:

حکم $\Leftrightarrow \ldots \Leftrightarrow \ldots \Leftrightarrow$ رابطهٔ درست

بعد می‌گوییم چون گزاره‌ها هم‌ارز هستند، حکم هم باید درست باشد. فقط حواستان باشد که برای هم‌ارزشدن گزاره‌ها باید مراحل طی‌شده برگشت‌پذیر باشند؛ مثلاً برای اثبات رابطهٔ $a+\frac{1}{a}\ge 2$ برای عدد مثبت a داریم:

$$a+\frac{1}{a}\ge 2 \xleftarrow[\text{چون } a>0 \text{ است}]{\times a} a^2+1\ge 2a \xleftarrow[\text{چپ}]{\text{همه به طرف}} a^2-2a+1\ge 0 \xleftarrow{\text{اتحاد مربع}} (a-1)^2\ge 0 \Leftrightarrow \text{درست است.}$$

جهت نامساوی عوض نمی‌شود.

پاسخ خیلی تشریحی برای اثبات به روش بازگشتی، حکم را ساده می‌کنیم تا به یک رابطهٔ درست برسیم.

$$5x^2+y^2+1\ge 3x+y+xy \xrightarrow{\times 2} 10x^2+2y^2+2\ge 6x+2y+2xy \Rightarrow 10x^2+2y^2+2-6x-2y-2xy\ge 0$$

به جای $10x^2$، $9x^2+x^2$ و به جای $2y^2$، y^2+y^2 و به جای ۲، ۱+۱ را جای‌گذاری می‌کنیم تا بتوانیم با استفاده از اتحادها عبارت را به صورت ۳تا مربع کامل بنویسیم.

$$\underline{9x^2}-6x+1+\underline{\underline{y^2}}-2y+1+\underline{x^2}+\underline{\underline{y^2}}-2xy\ge 0 \Rightarrow (3x-1)^2+(y-1)^2+(x-y)^2\ge 0$$

مجموع ۳، عبارت مربع کامل، همواره بزرگ‌تر یا مساوی صفر است، پس این عبارت، عبارت بدیهی‌ای است که از حکم نتیجه می‌شود.

www.konkur.in

۲۳ a، b و c هر سه عددهایی مثبت‌اند، به‌طوری که b گویا، a + b گنگ و a + c گویاست. در این صورت ab ..... و b + c .....

۱) گنگ است ـ گنگ است
۲) گنگ است ـ ممکن است گنگ یا گویا باشد
۳) ممکن است گنگ یا گویا باشد ـ گنگ است
۴) گنگ است ـ گویا است

مشاوره گنگ یا گویا بودن جمع و تفریق و حاصل‌ضرب اعداد گنگ و گویا از مباحث مهم بخش گزاره‌هاست.

درس Box

گنگ و گویا بودن جمع و تفریق و ضرب اعداد

عملیات / شکل اعداد	جمع و تفریق (نوع اثبات)	ضرب
هر دو گویا	گویا (اثبات مستقیم)	گویا (اثبات مستقیم)
یکی گویا و یکی گنگ	گنگ (برهان خلف)	ضرب گویای صفر در گنگ = گویا (صفر) ضرب گویای ناصفر در گنگ = گنگ (برهان خلف)
هر دو گنگ	ممکن است گویا یا گنگ باشد.	ممکن است گویا یا گنگ باشد.

پاسخ خیلی تشریحی

گام اول (به دست آوردن گنگ یا گویا بودن a و c):

جمع و تفریق یک عدد گویا و یک عدد گنگ همواره گنگ است، پس a گنگ است، چون a + b گنگ و b گویاست. a + c نیز گویاست، پس به دلیل مشابه c نیز عددی گنگ است.

گام دوم (به دست آوردن خواستهٔ سؤال):

حاصل‌ضرب عدد گویای ناصفر در عددی گنگ، گنگ است، پس ab گنگ و b + c نیز به دلیلی که در گام اول گفتیم گنگ است.

Telegram: @konkur_in

۲۴ اگر x و a مقادیر حقیقی غیرصفر باشند، به ازای چند مقدار x رابطهٔ $\frac{1}{x+a}=\frac{1}{x}+\frac{1}{a}$ برقرار است؟

۱) صفر
۲) ۲
۳) ۳
۴) بی‌شمار

Hint معادله را برحسب x حل کن و تعداد جواب‌های قابل قبول برای این معادله را به دست بیاور.

پاسخ خیلی تشریحی **گام اول (ساده‌کردن معادله):**

عبارت را تا حد امکان ساده می‌کنیم:

$$\frac{1}{x+a}=\frac{1}{x}+\frac{1}{a} \Rightarrow \frac{1}{x+a}=\frac{x+a}{ax} \Rightarrow (x+a)^2=ax \Rightarrow x^2+2ax+a^2=ax \Rightarrow x^2+ax+a^2=0$$

گام دوم (به دست آوردن جواب‌ها):

حال معادله را برحسب x حل می‌کنیم. بدین منظور ابتدا دلتای معادله را محاسبه می‌کنیم:

$\Delta=a^2-4(1)(a^2)=a^2-4a^2=-3a^2<0 \Rightarrow$ معادله ریشه ندارد.

دقت کنید چون $a\neq 0$، پس $a^2>0$، بنابراین $-3a^2<0$، پس Δ منفی است و معادله ریشه ندارد.

پس گزینهٔ (۱) پاسخ است.

۲۵ در اثبات حکم «به ازای هر دو عدد حقیقی ناصفر و هم‌علامت x و y داریم: $\frac{x}{y}+\frac{y}{x}\geq ۲$» به روش بازگشتی، به کدام گزارهٔ همیشه درست می‌رسیم؟

۱) $(x-y)^۲\geq ۰$

۲) $(x+y)^۲\geq ۰$

۳) $x^۲+y^۲\geq ۰$

۴) $(\frac{x}{y})^۲+(\frac{y}{x})^۲\geq ۰$

نکته اگر گزارهٔ مرکب دوشرطی $p \Leftrightarrow q$ درست باشد، گزاره‌های p و q هم‌ارز هستند.

نکته برای اثبات درستی یک گزاره، گزاره‌های هم‌ارز با آن را در نظر می‌گیریم و به کمک قوانین ریاضی به گزارهٔ اصلی می‌رسیم. معمولاً این کار به جهت ساده‌ترشدن اثبات استفاده می‌شود که به آن روش بازگشتی می‌گوییم. در روش بازگشتی، خود عبارت حکم را ساده می‌کنیم تا به یک عبارت همیشه درست و هم‌ارز با آن برسیم، در این صورت همهٔ مراحل بازگشت‌پذیر هستند.

پاسخ خیلی تشریحی باید سعی کنیم عبارت را به یک عبارت همواره درست، مثل یک عبارت مربع کامل نامنفی تبدیل کنیم، بنابراین طرفین را در xy ضرب می‌کنیم تا مخرج کسرها از بین بروند و عبارت به مربع کامل تبدیل شود.

$$\frac{x}{y}+\frac{y}{x}\geq ۲ \xleftrightarrow[xy>۰]{\times xy} x^۲+y^۲\geq ۲xy \Leftrightarrow x^۲-۲xy+y^۲\geq ۰ \Leftrightarrow (x-y)^۲\geq ۰$$

۲۶ اگر **n** حاصل‌ضرب دو عدد طبیعی متوالی باشد، کدام گزینه قطعاً مربع کامل است؟

۱) $۴n+۱$
۲) $۲n+۴$
۳) $۲n+۵$
۴) $۴n+۸$

پاسخ خیلی تشریحی گزینهٔ (۱): پاسخ صحیح است و اثبات آن به صورت زیر است:

$$n = \underbrace{k(k+۱)}_{\text{حاصل‌ضرب دو عدد طبیعی متوالی}} \Rightarrow ۴n+۱ = ۴k(k+۱)+۱ = ۴k^۲+۴k+۱ = (۲k+۱)^۲$$

مثال نقض برای گزینه‌های دیگر:

گزینهٔ (۲): $n = ۱\times۲ = ۲ \Rightarrow ۲n+۴ = ۲(۲)+۴ = ۸$ ×

گزینهٔ (۳): $n = ۲\times۳ = ۶ \Rightarrow ۲n+۵ = ۲(۶)+۵ = ۱۷$ ×

گزینهٔ (۴): $n = ۲\times۳ = ۶ \Rightarrow ۴n+۸ = ۴(۶)+۸ = ۳۲$ ×

۲۷ کدام گزینه، مثال نقضی برای حکم «برای هر عدد طبیعی بزرگ‌تر از ۱ مانند n، عدد $۲^n - ۱$ اول است.» محسوب می‌شود؟

۱) ۷ ۲) ۹ ۳) ۳ ۴) ۵

Hint درستی حکم را برای هر کدام از گزینه‌ها بررسی کن تا مثال نقض را پیدا کنی.

پاسخ خیلی تشریحی می‌دانیم که مثال نقض، روشی در استدلال است که برای ردکردن یک حکم کلی به کار می‌رود، پس برای این سؤال عددی قابل قبول است که به ازای آن، عبارت $۲^n - ۱$ غیر اول باشد، پس هر یک از گزینه‌ها را بررسی می‌کنیم:

گزینهٔ (۱): $n = ۷ \Rightarrow ۲^۷ - ۱ = ۱۲۸ - ۱ = ۱۲۷$ اول ×

گزینهٔ (۲): $n = ۹ \Rightarrow ۲^۹ - ۱ = ۵۱۲ - ۱ = ۵۱۱ = ۷ \times ۷۳$ غیر اول

گزینهٔ (۳): $n = ۳ \Rightarrow ۲^۳ - ۱ = ۸ - ۱ = ۷$ اول ×

گزینهٔ (۴): $n = ۵ \Rightarrow ۲^۵ - ۱ = ۳۲ - ۱ = ۳۱$ اول ×

۲۸ به ازای چند مقدار x از مجموعهٔ $\{۱,۲,۳,۴,۵,۶\}$، عبارت $\frac{x^۲(x+۱)^۲}{۴}$ عددی زوج است؟

۱) ۱ ۲) ۲ ۳) ۳ ۴) ۴

پاسخ خیلی تشریحی هر یک از اعداد را بررسی می‌کنیم:

$x=۱ \Rightarrow \frac{۱\times ۴}{۴}=۱$ ×

$x=۲ \Rightarrow \frac{۴\times ۹}{۴}=۹$ ×

$x=۳ \Rightarrow \frac{۹\times ۱۶}{۴}=۳۶$ ✓

$x=۴ \Rightarrow \frac{۱۶\times ۲۵}{۴}=۱۰۰$ ✓

$x=۵ \Rightarrow \frac{۲۵\times ۳۶}{۴}=۲۲۵$ ×

$x=۶ \Rightarrow \frac{۳۶\times ۴۹}{۴}=۴۴۱$ ×

پس به ازای دو مقدار ۳ و ۴ عبارت زوج است؛ بنابراین گزینهٔ (۲) پاسخ است.

می‌توانیم با تحلیل نیز، این سؤال را حل کنیم. $\frac{x^۲(x+۱)^۲}{۴}$ باید مضرب ۲ باشد، پس $x^۲(x+۱)^۲=۸k$ در نتیجه $(x(x+۱))^۲=۸k$ است، یعنی مربع حاصل‌ضرب ۲ عدد متوالی باید حداقل ۳ عامل ۲ داشته باشد، پس خود عدد یا عدد بعدی آن باید حداقل دو عامل ۲ داشته باشند که مربع آن‌ها بتواند مضرب ۸ باشد؛ یعنی مثلاً ۴ چون ۲×۲ است می‌تواند قابل قبول باشد، اما ۶ چون ۲×۳ است و فقط یک عامل ۲ دارد قابل قبول نیست.

$$\frac{x^۲(x+۱)^۲}{۴}=۲k \Rightarrow x^۲(x+۱)^۲=۸k \Rightarrow (x(x+۱))^۲=۸k \Rightarrow \begin{cases} x=۴q \xrightarrow{q=۱} x=۴ \\ \text{یا} \\ x+۱=۴q \xrightarrow{q=۱} x=۳ \end{cases}$$

هندسه

۲۹ اگر **A**، **B** و **C** ماتریس‌های مربعی هم‌مرتبه باشند، آن‌گاه کدام گزینه همواره درست است؟

۱) $(AB)^2 = A^2B^2$

۲) $AB = AC \Rightarrow B = C$

۳) $AB = BA$

۴) $(AB)C = A(BC)$

درس Box

اگر A، B و C سه ماتریس و r و s دو عدد حقیقی باشند به طوری که ضرب‌های ماتریسی بین آن‌ها قابل انجام باشد، آن‌گاه:

۱) $(rA)\times(sB) = (rs)A\times B = A\times(rs)B = (rs)(A\times B)$

۲) در حالت کلی ضرب ماتریس‌ها خاصیت جابه‌جایی ندارد، یعنی $A\times B \neq B\times A$، مگر در حالت‌های خاص.

۳) خاصیت شرکت‌پذیری: $A\times(B\times C) = (A\times B)\times C$

۴) خاصیت توزیع‌پذیری (از راست و چپ):

$A\times(B+C) = A\times B + A\times C \quad , \quad (B+C)\times A = B\times A + C\times A$

۵) اگر $A = B$، آن‌گاه:

$A\times C = B\times C \quad , \quad C\times A = C\times B$

اما دقت کنید که از $A\times C = B\times C$ یا $C\times A = C\times B$ نمی‌توان نتیجه گرفت که $A = B$، یعنی ضرب ماتریس‌ها فاقد خاصیت حذفی است.

۶) ممکن است $A\times B = \bar{O}$ ولی A و B هیچ‌کدام ماتریس صفر نباشند.

پاسخ خیلی تشریحی ✔ گزینهٔ (۴) بیان‌کنندهٔ خاصیت شرکت‌پذیری ماتریس‌هاست؛ بنابراین در حالت کلی همواره صحیح است، اما در مورد صحیح‌بودن گزینه‌های دیگر نمی‌توان حکم کلی داد.

به نادرستی گزینه‌های (۲) و (۳) و درستی گزینهٔ (۴) در درس‌باکس اشاره شد، در مورد گزینهٔ (۱) دقت کنید که در حالت کلی $(AB)^2 = ABAB$ می‌باشد و تساوی $(AB)^2 = A^2B^2$ زمانی برقرار است که $AB = BA$ باشد.

۳۰ اگر $\begin{bmatrix} ۱ & ۱ & ۱ \\ ۲ & ۳ & ۴ \\ ۳ & ۵ & ۸ \end{bmatrix}\begin{bmatrix} ۴ & a & ۱ \\ -۴ & ۵ & -۲ \\ ۱ & -۲ & b \end{bmatrix}$ برابر ماتریس همانی باشد، آن‌گاه $a+b$ کدام است؟

۱) ۲ ۲) ۱− ۳) ۱ ۴) ۲−

درس Box

۱) ماتریس واحد (همانی)، نوعی ماتریس اسکالر است که درایه‌های واقع بر قطر اصلی آن، همگی ۱ هستند، ماتریس همانی از مرتبهٔ n با I_n نشان داده می‌شود، مثلاً $I_۳ = \begin{bmatrix} ۱ & ۰ & ۰ \\ ۰ & ۱ & ۰ \\ ۰ & ۰ & ۱ \end{bmatrix}$.

۲) دو ماتریس زمانی با هم برابرند که درایه‌های آن‌ها نظیربه‌نظیر با هم برابر باشند.

۳) درایهٔ سطر i ام و ستون j ام ماتریس AB از ضرب سطر i ام ماتریس A در ستون j ام ماتریس B به دست می‌آید.

پاسخ خیلی تشریحی **گام اول (محاسبهٔ حاصل‌ضرب ماتریس‌ها):** ماتریس‌ها را در هم ضرب می‌کنیم و سطر اول ماتریس حاصل‌ضرب را به دست می‌آوریم.

$$\begin{bmatrix} ۱ & ۱ & ۱ \\ ۲ & ۳ & ۴ \\ ۳ & ۵ & ۸ \end{bmatrix}\begin{bmatrix} ۴ & a & ۱ \\ -۴ & ۵ & -۲ \\ ۱ & -۲ & b \end{bmatrix} = \begin{bmatrix} ۱ & a+۳ & b-۱ \\ \boxed{\begin{matrix} ۰ & ۲a+۷ & ۴b-۴ \\ ۰ & ۳a+۹ & ۸b-۷ \end{matrix}} \end{bmatrix}$$

گام دوم (محاسبهٔ a و b):

از برابر قراردادن حاصل‌ضرب دو ماتریس که در گام اول به دست آوریم، با ماتریس همانی، داریم:

$$\begin{bmatrix} ۱ & a+۳ & b-۱ \\ \boxed{\begin{matrix} ۰ & ۲a+۷ & ۴b-۴ \\ ۰ & ۳a+۹ & ۸b-۷ \end{matrix}} \end{bmatrix} = \begin{bmatrix} ۱ & ۰ & ۰ \\ ۰ & ۱ & ۰ \\ ۰ & ۰ & ۱ \end{bmatrix} \Rightarrow \begin{cases} a+۳=۰ \Rightarrow a=-۳ \\ b-۱=۰ \Rightarrow b=۱ \end{cases} \Rightarrow a+b=-۲$$

www.konkur.in

۳۱ اگر $\mathbf{A}$ و $\mathbf{B}$ دو ماتریس ۲×۲ باشند به طوری که $\mathbf{BA}=\begin{bmatrix}۱&۲\\۳&۴\end{bmatrix}$، آن‌گاه مجموع درایه‌های غیرواقع بر قطر اصلی ماتریس $۲\mathbf{B}\begin{bmatrix}۱&-۲\\۳&۴\end{bmatrix}\mathbf{A}+\mathbf{B}\begin{bmatrix}۰&۴\\-۶&-۶\end{bmatrix}\mathbf{A}$ کدام است؟

مشاوره این سؤال، مشابه یکی از سؤالات کنکور اردیبهشت ۱۴۰۳ طراحی شده است.

۱) ۱۰ ۲) ۸ ۳) -۶ ۴) -۴

درس Box

ماتریس همانی (واحد) عضو خنثی در عمل ضرب ماتریس‌های مربعی است. اگر A یک ماتریس مربعی و I ماتریس همانی هم‌مرتبهٔ آن باشد، آن‌گاه داریم:

$$A\times I=I\times A=A$$

پاسخ خیلی تشریحی

گام اول (استفاده از خواص ضرب ماتریس‌ها برای ساده‌سازی عبارت): ابتدا توجه کنید که:

$$۲B\begin{bmatrix}۱&-۲\\۳&۴\end{bmatrix}A=B\times۲\begin{bmatrix}۱&-۲\\۳&۴\end{bmatrix}A=B\begin{bmatrix}۲&-۴\\۶&۸\end{bmatrix}A$$

از B (از چپ) و از A (از راست) فاکتور می‌گیریم. پس باید حاصل ماتریس زیر را به دست آوریم:

$$B\begin{bmatrix}۲&-۴\\۶&۸\end{bmatrix}A+B\begin{bmatrix}۰&۴\\-۶&-۶\end{bmatrix}A=B\left(\begin{bmatrix}۲&-۴\\۶&۸\end{bmatrix}+\begin{bmatrix}۰&۴\\-۶&-۶\end{bmatrix}\right)A=B\underbrace{\begin{bmatrix}۲&۰\\۰&۲\end{bmatrix}}_{۲I}A$$

گام دوم (محاسبهٔ ماتریس حاصل): طبق چیزی که در گام اول به دست آوردیم ماتریس مطلوب برابر زیر است و بنا بر خواص ضرب ماتریس‌ها داریم:

$$B\times۲I\times A=۲BA=۲\begin{bmatrix}۱&۲\\۳&۴\end{bmatrix}=\begin{bmatrix}۲&۴\\۶&۸\end{bmatrix}$$

و مجموع درایه‌های غیرواقع بر قطر اصلی آن برابر است با: $۴+۶=۱۰$

Telegram: @konkur_in

۳۲ اگر $A=[a_{ij}]_{۳\times۳}$ که در آن $a_{ij}=\begin{cases}-۱ & ; |i-j|>۱\\ ۰ & ; |i-j|=۱\\ ۱ & ; |i-j|<۱\end{cases}$، آن‌گاه مجموع درایه‌های ماتریس $A^۲$ کدام است؟

۱) ۱ ۲) ۲ ۳) ۳ ۴) صفر

مشاوره این سؤال، مشابه یکی از سؤالات امتحان نهایی خرداد ۱۴۰۳ طراحی شده است.

درس Box

نمایش ماتریس‌ها:

در حالت کلی اگر ماتریسی مانند A دارای m سطر و n ستون باشد، می‌نویسیم $A_{m\times n}$ و می‌خوانیم که ماتریس، یک ماتریس $m\times n$ (m در n) است.

اعداد داخل هر ماتریس، درایه‌های ماتریس نام دارند. به منظور مشخص‌کردن جایگاه هر درایه در ماتریس، از دو «اندیس» استفاده می‌کنیم. اندیس سمت چپ جای سطر و اندیس سمت راست جای ستون درایه را نشان می‌دهد.

در هر ماتریس، عدد جای‌گرفته در محل سطر iام و ستون jام را با a_{ij} نمایش می‌دهند، و به آن درایهٔ سطر iام و ستون jام می‌گویند:

$$\begin{array}{c} \\ \\ \\ \text{سطر } i\text{ام} \rightarrow \\ \\ \end{array}\begin{array}{c}\text{ستون } j\text{ام}\\ \downarrow\\ \begin{bmatrix} a_{۱۱} & a_{۱۲} & \cdots & a_{۱j} & \cdots & a_{۱n}\\ a_{۲۱} & a_{۲۲} & \cdots & a_{۲j} & \cdots & a_{۲n}\\ \vdots & \vdots & & \vdots & & \vdots\\ a_{i۱} & a_{i۲} & \cdots & a_{ij} & \cdots & a_{in}\\ \vdots & \vdots & & \vdots & & \vdots\\ a_{m۱} & a_{m۲} & \cdots & a_{mj} & \cdots & a_{mn}\end{bmatrix}_{m\times n}\end{array}$$

نکته اگر A یک ماتریس $m\times n$ و a_{ij} درایه‌ای از این ماتریس باشد، مسلم است که i و j در محدودهٔ زیر تغییر می‌کنند:

$$\begin{cases}۱\le i\le m\\ ۱\le j\le n\end{cases}$$

پاسخ خیلی تشریحی

گام اول (یافتن ماتریس A): طبق روابطی که برای درایه‌های ماتریس A در صورت سؤال گفته شد، ماتریس A را می‌نویسیم. این ماتریس دارای سه سطر و سه ستون است و نمایش آن به صورت زیر است:

$$A_{۳\times۳}=\begin{bmatrix} a_{۱۱} & a_{۱۲} & a_{۱۳}\\ a_{۲۱} & a_{۲۲} & a_{۲۳}\\ a_{۳۱} & a_{۳۲} & a_{۳۳}\end{bmatrix}$$

طبق الگویی که برای تعریف هر درایهٔ ماتریس معین شده، ماتریس A به صورت زیر است:

$$A=\begin{bmatrix} ۱ & ۰ & -۱\\ ۰ & ۱ & ۰\\ -۱ & ۰ & ۱\end{bmatrix}$$

گام دوم (محاسبهٔ $A^۲$): ماتریس A را به دست آوردیم، حالا آن را در خودش ضرب می‌کنیم و ماتریس $A^۲$ را به دست می‌آوریم.

$$A^۲=A\times A=\begin{bmatrix} ۱ & ۰ & -۱\\ ۰ & ۱ & ۰\\ -۱ & ۰ & ۱\end{bmatrix}\times\begin{bmatrix} ۱ & ۰ & -۱\\ ۰ & ۱ & ۰\\ -۱ & ۰ & ۱\end{bmatrix}=\begin{bmatrix} ۲ & ۰ & -۲\\ ۰ & ۱ & ۰\\ -۲ & ۰ & ۲\end{bmatrix}$$

گام سوم (محاسبهٔ خواستهٔ سؤال): مجموع درایه‌های ماتریس $A^۲$ را به دست می‌آوریم.

$$۲+(-۲)+۱+(-۲)+۲=۱$$

www.konkur.in

۳۳ اگر $A=\begin{bmatrix}0 & -1\\ 1 & 2\end{bmatrix}$، آن‌گاه ماتریس A^4-A^3، برابر با کدام است؟

۱) $A-I$

۲) $2(A+I)$

۳) $2A+I$

۴) $2A-I$

مشاوره یادگرفتن رابطهٔ کیلی همیلتون که در درس‌باکس آن را گفته‌ایم، در حل بعضی از سؤال‌ها خیلی کمکمان می‌کند، حتماً این رابطه را یاد بگیرید.

درس Box

رابطهٔ کیلی همیلتون

هر ماتریس ۲×۲ مانند $A=\begin{bmatrix}a & b\\ c & d\end{bmatrix}$ در معادلهٔ روبه‌رو صدق می‌کند: $A^2-(a+d)A+(ad-bc)I=\bar{O}$

به این معادله، معادلهٔ کیلی ـ همیلتون یا معادلهٔ مشخصهٔ ماتریس می‌گویند. حفظ‌کردن این معادله خالی از لطف نیست. هرگاه $A^2, A^3, A^4, \ldots$ را برحسب A و I خواستند از این معادله استفاده کنید.

پاسخ خیلی تشریحی

این سؤال را به ۲ روش می‌توانیم حل کنیم، روش اول به توان رساندن ماتریس A و محاسبهٔ ماتریس A^4 و A^3 است و روش دوم استفاده از معادلهٔ کیلی همیلتون برای یافتن ماتریس A^2 است.

گام اول (محاسبهٔ ماتریس A^4 و A^3): ابتدا ماتریس A^2 را محاسبه می‌کنیم و پس از آن A^4 و A^3 را به دست می‌آوریم.

$$A^2=\begin{bmatrix}0 & -1\\ 1 & 2\end{bmatrix}\begin{bmatrix}0 & -1\\ 1 & 2\end{bmatrix}=\begin{bmatrix}-1 & -2\\ 2 & 3\end{bmatrix}$$

$$A^4=A^2\times A^2=\begin{bmatrix}-1 & -2\\ 2 & 3\end{bmatrix}\begin{bmatrix}-1 & -2\\ 2 & 3\end{bmatrix}=\begin{bmatrix}-3 & -4\\ 4 & 5\end{bmatrix}$$

$$A^3=A^2\times A=\begin{bmatrix}-1 & -2\\ 2 & 3\end{bmatrix}\begin{bmatrix}0 & -1\\ 1 & 2\end{bmatrix}=\begin{bmatrix}-2 & -3\\ 3 & 4\end{bmatrix}$$

گام دوم (محاسبهٔ خواستهٔ سؤال):

$$A^4-A^3=\begin{bmatrix}-3 & -4\\ 4 & 5\end{bmatrix}-\begin{bmatrix}-2 & -3\\ 3 & 4\end{bmatrix}=\begin{bmatrix}-1 & -1\\ 1 & 1\end{bmatrix}$$

با توجه به گزینه‌ها، حاصل A^4-A^3 برابر $(A-I)$ است، زیرا:

$$A-I=\begin{bmatrix}0 & -1\\ 1 & 2\end{bmatrix}-\begin{bmatrix}1 & 0\\ 0 & 1\end{bmatrix}=\begin{bmatrix}-1 & -1\\ 1 & 1\end{bmatrix}$$

یه‌جور دیگه

گام اول (محاسبهٔ A^2، A^3 و A^4 با استفاده از معادلهٔ کیلی همیلتون):

$$A=\begin{bmatrix}a & b\\ c & d\end{bmatrix}\Rightarrow A^2=(a+d)A-(ad-bc)I\xrightarrow{\text{در این سؤال}}A^2=2A-I$$

$$\xrightarrow{\times A}A^3=2A^2-A\xrightarrow{\times A}A^4=2A^3-A^2$$

گام دوم (محاسبهٔ خواستهٔ سؤال): حالا عبارت خواستهٔ سؤال را با استفاده از روابط به‌دست‌آمده در گام اول به دست می‌آوریم. در مرحلهٔ اول A^4، در مرحلهٔ دوم A^3 و در مرحلهٔ آخر A^2 را جای‌گذاری می‌کنیم.

$$A^4-A^3=(2A^3-A^2)-A^3=A^3-A^2=(2A^2-A)-A^2=A^2-A=(2A-I)-A=A-I$$

Telegram: @konkur_in

۳۴ فرض کنید $A=[a_{ij}]_{۳\times۳}=\begin{bmatrix}۱&۰&-۱\\۲&۳&-۲\\۳&-۲&-۳\end{bmatrix}\begin{bmatrix}\log۲&-۲&۰\\۳&۱&-۱\\-\log۵&-۱&۲\end{bmatrix}$. اگر $B=\begin{bmatrix}a_{۱۲}&a_{۲۲}&a_{۲۳}\\a_{۱۱}&a_{۲۱}&a_{۳۱}\\a_{۳۲}&a_{۳۳}&a_{۱۳}\end{bmatrix}\begin{bmatrix}-۱&۹&-۸\\۳&۴&۵\\-۲&۰&-۶\end{bmatrix}$ باشد، مجموع درایه‌های سطر دوم ماتریس B کدام است؟

۱) ۱۵۶ ۲) ۸۴ ۳) ۱۷ ۴) ۶۱-

مشاوره برای حل این سؤال، علاوه بر ویژگی‌های ماتریس‌ها، باید ویژگی‌های لگاریتم را هم بدانید. سابقهٔ طرح چنین سؤال‌هایی را در کنکور هم داریم.

درس Box

۱) می‌دانیم اگر $a,b,c\in\mathbb{R}^+, c\neq۱$، آن‌گاه $\log_c ab=\log_c a+\log_c b$؛ بنابراین $\log۵+\log۲=\log۱۰=۱$.

۲) فرض کنید A، B و C ماتریس‌هایی باشند، به طوری که $C=AB$، آن‌گاه:

الف) درایهٔ سطر i اُم و ستون j اُم ماتریس C از ضرب سطر i اُم A در ستون j اُم B به دست می‌آید.

ب) سطر i اُم ماتریس C برابر است با حاصل‌ضرب سطر i اُم ماتریس A در ماتریس B.

پ) ستون j اُم ماتریس C برابر است با حاصل‌ضرب ماتریس A در ستون j اُم ماتریس B.

پاسخ خیلی تشریحی

گام اول (تحلیل سؤال): مطلوب سؤال مجموع درایه‌های سطر دوم ماتریس B است؛ بنابراین طبق درس‌باکس باید حاصل‌ضرب سطر دوم ماتریس $\begin{bmatrix}a_{۱۲}&a_{۲۲}&a_{۲۳}\\a_{۱۱}&a_{۲۱}&a_{۳۱}\\a_{۳۲}&a_{۳۳}&a_{۱۳}\end{bmatrix}$ را در ماتریس $\begin{bmatrix}-۱&۹&-۸\\۳&۴&۵\\-۲&۰&۶\end{bmatrix}$ به دست بیاوریم.

گام دوم (محاسبهٔ ستون اول ماتریس A): سطر دوم ماتریس $\begin{bmatrix}a_{۱۲}&a_{۲۲}&a_{۲۳}\\a_{۱۱}&a_{۲۱}&a_{۳۱}\\a_{۳۲}&a_{۳۳}&a_{۱۳}\end{bmatrix}$، درواقع ستون اول ماتریس A است و برای به دست آوردن آن، ماتریس $\begin{bmatrix}۱&۰&-۱\\۲&۳&-۲\\۳&-۲&-۳\end{bmatrix}$ را در ستون اول $\begin{bmatrix}\log۲&-۲&۰\\۳&۱&-۱\\-\log۵&-۱&۲\end{bmatrix}$ ضرب می‌کنیم.

$$\begin{bmatrix}a_{۱۱}\\a_{۲۱}\\a_{۳۱}\end{bmatrix}=\begin{bmatrix}۱&۰&-۱\\۲&۳&-۲\\۳&-۲&-۳\end{bmatrix}\times\begin{bmatrix}\log۲\\۳\\-\log۵\end{bmatrix}=\begin{bmatrix}۱\\۱۱\\-۳\end{bmatrix}$$

گام سوم (محاسبهٔ سطر دوم ماتریس B): سطر دوم ماتریس B را به صورت زیر به دست می‌آوریم:

$$\begin{bmatrix}a_{۱۱}&a_{۲۱}&a_{۳۱}\end{bmatrix}\times\begin{bmatrix}-۱&۹&-۸\\۳&۴&۵\\-۲&۰&-۶\end{bmatrix}=\begin{bmatrix}۱&۱۱&-۳\end{bmatrix}\times\begin{bmatrix}-۱&۹&-۸\\۳&۴&۵\\-۲&۰&-۶\end{bmatrix}=\begin{bmatrix}۳۸&۵۳&۶۵\end{bmatrix}$$

و بنابراین مجموع درایه‌های سطر دوم این ماتریس برابر است با: $۳۸+۵۳+۶۵=۱۵۶$

۳۵ ماتریس‌های $B=\begin{bmatrix}۲ & ۱\\ ۶ & ۳\end{bmatrix}$ و $C=\begin{bmatrix}۵ & ۳\\ -۱۰ & -۶\end{bmatrix}$ مفروض‌اند. اگر $A(A-I)=BC-I$ باشد، ماتریس $A^{۲۲}+A$ برابر کدام است؟

۱) CB ۲) $B-C$ ۳) I ۴) $\bar{O}$

درس Box

۱) به ماتریسی که همهٔ درایه‌های آن صفر باشد، ماتریس صفر گفته می‌شود. ماتریس صفر در هر ماتریس دیگری ضرب شود، حاصل آن یک ماتریس صفر می‌شود.

۲) ماتریس I به هر توانی که برسد، برابر I است. $\forall n\in N\ :\ I^n=I$

۳) برای ماتریس دلخواه مربعی A و ماتریس I (هم مرتبه با A)، اتحادهای جبری برقرار است، مثلا:

$$(A+I)(A^۲-A+I)=A^۳+I^۳=A^۳+I$$

پاسخ خیلی تشریحی

گام اول (محاسبهٔ ماتریس BC):

$$BC=\begin{bmatrix}۲ & ۱\\ ۶ & ۳\end{bmatrix}\begin{bmatrix}۵ & ۳\\ -۱۰ & -۶\end{bmatrix}=\begin{bmatrix}۰ & ۰\\ ۰ & ۰\end{bmatrix}=\bar{O}$$

گام دوم (محاسبهٔ ماتریس $A^۳$): ماتریس BC را به دست آوردیم. حالا از فرض مسئله استفاده می‌کنیم تا ماتریس $A^۳$ را به دست بیاوریم.

$$A(A-I)=BC-I \Rightarrow A^۲-A=\bar{O}-I$$
$$\Rightarrow A^۲-A+I=\bar{O}$$

دو طرف تساوی را از چپ در $A+I$ ضرب می‌کنیم تا ماتریس $A^۳$ را بسازیم:

$$(A+I)(A^۲-A+I)=(A+I)\bar{O}$$
$$A^۳+I=\bar{O} \Rightarrow A^۳=-I$$

گام سوم (محاسبهٔ خواستهٔ سؤال):

$$A^{۲۲}=A\times A^{۲۱}=A(A^۳)^۷=A\times(-I)^۷$$
$$=A\times(-۱)^۷I^۷=-A$$

بنابراین خواستهٔ سؤال برابر است با:

$$A^{۲۲}+A=-A+A=\bar{O}$$

۳۶ خط **d** و نقطهٔ **A** به فاصلهٔ ۲ از آن در یک صفحه قرار دارند. چند نقطه در این صفحه وجود دارد که از نقطهٔ **A** به فاصلهٔ ۲ و از خط **d** به فاصلهٔ ۱ باشد؟

۱) هیچ ۲) یک ۳) دو ۴) چهار

درس Box

مجموعه نقاط با فاصلهٔ ثابت از یک نقطه:

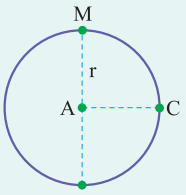

مجموعه نقاطی از صفحه که از نقطهٔ ثابت A به فاصلهٔ r باشند، روی دایره‌ای به مرکز A و شعاع r قرار می‌گیرند.

پس برای ترسیم مجموعه نقاطی مانند M که در ویژگی $AM = r$ صدق می‌کنند، باید دایره‌ای به مرکز A و شعاع r رسم کنیم.

مجموعه نقاط با فاصلهٔ ثابت از یک خط:

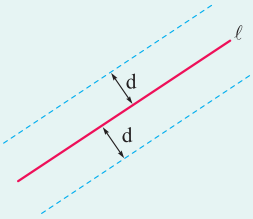

نقاطی از صفحه که به فاصلهٔ d از خط ℓ قرار داشته باشند، روی دو خط موازی ℓ و در دو طرف آن هستند:

پاسخ خیلی تشریحی

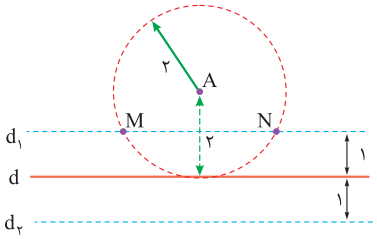

گام اول (رسم شکل): تمام نقاطی از صفحه که از نقطهٔ A به فاصلهٔ ۲ باشند روی دایره‌ای به مرکز A و شعاع ۲ واقع هستند و تمام نقاطی از صفحه که از خط d به فاصلهٔ ۱ هستند، دو خط موازی با آن و در طرفین آن یعنی d_1 و d_2 هستند. بنابراین شکل مورد نظر به صورت مقابل است:

گام دوم (پیداکردن نقاط برخورد): با توجه به شکل متوجه می‌شویم که دایره و دو خط موازی d_1 و d_2 در ۲ نقطه مشترک‌اند. پس دو نقطه وجود دارد که از نقطهٔ A به فاصلهٔ ۲ و از خط d به فاصلهٔ ۱ باشد.

۳۷ در مثلث قائم‌الزاویهٔ **ABC** که **AC > AB**، از نقطهٔ **M** وسط وتر **BC**، خطی عمود بر آن رسم می‌کنیم تا ضلع **AC** را در **N** قطع کند. اگر **AN = MN**، آن‌گاه زاویهٔ **BNC** چند برابر اندازهٔ زاویهٔ **C** است؟

۱) ۲/۵ ۲) ۳ ۳) ۳/۵ ۴) ۴

Hint MN عمودمنصف BC و BN نیمساز زاویهٔ B است.

درس Box

۱)

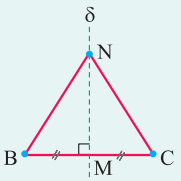

هر نقطه روی عمودمنصف یک پاره‌خط، از دو سر آن پاره‌خط به یک فاصله است و بالعکس؛ یعنی اگر در شکل مقابل خط δ عمودمنصف BC باشد، آن‌گاه:

$$N \in \delta \Leftrightarrow NB = NC$$

۲)

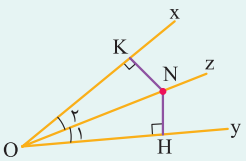

هر نقطه واقع بر نیمساز یک زاویه، از دو ضلع آن زاویه به یک فاصله است و بالعکس؛ یعنی در شکل مقابل، داریم:

آن‌گاه:

$$\hat{O}_1 = \hat{O}_2 \Leftrightarrow NH = NK$$

۳) مجموعهٔ زاویه‌های داخلی هر مثلث، 180° است.

پاسخ خیلی تشریحی

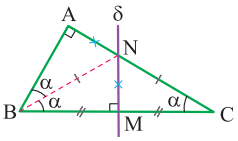

گام اول (رسم شکل مناسب و تحلیل سؤال): مطابق شکل، خط δ عمودمنصف BC است، پس NB = NC، یعنی مثلث NBC مثلث متساوی‌الساقین است، پس در نظر می‌گیریم $N\hat{B}C = \hat{C} = \alpha$.

گام دوم (استفاده از خاصیت نیمساز):

طبق فرض سؤال NM = AN، پس N بر نیمساز زاویهٔ ABC واقع است، پس $A\hat{B}N = N\hat{B}C = \alpha$، در نتیجه $A\hat{B}C = 2\alpha$.

گام سوم (یافتن پاسخ سؤال):

در مثلث ABC، داریم:

$$\hat{A} + \hat{B} + \hat{C} = 180^\circ \Rightarrow 90^\circ + 2\alpha + \alpha = 180^\circ \Rightarrow \alpha = 30^\circ$$

حالا اگر مجموع زاویه‌های داخلی مثلث NBC را برابر با 180° قرار دهیم، داریم:

$$B\hat{N}C + \alpha + \alpha = 180^\circ \xrightarrow{\alpha = 30^\circ} B\hat{N}C = 120^\circ$$

پس: $\frac{B\hat{N}C}{\hat{C}} = \frac{120^\circ}{30^\circ} = 4$.

۳۸

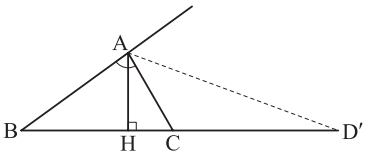

مطابق شکل، $B\hat{A}C = ۱۲۰^\circ$ و $\hat{B} = ۲۰^\circ$ است. اگر AD' نیمساز زاویهٔ خارجی A در مثلث ABC باشد، زاویهٔ $H\hat{A}D'$ کدام است؟

۱) ۶۰°

۲) ۷۰°

۳) ۷۵°

۴) ۸۰°

درس Box مجموع زاویه‌های داخلی هر مثلث ۱۸۰° است.

پاسخ خیلی تشریحی خواستهٔ سؤال زاویهٔ $H\hat{A}D'$ یعنی $\hat{A}_۲ + \hat{A}_۳$ است؛ پس ابتدا $\hat{A}_۲$ و سپس $\hat{A}_۳$ را به دست می‌آوریم.

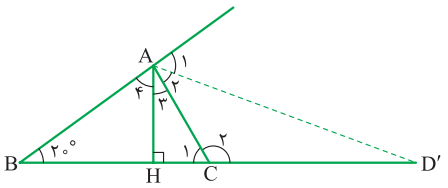

گام اول (محاسبهٔ $\hat{A}_۲$): $\hat{A}_۲ + \hat{A}_۱$ زاویهٔ خارجی $B\hat{A}C$ است. پس داریم:

$$\underbrace{B\hat{A}C}_{۱۲۰^\circ} + \hat{A}_۱ + \hat{A}_۲ = ۱۸۰^\circ \Rightarrow \hat{A}_۱ + \hat{A}_۲ = ۱۸۰^\circ - ۱۲۰^\circ \Rightarrow \hat{A}_۱ + \hat{A}_۲ = ۶۰^\circ$$

از طرفی طبق فرض می‌دانیم AD' نیمساز است، پس $\hat{A}_۱ = \hat{A}_۲ = \frac{۶۰^\circ}{۲} = ۳۰^\circ$.

گام دوم (محاسبهٔ $\hat{A}_۳$): برای محاسبهٔ زاویهٔ $\hat{A}_۳$ ابتدا باید زاویهٔ $\hat{C}_۱$ را به دست بیاوریم. در مثلث ABC زوایای $\hat{A}$ و $\hat{B}$ به ترتیب ۱۲۰° و ۲۰° هستند، پس زاویهٔ $\hat{C}_۱$ برابر است با:

$$\underbrace{B\hat{A}C}_{۱۲۰^\circ} + \underbrace{\hat{B}}_{۲۰^\circ} + \hat{C}_۱ = ۱۸۰^\circ \Rightarrow \hat{C}_۱ = ۱۸۰^\circ - ۱۴۰^\circ = ۴۰^\circ$$

هم‌چنین در مثلث HAC، $\hat{H} = ۹۰^\circ$ و $\hat{C}_۱ = ۴۰^\circ$. حالا $\hat{A}_۳$ را به دست می‌آوریم:

$$\hat{A}_۳ = ۱۸۰^\circ - (۴۰^\circ + ۹۰^\circ) = ۵۰^\circ$$

گام سوم (محاسبهٔ $H\hat{A}D'$):

$$H\hat{A}D' = \hat{A}_۳ + \hat{A}_۲ = ۵۰^\circ + ۳۰^\circ = ۸۰^\circ$$

۳۹ نیمسازهای داخلی مثلث **ABC** در نقطهٔ **O** همرس هستند. اگر **AB > AC**، آن‌گاه کدام گزینه ممکن است نادرست باشد؟

۱) $BC > OA$
۲) $BC > OC$
۳) $BC > OB$
۴) $OB > OC$

درس Box

قضیهٔ ضلع برتر و زاویهٔ برتر

۱)

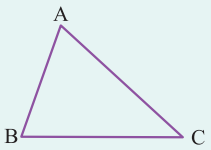

در مثلث ABC اگر $\hat{B} > \hat{C}$، آن‌گاه $AC > AB$ و بالعکس.

$$\hat{B} > \hat{C} \Leftrightarrow AC > AB$$

۲)

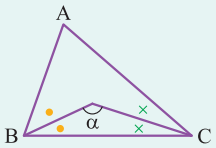

در مثلث ABC، زاویهٔ منفرجهٔ بین نیمسازهای دو زاویهٔ B و C برابر است با:

$$\alpha = ۹۰^\circ + \frac{\hat{A}}{۲}$$

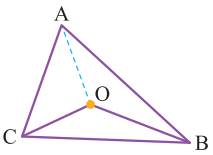

پاسخ خیلی تشریحی شکل مناسب را رسم می‌کنیم. طبق درس‌باکس داریم:

$$AB > AC \Rightarrow \hat{C} > \hat{B} \Rightarrow \frac{\hat{C}}{۲} > \frac{\hat{B}}{۲} \xrightarrow{\overset{\Delta}{OBC}} OB > OC$$

از طرفی می‌دانیم در مثلث BOC، زاویهٔ $B\hat{O}C$ برابر است با $۹۰^\circ + \frac{\hat{A}}{۲}$، پس این زاویه قطعاً منفرجه است؛ پس از دو زاویهٔ دیگر این مثلث بزرگ‌تر است و داریم:

$$BC > OB \quad و \quad BC > OC$$

پس گزینه‌های (۲)، (۳) و (۴) همواره صحیح هستند، ولی نامساوی گزینهٔ (۱) با توجه به شکل مثلث ممکن است درست یا نادرست باشد.

۴۰ در مثلثی که طول اضلاع آن اعداد طبیعی است، یک ضلع چهار برابر ضلع دیگر و طول ضلع سوم برابر ۲۹ است. مجموع کم‌ترین و بیشترین مقدار ممکن برای محیط این مثلث کدام است؟

۱) ۹۹ ۲) ۱۰۱ ۳) ۱۲۸ ۴) ۱۳۳

درس Box

نامساوی مثلثی

$|b-c|<a<b+c$

طول هر ضلع مثلث، از مجموع طول‌های دو ضلع دیگر کم‌تر و از قدرمطلق تفاضل طول‌های دو ضلع دیگر بیشتر است.

پاسخ خیلی تشریحی

گام اول (محاسبهٔ مقادیر ممکن برای اضلاع اول و دوم): اگر طول یک ضلع این مثلث را x را بگیریم، طول اضلاع این مثلث x، ۴x و ۲۹ است، بنابراین طبق قضیهٔ نامساوی مثلثی داریم:

$$|۴x-x|<۲۹<۴x+x \xrightarrow{x>۰} ۳x<۲۹<۵x \Rightarrow \begin{cases} ۳x<۲۹ \Rightarrow x<\frac{۲۹}{۳} \\ ۲۹<۵x \Rightarrow x>\frac{۲۹}{۵} \end{cases} \xrightarrow{\text{اشتراک}} \frac{۲۹}{۵}<x<\frac{۲۹}{۳}$$

با توجه به آن‌که $\frac{۲۹}{۵}=۵/۸$ و $\frac{۲۹}{۳}\simeq ۹/۶۷$، برای x که در صورت سؤال گفته‌شده عددی طبیعی است، می‌توان ۶، ۷، ۸ و ۹ را در نظر گرفت.

گام دوم (محاسبهٔ کم‌ترین و بیشترین مقدار برای محیط):

$$\left.\begin{array}{l} \text{کم‌ترین محیط}: x=۶ \Rightarrow ۶+۲۴+۲۹=۵۹ \\ \text{بیشترین محیط}: x=۹ \Rightarrow ۹+۳۶+۲۹=۷۴ \end{array}\right\} \Rightarrow \text{مجموع}=۱۳۳$$

Telegram: @konkur_in

فیزیک دوازدهم

۴۱ متحرکی با سرعت ثابت در راستای محور x در حال حرکت است. اگر بردار مکان متحرک در دو لحظهٔ $t_1 = 2s$ و $t_2 = 5s$ به ترتیب برابر $(9m)\vec{i}$ و $(-3m)\vec{i}$ باشد، معادلهٔ مکان ـ زمان متحرک در SI کدام است؟

۱) $x = -2t + 13$
۲) $x = -2t + 17$
۳) $x = -4t + 13$
۴) $x = -4t + 17$

مشاوره این تست، مشابه یکی از سؤالات کنکور تجربی در نوبت اول ۱۴۰۳ است. فکر نکنید که همهٔ سؤال‌های کنکور باید عجیب و غریب یا سخت باشند.

درس Box

۱) رابطهٔ سرعت متوسط در حرکت روی محور x به صورت زیر است:

$$v_{av} = \frac{\Delta x}{\Delta t} = \frac{x_2 - x_1}{t_2 - t_1}$$

v_{av}: سرعت متوسط (m/s)

Δx: جابه‌جایی (m)

x_1: مکان متحرک در لحظهٔ t_1 (m)

x_2: مکان متحرک در لحظهٔ t_2 (m)

نکته در حرکت با سرعت ثابت، سرعت لحظه‌ای (v) و سرعت متوسط (v_{av}) برابر هستند.

۲) معادلهٔ مکان ـ زمان در حرکت با سرعت ثابت به صورت روبه‌رو است: $x = vt + x_0$

x: مکان متحرک در لحظهٔ t (m)

x_0: مکان اولیه یا مکان متحرک در لحظهٔ $t = 0$ (m)

v: سرعت متحرک (m/s)

t: زمان (s)

پاسخ خیلی تشریحی

گام اول: با استفاده از رابطهٔ سرعت متوسط، سرعت متحرک را به دست می‌آوریم:

$$v = v_{av} = \frac{\Delta x}{\Delta t} = \frac{x_2 - x_1}{t_2 - t_1} \xrightarrow[t_2=5s,\ t_1=2s]{x_2=-3m,\ x_1=9m} v = \frac{-3-9}{5-2} = -4\ m/s$$

گام دوم: زمان و مکان متحرک در یکی از لحظه‌های داده‌شده را در معادلهٔ مکان ـ زمان حرکت با سرعت ثابت قرار می‌دهیم و مکان اولیه (x_0) را حساب می‌کنیم:

$$x = vt + x_0 \xrightarrow[x_1=9m,\ t_1=2s]{v=-4\ m/s} 9 = -4 \times 2 + x_0 \Rightarrow x_0 = 17m$$

بنابراین معادلهٔ مکان ـ زمان در SI به صورت $x = -4t + 17$ بوده و گزینهٔ (۴) درست است.

تیزبازی در معادلهٔ مکان ـ زمان، با جای‌گذاری لحظهٔ $t_1 = 2\ s$ باید $x_1 = 9\ m$ و با جای‌گذاری $t_2 = 5\ s$ باید $x_2 = -3\ m$ به دست آید که این اتفاق فقط با معادلهٔ بیان‌شده در گزینهٔ (۴) حاصل می‌شود.

۴۲

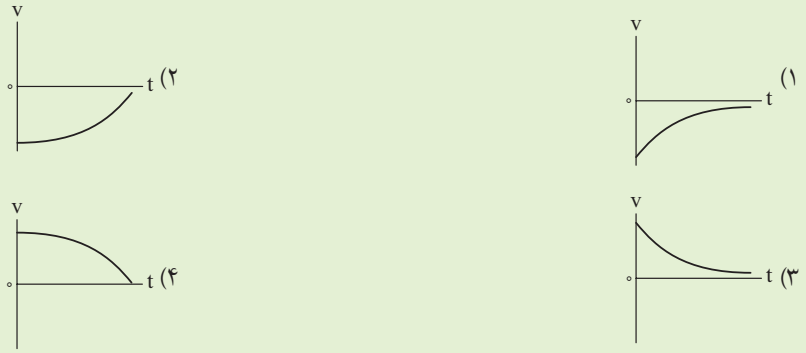

جسمی در خلاف جهت محور x حرکت می‌کند. اندازهٔ شتاب جسم در حال افزایش و تندی آن در حال کاهش است. نمودار سرعت ـ زمان این جسم به صورت کدام‌یک از شکل‌های زیر می‌تواند باشد؟

مشاوره در تمام کنکورهای ریاضی و تجربی سه سال اخیر، حداقل یکی از تست‌های فیزیک از نمودارهای حرکت‌شناسی مطرح شده است. ویژگی‌های هر یک از این نمودارها را به خوبی یاد بگیرید.

درس Box

۱) اگر حرکت متحرک در جهت محور x باشد، سرعت آن مثبت است و اگر حرکت متحرک در خلاف جهت محور x باشد، سرعت آن منفی است.

۲) شتاب در هر لحظهٔ دلخواه t، برابر شیب خط مماس بر نمودار سرعت ـ زمان در آن لحظه است.

پاسخ خیلی تشریحی

گام اول: از آن‌جا که جسم در خلاف جهت محور x حرکت می‌کند، سرعت آن منفی است. یعنی باید نمودار سرعت ـ زمان در زیر محور t قرار گیرد؛ بنابراین گزینه‌های (۳) و (۴) رد می‌شوند.

گام دوم: اندازهٔ شتاب جسم، با قدرمطلق شیب خط مماس بر نمودار سرعت ـ زمان برابر است. شیب خط مماس بر نمودار در گزینهٔ (۱) در حال کاهش و در گزینهٔ (۲) در حال افزایش است؛ بنابراین گزینهٔ (۲) درست است.

نکته وقتی تندی در حال کاهش است، نمودار $v-t$ به طرف محور t نزدیک می‌شود. این موضوع در هر چهار گزینه وجود دارد.

۴۳

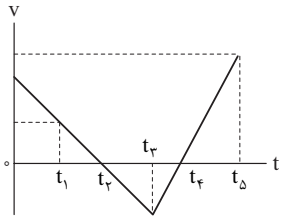

نمودار سرعت ـ زمان متحرکی که در راستای محور x حرکت می‌کند، به شکل مقابل است.

کدام‌یک از عبارت‌های زیر دربارهٔ این متحرک درست است؟

الف) در بازهٔ زمانی t_1 تا t_5، شتاب متوسط متحرک در جهت محور x است.

ب) در بازهٔ زمانی t_3 تا t_4، تندی متحرک در حال افزایش است.

پ) در لحظه‌های t_2 و t_4، جهت بردار مکان متحرک تغییر می‌کند.

ت) اندازهٔ شتاب متحرک در لحظهٔ t_4، بزرگ‌تر از اندازهٔ شتاب متوسط آن در بازهٔ زمانی t_2 تا t_5 است.

۱) الف و پ
۲) الف و ت
۳) ب و پ
۴) ب و ت

درس Box

۱) شتاب متوسط بین دو لحظه، برابر شیب خطی است که نمودار سرعت ـ زمان را در آن دو لحظه قطع می‌کند.

۲) هرگاه نمودار سرعت ـ زمان محور t را قطع کند و امتداد یابد، یعنی سرعت متحرک صفر شده و جهت حرکت عوض می‌شود.

۳) بردار مکان متحرک در لحظه‌ای تغییر می‌کند که متحرک از مبدأ مکان ($x = 0$) بگذرد، یعنی علامت مکان (x) عوض شود.

پاسخ خیلی تشریحی

درستی یا نادرستی موارد «الف» تا «ت» را به ترتیب بررسی می‌کنیم:

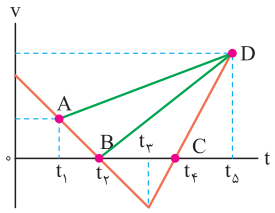

عبارت «الف»: شیب پاره‌خط AD شتاب متوسط متحرک در بازهٔ زمانی t_1 تا t_5 را نشان می‌دهد. مطابق شکل، شیب این پاره‌خط مثبت است. یعنی شتاب متوسط متحرک در بازهٔ زمانی فوق، در جهت محور x بوده و مورد «الف» درست است.

عبارت «ب»: در بازهٔ زمانی t_3 تا t_4، نمودار سرعت ـ زمان به محور t نزدیک می‌شود، پس تندی در حال کاهش بوده و مورد «ب» نادرست است.

عبارت «پ»: در لحظه‌های t_2 و t_4، سرعت متحرک صفر شده و جهت حرکت عوض می‌شود، اما الزاماً متحرک از مبدأ مکان نمی‌گذرد؛ بنابراین الزاماً جهت بردار مکان تغییر نمی‌کند و مورد «پ» نادرست است.

عبارت «ت»: اندازهٔ شتاب متحرک در لحظهٔ t_4 با شیب پاره‌خط CD برابر است. اندازهٔ شتاب متوسط در بازهٔ زمانی t_2 تا t_5 نیز برابر با شیب پاره‌خط BD است. با توجه به نمودار، شیب پاره‌خط CD از شیب پاره‌خط BD بزرگ‌تر بوده و مورد «ت» درست است.

Telegram: @konkur_in

۴۴

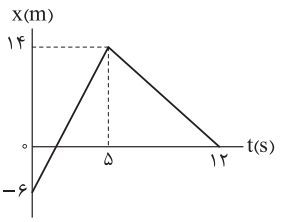

نمودار مکان ـ زمان متحرکی که در راستای محور x حرکت می‌کند، به شکل زیر است. اگر در بازهٔ زمانی $t_1 = ۰$ تا t_2، تندی متوسط متحرک برابر $۳\ m/s$ باشد، در همین بازهٔ زمانی شتاب متوسط متحرک بر حسب متر بر مربع ثانیه کدام است؟

۱) $۰/۲\vec{i}$

۲) $-۰/۲\vec{i}$

۳) $۰/۶\vec{i}$

۴) $-۰/۶\vec{i}$

Hint ابتدا مشخص کنید که t_2 در کدام‌یک از بازه‌های زمانی $۰\ s$ تا $۵\ s$ و $۵\ s$ تا $۱۲\ s$ قرار دارد و مقدار t_2 را حساب کنید. سپس سرعت متحرک در هر یک از دو بازهٔ زمانی فوق را پیدا کنید و با استفاده از آن‌ها، شتاب متوسط در بازهٔ زمانی t_1 تا t_2 را به دست آورید.

درس Box

۱) شرط تساوی تندی متوسط و اندازهٔ سرعت متوسط در یک بازهٔ زمانی معین آن است که مسافت و جابه‌جایی در آن بازه، برابر باشند؛ یعنی متحرک فقط در یک جهت حرکت کند.

۲) وقتی سرعت متحرک ثابت است، سرعت لحظه‌ای و سرعت متوسط آن برابرند.

پاسخ خیلی تشریحی

گام اول: در بازهٔ زمانی $۰\ s$ تا $۵\ s$ سرعت متحرک (v_1) ثابت است و داریم:

$$v_{av} = \frac{\Delta x}{\Delta t} \Rightarrow v_1 = \frac{۱۴-(-۶)}{۵-۰} = \frac{۲۰}{۵} = ۴\ m/s$$

از طرفی چون در بازهٔ زمانی فوق، تغییر جهت نداریم، تندی متوسط و سرعت متوسط برابر هستند:

$$s_{av} = v_{av} = v_1 = ۴\ m/s$$

بنابراین تندی متوسط در بازهٔ زمانی $۰\ s$ تا $۵\ s$ نمی‌تواند $۳\ m/s$ باشد. به عبارت دیگر، لحظهٔ t_2 در بازهٔ زمانی $۵s$ تا $۱۲s$ قرار می‌گیرد.

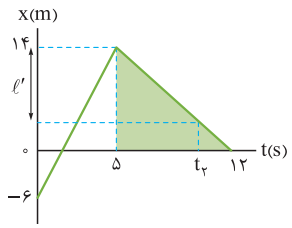

گام دوم: با استفاده از تشابه مثلث‌ها و رابطهٔ تالس، مسافت طی‌شده توسط متحرک در بازهٔ زمانی $۵s$ تا t_2 (ℓ') را برحسب t_2 حساب می‌کنیم:

$$\frac{\ell'}{۱۴} = \frac{t_2-۵}{۱۲-۵} \Rightarrow \frac{\ell'}{۲} = t_2 - ۵ \Rightarrow \ell' = ۲t_2 - ۱۰$$

گام سوم: رابطهٔ تندی متوسط متحرک در بازهٔ زمانی t_1 تا t_2 را می‌نویسیم و از آن‌جا t_2 را به دست می‌آوریم:

$$s_{av} = \frac{\ell}{\Delta t} = \frac{(۱۴-(-۶))+\ell'}{t_2-t_1} \xrightarrow[s_{av}=۳\ m/s\ ,\ t_1=۰]{\ell'=۲t_2-۱۰} ۳ = \frac{۲۰+۲t_2-۱۰}{t_2} \Rightarrow ۳t_2 = ۱۰+۲t_2 \Rightarrow t_2 = ۱۰\ s$$

گام چهارم: سرعت متحرک در لحظهٔ $t_2 = ۱۰\ s$ همان سرعت متوسط در بازهٔ زمانی $۵\ s$ تا $۱۲\ s$ است، یعنی داریم:

$$v_{av} = \frac{\Delta x}{\Delta t} \Rightarrow v_2 = \frac{۰-۱۴}{۱۲-۵} = -۲\ m/s$$

گام پنجم: شتاب متوسط در بازهٔ زمانی t_1 تا t_2 را پیدا می‌کنیم:

$$a_{av} = \frac{\Delta v}{\Delta t} = \frac{v_2-v_1}{t_2-t_1} = \frac{-۲-۴}{۱۰-۰} = -۰/۶\ m/s^2 \Rightarrow \vec{a}_{av} = -(۰/۶\ m/s^2)\vec{i}$$

۴۵ معادلهٔ مکان ـ زمان متحرکی که در راستای محور x حرکت می‌کند، در SI به صورت $x = 2t^2 - 10t + 8$ است. در لحظهٔ t_1 برای اولین بار جهت بردار مکان متحرک تغییر می‌کند و در لحظهٔ t_2 جهت حرکت آن عوض می‌شود. سرعت متوسط متحرک در بازهٔ زمانی t_1 تا t_2 چند متر بر ثانیه است؟

۱) $3\vec{i}$ ۲) $-3\vec{i}$

۳) $6\vec{i}$ ۴) $-6\vec{i}$

Hint براساس $x_1 = 0$ لحظهٔ t_1 را به دست آورید. سپس براساس $v_2 = 0$ لحظهٔ t_2 را حساب کنید و در این لحظه مکان متحرک (x_2) را پیدا کنید. اکنون می‌توانید سرعت متوسط در بازهٔ زمانی t_1 تا t_2 را به دست آورید.

درس Box

۱) جهت بردار مکان متحرک هنگامی تغییر می‌کند که از مبدأ مکان $(x = 0)$ بگذرد و جهت حرکت هنگامی تغییر می‌کند که سرعت متحرک در آن لحظه صفر شود $(v = 0)$.

۲) معادلات مکان ـ زمان و سرعت ـ زمان در حرکت با شتاب ثابت روی محور x به صورت روبه‌رو است: $x = \frac{1}{2}at^2 + v_0 t + x_0$

x : مکان متحرک در لحظهٔ t (m)

a : شتاب (m/s^2)

t : زمان (s)

v_0 : سرعت اولیه (m/s)

x_0 : مکان متحرک در لحظهٔ $t = 0$ (m)

$v = at + v_0$

v : سرعت متحرک (m/s)

v_0 : سرعت اولیه یا سرعت متحرک در لحظهٔ $t = 0$ (m/s)

پاسخ خیلی تشریحی **گام اول:** مکان متحرک را برابر با صفر قرار می‌دهیم و لحظه‌ای را به دست می‌آوریم که متحرک از مبدأ مکان عبور می‌کند:

$$x = 2t^2 - 10t + 8 \xrightarrow{x = x_1 = 0} 0 = 2t^2 - 10t + 8 \Rightarrow 0 = t^2 - 5t + 4$$

$$\Rightarrow (t-1)(t-4) = 0 \Rightarrow \begin{cases} t_1 = 1\,s : \text{لحظه‌ای که اولین بار جهت بردار مکان تغییر می‌کند} \\ t_1' = 4\,s : \text{لحظه‌ای که دومین بار جهت بردار مکان تغییر می‌کند} \end{cases}$$

گام دوم: معادلهٔ سرعت متحرک را به دست می‌آوریم:

$$\begin{cases} x = \frac{1}{2}at^2 + v_0 t + x_0 \\ x = 2t^2 - 10t + 8 \end{cases} \Rightarrow \frac{1}{2}a = 2 \Rightarrow a = 4\,m/s^2 \;,\; v_0 = -10\,m/s$$

حالا می‌توانیم سرعت متحرک را برابر با صفر قرار دهیم و لحظهٔ t_2 را پیدا کنیم:

$$v = 4t - 10 \xrightarrow[t = t_2]{v = 0} 0 = 4t_2 - 10 \Rightarrow t_2 = \frac{10}{4} = 2/5\,s$$

گام سوم: مکان متحرک در لحظهٔ t_2 را حساب می‌کنیم:

$$x = 2t^2 - 10t + 8 \xrightarrow[x = x_2]{t = t_2 = 2/5s} x_2 = 2(2/5)^2 - 10 \times 2/5 + 8 \Rightarrow x_2 = 12/5 - 25 + 8 \Rightarrow x_2 = -4/5\,m$$

گام چهارم: اکنون می‌توانیم سرعت متوسط متحرک در بازهٔ زمانی t_1 تا t_2 را به دست آوریم:

$$v_{av} = \frac{\Delta x}{\Delta t} = \frac{x_2 - x_1}{t_2 - t_1} = \frac{-4/5 - 0}{2/5 - 1} = -\frac{4/5}{1/5} = -3\,m/s \Rightarrow \vec{v}_{av} = -(3\,m/s)\vec{i}$$

۴۶

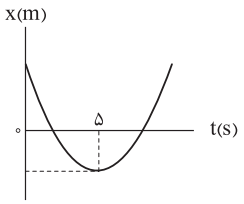

نمودار مکان ـ زمان متحرکی که در راستای محور x حرکت می‌کند، به شکل سهمی زیر است. به ترتیب از راست به چپ، متحرک چند ثانیه در حال نزدیک‌شدن به مبدأ مکان و چند ثانیه در حال نزدیک‌شدن به مکان اولیهٔ خود است؟

۱) ۵، ۱۰

۲) ۵، ۵

۳) ۲/۵، ۱۰

۴) ۲/۵، ۵

مشاوره هر چه پایهٔ ریاضی قوی‌تری داشته باشید، در حل تست‌های فیزیک موفق‌تر خواهید بود.

درس Box

۱)

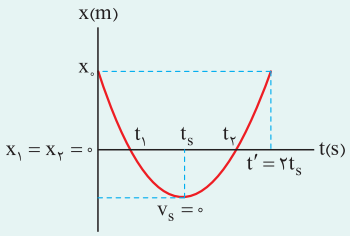

در حرکت با شتاب ثابت روی خط راست، نمودار مکان ـ زمان متحرک به صورت یک سهمی است. در زوج لحظه‌هایی که نسبت به زمان رأس سهمی (t_s) تقارن دارند، متحرک دارای مکان‌های یکسان و تندی‌های یکسان است.

$$t_s = \frac{t_1 + t_2}{2}$$

$$t_s = \frac{0 + t'}{2} \Rightarrow t' = 2t_s$$

۲) وقتی نمودار مکان ـ زمان به محور $t\,(x = 0)$ نزدیک می‌شود، یعنی متحرک در حال نزدیک‌شدن به مبدأ مکان است.

پاسخ خیلی تشریحی

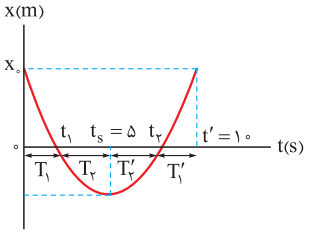

گام اول: لحظهٔ $t = 5s$ مربوط به رأس سهمی است و با توجه به تقارن موجود در شکل سهمی، متحرک در لحظهٔ $t' = 2 \times 5 = 10\,s$ به مکان اولیهٔ خود برمی‌گردد. هم‌چنین $T_1 = T_1'$ و $T_2 = T_2'$ است.

گام دوم: متحرک در بازه‌های زمانی T_1 و T_2' در حال نزدیک‌شدن به مبدأ مکان $(x = 0)$ است.

$$T_1 + T_2' = T_1 + T_2 = 5s$$

بنابراین گزینه‌های (۳) و (۴) رد می‌شوند.

گام سوم: متحرک در لحظهٔ $t_s = 5\,s$ متوقف شده و از این لحظه تا لحظهٔ $t' = 10\,s$ به سوی مکان اولیهٔ خود حرکت می‌کند.

$$t' - t_s = 10 - 5 = 5\,s$$

بنابراین گزینهٔ (۲) درست است.

Telegram: @konkur_in

۴۷

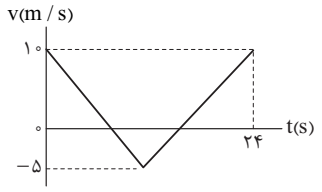

نمودار سرعت ـ زمان متحرکی که در راستای محور x حرکت می‌کند، به شکل زیر است. این متحرک در مجموع، چند ثانیه در جهت محور x حرکت کرده است؟

۱) ۸

۲) ۱۶

۳) ۱۸

۴) ۲۰

مشاوره رابطهٔ تالس و نوشتن نسبت تشابه بین مثلث‌ها در حل بسیاری از تست‌های مربوط به حرکت‌شناسی که به صورت نموداری مطرح می‌شوند، کاربرد دارد.

درس Box

در هر بازهٔ زمانی که سرعت متحرک مثبت است، متحرک در جهت محور x حرکت می‌کند. هم‌چنین در هر بازهٔ زمانی که سرعت متحرک منفی است، متحرک در خلاف جهت محور x حرکت می‌کند.

پاسخ خیلی تشریحی

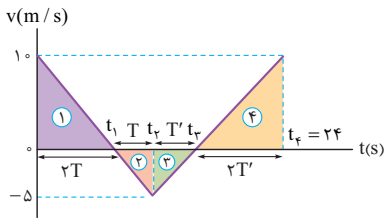

گام اول: بازهٔ زمانی t_1 تا t_2 را با T و بازهٔ زمانی t_2 تا t_3 را با T' نشان می‌دهیم. بر این اساس، رابطهٔ تالس بین دو مثلث متشابه (۱) و (۲) را می‌نویسیم:

$$\frac{۱۰}{۵} = \frac{t_1 - ۰}{t_2 - t_1} \Rightarrow \frac{۲}{۱} = \frac{t_1}{T} \Rightarrow t_1 = ۲T$$

هم‌چنین برای دو مثلث متشابه (۳) و (۴) داریم:

$$\frac{۱۰}{۵} = \frac{t_4 - t_3}{t_3 - t_2} \Rightarrow \frac{۲}{۱} = \frac{t_4 - t_3}{T'}$$

$$\Rightarrow t_4 - t_3 = ۲T'$$

گام دوم: با توجه به نمودار فوق می‌توان نوشت:

$$۲T + T + T' + ۲T' = ۲۴ \Rightarrow ۳T + ۳T' = ۲۴ \Rightarrow T + T' = ۸\ s$$

در این بازهٔ زمانی ۸s، سرعت متحرک منفی است و متحرک در خلاف جهت محور x حرکت می‌کند. اما در بقیهٔ زمان حرکت، سرعت مثبت است و متحرک در جهت محور x حرکت می‌کند:

$$۲T + ۲T' = ۲(T + T') = ۲ \times ۸ = ۱۶\ s$$

۴۸

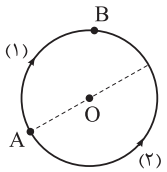

در شکل مقابل، دو متحرک (۱) و (۲)، روی محیط دایره‌ای، با طی مسیرهای مشخص‌شده از نقطهٔ **A** به نقطهٔ **B** می‌روند. کدام‌یک از عبارت‌های زیر الزاماً درست است؟ (هر کدام از متحرک‌ها یک بار به نقطهٔ **B** می‌رسند.)

۱) اندازهٔ سرعت متوسط متحرک (۲) از اندازهٔ سرعت متوسط متحرک (۱) بیشتر است.

۲) تندی متوسط متحرک (۲) از تندی متوسط متحرک (۱) بیشتر است.

۳) اگر تندی متوسط دو متحرک برابر باشد، اندازهٔ سرعت متوسط متحرک (۲)، بیشتر از اندازهٔ سرعت متوسط متحرک (۱) است.

۴) اگر اندازهٔ سرعت متوسط دو متحرک برابر باشد، تندی متوسط متحرک (۲)، بیشتر از تندی متوسط متحرک (۱) است.

مشاوره مشابه این تست در کنکورهای سراسری سال‌های اخیر مطرح نشده است؛ پس می‌تواند به عنوان یک تست با ایده‌ای جدید، قابل توجه باشد.

پاسخ خیلی تشریحی

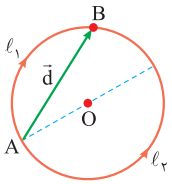

با توجه به شکل مقابل، مسافت طی‌شده در مسیر ۲ (ℓ_2) از مسافت طی‌شده در مسیر ۱ (ℓ_1) بزرگ‌تر است. اما جابه‌جایی از A تا B در هر دو مسیر، یکسان است. $(d_1 = d_2 = d)$

اکنون می‌توانیم عبارت‌های داده‌شده را به ترتیب بررسی کنیم که کدام‌یک الزاماً درست است:

۱) خیر. جابه‌جایی در هر دو مسیر یکسان است $(d_1 = d_2 = d)$، اما راجع به Δt چیزی نمی‌دانیم؛ پس نمی‌توان اندازهٔ سرعت متوسط دو متحرک را مقایسه کرد.

$$v_{av} = \frac{d}{\Delta t}$$

۲) خیر. می‌دانیم $(\ell_2 > \ell_1)$ است؛ اما در رابطهٔ $s_{av} = \frac{\ell}{\Delta t}$، اطلاعی از بازهٔ زمانی حرکت (Δt) هر یک از آن‌ها نداریم و نمی‌توان تندی متوسط دو متحرک را با هم مقایسه کرد.

۳) خیر.

$$s_{av} = \frac{\ell}{\Delta t} : \begin{cases} s_{av,1} = s_{av,2} \\ \ell_2 > \ell_1 \end{cases} \Rightarrow \Delta t_2 > \Delta t_1$$

$$v_{av} = \frac{d}{\Delta t} : \begin{cases} d_1 = d_2 \\ \Delta t_2 > \Delta t_1 \end{cases} \Rightarrow v_{av,2} < v_{av,1}$$

۴) بله.

$$v_{av} = \frac{d}{\Delta t} : \begin{cases} v_{av,1} = v_{av,2} \\ d_1 = d_2 \end{cases} \Rightarrow \Delta t_1 = \Delta t_2$$

$$s_{av} = \frac{\ell}{\Delta t} : \begin{cases} \ell_2 > \ell_1 \\ \Delta t_1 = \Delta t_2 \end{cases} \Rightarrow s_{av,2} > s_{av,1}$$

۴۹ در مسیری مستقیم، قطاری به طول **۳۰۰ m** با تندی ثابت **۸۰ km / h** از تونلی به طول **۵۰۰m** عبور می‌کند. قطار چند ثانیه به طور کامل درون تونل قرار دارد؟

۱) ۹
۲) ۱۳/۵
۳) ۱۸
۴) ۲۲/۵

درس Box

در مواردی که طول متحرک قابل ملاحظه باشد، به طوری‌که در سؤال مطرح شود، باید یک نقطه از آن متحرک، مثلاً ابتدا یا انتهای آن را مبنا قرار داده و براساس آن محاسبات را انجام دهیم.

پاسخ خیلی تشریحی

گام اول: قطار با تندی ثابت و در مسیری مستقیم حرکت می‌کند؛ بنابراین تندی و سرعت آن برابرند. این سرعت را برحسب m/s می‌نویسیم:

$$v = ۸۰\ km/h = \frac{۸۰}{۳/۶} = \frac{۸۰۰}{۳۶} = \frac{۲۰۰}{۹}\ m/s$$

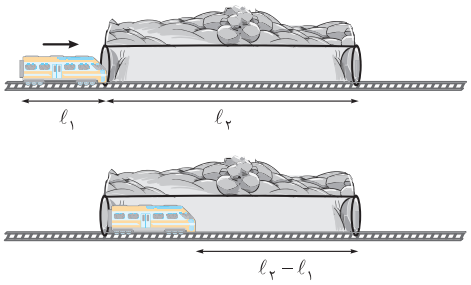

گام دوم: مطابق شکل زیر، طول قطار را با $\ell_۱$ و طول تونل را با $\ell_۲$ نشان می‌دهیم. در این صورت، زمانی که قطار به طور کامل درون تونل قرار دارد، مسافت $\ell_۲ - \ell_۱$ را می‌پیماید:

$$\ell_۲ - \ell_۱ = v\Delta t \xrightarrow[v=\frac{۲۰۰}{۹}\ m/s]{\ell_۲=۵۰۰m\ ,\ \ell_۱=۳۰۰m} ۵۰۰ - ۳۰۰ = \frac{۲۰۰}{۹}\Delta t \Rightarrow \Delta t = ۹\ s$$

۵۰

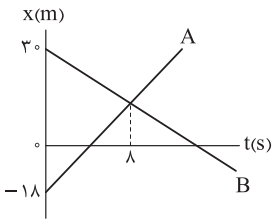

نمودار مکان ـ زمان دو متحرک **A** و **B** که در راستای محور **x** حرکت می‌کنند، به شکل زیر است. در طی حرکت دو متحرک، چند ثانیه فاصلهٔ آن‌ها کم‌تر از **۹m** است؟

مشاوره این تست، مشابه یکی از سؤال‌های کنکور رشتهٔ ریاضی در تیرماه ۱۴۰۱ است.

۱) ۱/۵

۲) ۲/۵

۳) ۳

۴) ۵

درس Box

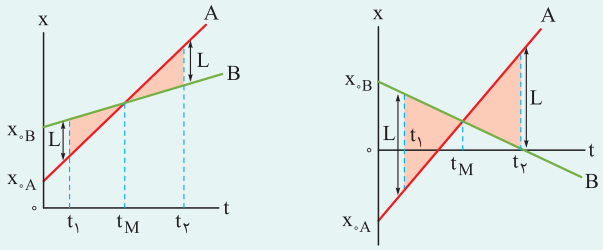

هرگاه دو متحرک، A و B با سرعت‌های ثابت v_A و v_B روی محور x به گونه‌ای حرکت کنند که ابتدا به یکدیگر نزدیک و سپس از هم دور شوند، در لحظه‌ای مانند t_M از کنار یکدیگر می‌گذرند. اگر در بازهٔ زمانی t_1 تا t_2 فاصلهٔ دو متحرک کم‌تر از L باشد، با توجه به همنهشتی دو مثلث رنگی، در هر یک از نمودارهای زیر می‌توان نوشت:

(الف) (ب)

$$t_M = \frac{t_1 + t_2}{2}$$

پاسخ خیلی تشریحی

گام اول: دو متحرک، ۸s پس از شروع حرکت و با سرعت ثابت به هم می‌رسند. رابطهٔ بین جابه‌جایی و سرعت را به صورت نسبی بین دو متحرک A و B می‌نویسیم:

$$\Delta x_{AB} = v_{AB}\Delta t \Rightarrow 30-(-18) = v_{AB}\times 8 \Rightarrow v_{AB} = \frac{48}{8} = 6\ m/s$$

یعنی سرعت متحرک A نسبت به متحرک B، ۶ متر بر ثانیه است.

گام دوم: اکنون بازهٔ زمانی‌ای را پیدا می‌کنیم که در آن جابه‌جایی نسبی دو متحرک A و B برابر با ۹m باشد:

$$\Delta x'_{AB} = v_{AB}\times \Delta t' \Rightarrow 9 = 6\times \Delta t' \Rightarrow \Delta t' = \frac{9}{6} = 1/5\ s$$

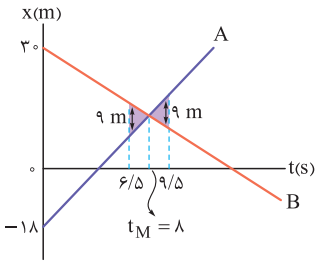

گام دوم: با توجه به همنهشت‌بودن دو مثلث رنگی در نمودار زیر، ۱/۵ s قبل از به هم رسیدن و هم‌چنین ۱/۵ s بعد از به هم رسیدن دو متحرک، یعنی در بازهٔ زمانی ۶/۵ s تا ۹/۵ s، فاصلهٔ دو متحرک کم‌تر از ۹m است. $(9/5 - 6/5 = 3s)$

۵۱

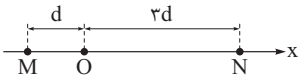

در شکل زیر، دو متحرک (۱) و(۲) با سرعت‌های ثابت، در راستای محور x به سمت یکدیگر در حال حرکت هستند. در مبدأ زمان متحرک (۱) در نقطهٔ M و متحرک (۲) در نقطهٔ N قرار دارد. اگر دو متحرک در نقطهٔ O از کنار یکدیگر عبور کنند، مدتی که طول می‌کشد تا متحرک (۱) از نقطهٔ O به نقطهٔ N برسد، چند برابر مدتی است که طول می‌کشد تا متحرک (۲) از نقطهٔ O به نقطهٔ M می‌رسد؟

۱) $\frac{۳}{۴}$

۲) $\frac{۹}{۴}$

۳) ۳

۴) ۹

مشاوره مشابه این تست در کنکورهای سال‌های دور مطرح شده است. در چند سال اخیر هم در یکی از کنکورهای خارج از کشور، مشابه این سؤال داده شده بود. کلاً سؤالی است که در عین سادگی، بسیاری از داوطلبان را به چالش می‌کشد.

Hint ابتدا معادلهٔ جابه‌جایی را برای هر یک از دو متحرک تا لحظهٔ رسیدن به نقطهٔ O بنویسید و رابطه‌ای بین تندی‌های آن‌ها ($v_۱$ و $v_۲$) به دست آورید. سپس نسبت زمان خواسته‌شده بعد از عبور متحرک‌ها از نقطهٔ O، را حساب کنید.

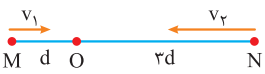

پاسخ خیلی تشریحی **گام اول:** از لحظهٔ شروع حرکت تا لحظهٔ t که هر دو متحرک به نقطهٔ O می‌رسند، رابطهٔ تندی هر متحرک را نوشته و نسبت این تندی‌ها را به دست می‌آوریم:

$$\frac{v_۲}{v_۱}=\frac{\frac{۳d}{t}}{\frac{d}{t}}=۳$$

گام دوم: بعد از عبور متحرک‌ها از نقطهٔ O، زمان رسیدن متحرک اول از O تا N را با $\Delta t_۱$ نشان می‌دهیم. همچنین زمان رسیدن متحرک دوم از O تا M را با $\Delta t_۲$ نشان می‌دهیم و نسبت $\frac{\Delta t_۱}{\Delta t_۲}$ را به دست می‌آوریم:

$$\frac{\Delta t_۱}{\Delta t_۲}=\frac{\frac{۳d}{v_۱}}{\frac{d}{v_۲}}=\frac{۳v_۲}{v_۱}\xrightarrow{\frac{v_۲}{v_۱}=۳}\frac{\Delta t_۱}{\Delta t_۲}=۳\times۳=۹$$

۵۲

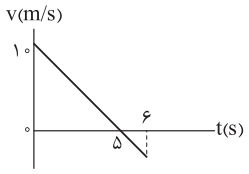

نمودار سرعت ـ زمان متحرکی که در راستای محور x حرکت می‌کند، به شکل زیر است. اگر بردار مکان متحرک در لحظهٔ $t = ۶s$ برابر با $(۱۸m)\vec{i}$ باشد، بردار مکان متحرک در مبدأ زمان برحسب متر کدام است؟

۱) $۸\vec{i}$

۲) $۶\vec{i}$

۳) $-۸\vec{i}$

۴) $-۶\vec{i}$

Hint ابتدا با استفاده از نمودار سرعت ـ زمان، شتاب حرکت را حساب کنید. سپس معادلهٔ مکان ـ زمان متحرک را بنویسید و با جای‌گذاری مقادیر معلوم، مکان اولیهٔ متحرک $(x_۰)$ را پیدا کنید.

پاسخ خیلی تشریحی **گام اول:** نمودار سرعت ـ زمان داده‌شده به صورت یک خط شیبدار است؛ بنابراین شتاب حرکت ثابت بوده و شتاب لحظه‌ای با شتاب متوسط برابر است:

$$a = a_{av} = \frac{\Delta v}{\Delta t} = \frac{۰-۱۰}{۵-۰} = -۲\ m/s^۲$$

گام دوم: نقطهٔ شروع نمودار سرعت ـ زمان روی محور v، سرعت اولیه $(v_۰)$ را نشان می‌دهد که در این‌جا $۱۰\ m/s$ است. اکنون می‌توانیم معادلهٔ مکان ـ زمان در حرکت با شتاب ثابت را بنویسیم و از آن‌جا مکان متحرک در مبدأ زمان $(x_۰)$ را پیدا کنیم:

$$x = \frac{۱}{۲}at^۲ + v_۰t + x_۰ \xrightarrow[a=-۲m/s^۲,\ v_۰=۱۰m/s]{t=۶s,\ x=۱۸m} ۱۸ = \frac{۱}{۲}(-۲)۶^۲ + ۱۰\times۶ + x_۰ \Rightarrow ۱۸ = -۳۶+۶۰+x_۰ \Rightarrow x_۰ = -۶\ m$$

بنابراین بردار مکان متحرک در مبدأ زمان برحسب متر برابر با $-۶\vec{i}$ خواهد بود.

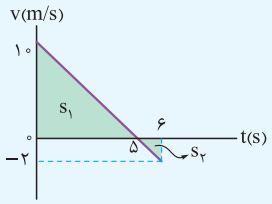

یه‌جور دیگه مساحت سطح محصور بین نمودار سرعت زمان و محور زمان برابر جابه‌جایی متحرک است؛ بنابراین:

$$\Delta x = S_۱ + S_۲ = \left[\frac{۱}{۲}(۵\times۱۰) - \frac{۱}{۲}(۱\times۲)\right]$$

$$= ۲۵ - ۱ = ۲۴\ m$$

$$\Rightarrow \Delta\vec{r} = (۲۴m)\vec{i}$$

$$\Rightarrow \vec{r}_۲ - \vec{r}_۱ = (۲۴m)\vec{i} \xrightarrow{\vec{r}_۲=(۱۸m)\vec{i}} (۱۸m)\vec{i} - \vec{r}_۱ = (۲۴m)\vec{i}$$

$$\Rightarrow \vec{r}_۱ = (-۶m)\vec{i}$$

۵۳ سرعت متوسط متحرکی که با شتاب ثابت $1/2\ m/s^2$ در مسیری مستقیم حرکت می‌کند، در دو ثانیهٔ سوم، برابر صفر است. سرعت متوسط این متحرک در ۵ ثانیهٔ سوم چند متر بر ثانیه است؟

۱) ۱۲ ۲) ۶ ۳) ۱۸ ۴) ۹

Hint با استفاده از معادلهٔ سرعت ـ زمان در حرکت با شتاب ثابت، ابتدا سرعت اولیهٔ متحرک (v_0) را به دست آورید. سپس سرعت متحرک در لحظه‌های $t_1 = 5s$ و $t_2 = 15s$ را محاسبه کرده و به کمک رابطهٔ $v_{av} = \frac{v_1 + v_2}{2}$ سرعت متوسط در بازهٔ زمانی t_1 تا t_2 را پیدا کنید.

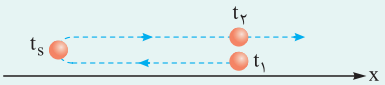

درس Box ۱) اگر متحرکی با شتاب ثابت روی خط راست حرکت کند و در یک بازهٔ زمانی معین، جابه‌جایی آن صفر باشد (به محل اولیهٔ خود برگردد)، دقیقاً در وسط این بازهٔ زمانی، سرعت متحرک صفر شده و تغییر جهت می‌دهد.

۲) اگر متحرکی با شتاب ثابت روی خط راست حرکت کند و سرعت آن از v_1 به v_2 برسد، سرعت متوسط آن علاوه بر رابطهٔ $v_{av} = \frac{\Delta x}{\Delta t}$ از رابطهٔ زیر نیز به دست می‌آید:

$$v_{av} = \frac{v_1 + v_2}{2}$$

پاسخ خیلی تشریحی **گام اول:** سرعت متحرک در دو ثانیهٔ سوم حرکت $(4s < t < 6s)$ صفر است؛ بنابراین در لحظهٔ $t_s = 5s$ سرعت متحرک صفر است.

$$t_s = \frac{t_1 + t_2}{2} = \frac{4+6}{2} = 5s$$

با استفاده از معادلهٔ سرعت ـ زمان، سرعت اولیه (v_0) را حساب می‌کنیم:

$$v = at + v_0 \xrightarrow[a=1/2\ m/s^2\ ,\ t=t_s=5\ s]{v=v_s=0} 0 = 1/2 \times 5 + v_0 \Rightarrow v_0 = -6\ m/s$$

گام دوم: ۵ ثانیهٔ سوم حرکت یعنی از لحظهٔ $t_1 = 10\ s$ تا $t_2 = 15\ s$. سرعت متحرک در هر یک از این دو لحظه را پیدا می‌کنیم:

$$v_1 = at_1 + v_0 \xrightarrow[v_0=-6\ m/s]{a=1/2\ m/s^2\ ,\ t_1=10\ s} v_1 = 1/2 \times 10 - 6 = 6\ m/s$$

$$v_2 = at_2 + v_0 \xrightarrow[v_0=-6\ m/s]{a=1/2\ m/s^2\ ,\ t_2=15\ s} v_2 = 1/2 \times 15 - 6 = 12\ m/s$$

گام سوم: اکنون می‌توانیم سرعت متوسط متحرک در بازهٔ زمانی ۱۰ s تا ۱۵ s را به دست آوریم:

$$v_{av} = \frac{v_1 + v_2}{2} = \frac{6+12}{2} = 9\ m/s$$

۵۴ متحرکی در مبدأ زمان از مکان $x_0 = d$، با شتاب ثابت شروع به حرکت می‌کند. اگر تندی متحرک هنگام عبور از مکان $x_1 = 3d$ برابر $5\ m/s$ باشد، تندی آن هنگام عبور از مکان $x_2 = 9d$، برابر چند متر بر ثانیه است؟

شروع به حرکت می‌کند: $v_0 = 0$

۱) $5\sqrt{3}$ ۲) $5\sqrt{6}$

۳) ۱۰ ۴) ۱۵

درس Box

معادلهٔ سرعت ـ جابه‌جایی یا رابطهٔ مستقل از زمان در حرکت با شتاب ثابت روی محور x به صورت زیر به کار می‌رود:

$$v^2 - v_0^2 = 2a\Delta x$$

$\Delta x = x - x_0$

v_0: سرعت متحرک در مکان x_0 یعنی سرعت اولیه (m/s)

v: سرعت متحرک در مکان x (m/s)

a: شتاب حرکت (m/s^2)

Δx: جابه‌جایی (m)

پاسخ خیلی تشریحی

گام اول: رابطهٔ مستقل از زمان در حرکت با شتاب ثابت را یک بار بین دو مکان x_0 و x_1 و بار دیگر بین دو مکان x_0 و x_2 می‌نویسیم:

$$v_1^2 - v_0^2 = 2a(x_1 - x_0) \xrightarrow[x_1=3d\ ,\ x_0=d]{v_0=0} v_1^2 = 2a(3d - d) \Rightarrow v_1^2 = 4ad$$

$$v_2^2 - v_0^2 = 2a(x_2 - x_0) \xrightarrow[x_2=9d\ ,\ x_0=d]{v_0=0} v_2^2 = 2a(9d - d) \Rightarrow v_2^2 = 16ad$$

گام دوم: رابطه‌های به‌دست‌آمده در گام اول را بر هم تقسیم می‌کنیم و مقدار v_2 را به دست می‌آوریم:

$$\frac{v_1^2}{v_2^2} = \frac{4ad}{16ad} = \frac{1}{4} \Rightarrow \frac{v_1}{v_2} = \frac{1}{2} \xrightarrow{v_1=5\ m/s} \frac{5}{v_2} = \frac{1}{2} \Rightarrow v_2 = 10\ m/s$$

۵۵

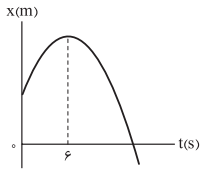

نمودار مکان ـ زمان متحرکی که با شتاب ثابت، در راستای محور x حرکت می‌کند، به شکل زیر است. اندازهٔ سرعت متوسط متحرک در ۵ ثانیهٔ دوم چند برابر تندی متوسط آن در ۴ ثانیهٔ دوم است؟

۱) $\frac{۳}{۲}$

۲) $\frac{۱۵}{۸}$

۳) $\frac{۱۷}{۸}$

۴) $\frac{۱۷}{۱۰}$

مشاوره در حل بعضی از سؤال‌های حرکت‌شناسی مانند این تست، شاید در ابتدا به نظر برسد که اطلاعات سؤال برای حل آن کافی نیست. اما با کمی دقت و تجربه می‌توان تکنیک‌های ریاضی و فیزیک را با هم ترکیب کرد و با حذف برخی کمیت‌ها به جواب رسید.

درس Box

وقتی متحرکی از حال سکون با شتاب ثابت a روی خط راست به حرکت در آید، جابه‌جایی‌های آن در ثانیه‌های متوالی، یک دنبالهٔ عددی تشکیل می‌دهند که قدرنسبت آن، شتاب متحرک است. جابه‌جایی در ثانیهٔ اول این حرکت همان جملهٔ اول دنباله است که به صورت زیر به دست می‌آید:

$$\Delta x = \frac{۱}{۲}at^{۲} + v_{۰}t \xrightarrow[t=۱s]{v_{۰}=۰} \Delta x_{۱} = \frac{۱}{۲}a(۱)^{۲} = ۰/۵a$$

ثانیهٔ اول $۰/۵\,a$ → ثانیهٔ دوم $۱/۵\,a$ → ثانیهٔ سوم $۲/۵\,a$ → ثانیهٔ چهارم $۳/۵\,a$ → ....

پاسخ خیلی تشریحی

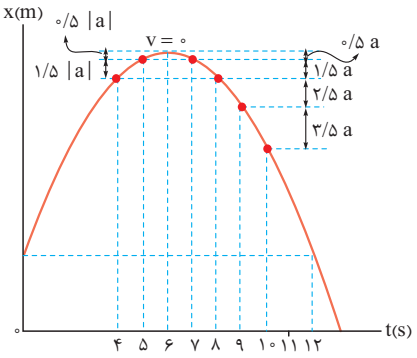

گام اول: شیب خط مماس بر نمودار مکان ـ زمان داده‌شده در لحظهٔ $t = ۶s$ صفر است. یعنی سرعت متحرک در این لحظه صفر است. این لحظهٔ خاص مربوط به رأس سهمی است و در طرفین آن تقارن وجود دارد.

گام دوم: ۵ ثانیهٔ دوم یعنی از $t_{۱} = ۵s$ تا $t_{۲} = ۱۰\,s$ و چهار ثانیهٔ دوم یعنی از $t'_{۱} = ۴s$ تا $t'_{۲} = ۸s$. اکنون می‌توانیم نسبت اندازهٔ سرعت متوسط متحرک در ۵ ثانیهٔ دوم $(|v_{av}|)$ به تندی متوسط آن در چهار ثانیهٔ دوم (s_{av}) را به دست آوریم (توجه داشته باشید که در این‌جا $a < ۰$ است):

$$\frac{|v_{av}|}{s_{av}} = \frac{\frac{|\Delta x|}{t_{۲}-t_{۱}}}{\frac{\ell}{t'_{۲}-t'_{۱}}} = \frac{\frac{|\cancel{۰/۵|a|} + \cancel{۰/۵a} + ۱/۵a + ۲/۵a + ۳/۵a|}{۱۰-۵}}{\frac{۱/۵|a| + ۰/۵|a| + ۰/۵|a| + ۱/۵|a|}{۸-۴}} = \frac{\frac{|۷/۵a|}{۵}}{\frac{۴|a|}{۴}}$$

$$\Rightarrow \frac{|v_{av}|}{s_{av}} = \frac{\frac{۷/۵|a|}{۵}}{|a|} = \frac{۷/۵}{۵} = \frac{۳}{۲}$$

۵۶ متحرکی با شتاب ثابت در راستای محور x حرکت می‌کند. اگر در ۸s اول، سرعت متوسط متحرک برابر $(8\,m/s)\vec{i}$ و تندی متوسط آن برابر $10\,m/s$ باشد، مسافت طی‌شده توسط متحرک در ۲ ثانیهٔ سوم، چند متر است؟

۱) ۸ ۲) ۱۶ ۳) ۲۴ ۴) ۳۲

درس Box

۱) در حرکت با شتاب ثابت روی محور x، رابطهٔ مستقل از سرعت اولیه به صورت زیر است:

$$\Delta x = -\frac{1}{2}at^2 + vt$$

Δx: جابه‌جایی (m)

a: شتاب (m/s^2)

t: زمان (s)

v: سرعت متحرک در لحظهٔ t (m/s)

۲)

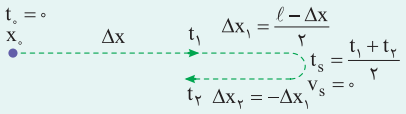

در حرکت با شتاب ثابت روی محور x، وقتی در یک بازهٔ زمانی معین، اندازهٔ سرعت متوسط با تندی متوسط برابر نباشد، یعنی اندازهٔ جابه‌جایی با مسافت برابر نیست؛ بنابراین سرعت متحرک در یک لحظه مانند t_s برابر صفر شده و در این لحظه جهت حرکت تغییر کرده است.

اگر از لحظهٔ شروع حرکت $(t_0 = 0)$ تا لحظهٔ t_2 جابه‌جایی متحرک را با Δx و مسافت طی‌شده را با ℓ نمایش دهیم، داریم:

پاسخ خیلی تشریحی

گام اول: جابه‌جایی و مسافت طی‌شده در ۸ ثانیهٔ اول حرکت را به دست می‌آوریم:

$$v_{av} = \frac{\Delta x}{\Delta t} \Rightarrow 8 = \frac{\Delta x}{8-0} \Rightarrow \Delta x = 64\,m$$

$$s_{av} = \frac{\ell}{\Delta t} \Rightarrow 10 = \frac{\ell}{8-0} \Rightarrow \ell = 80\,m$$

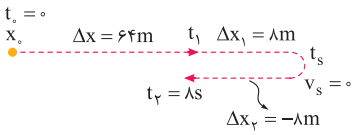

اندازهٔ جابه‌جایی با مسافت برابر نیست و مسیر حرکت به صورت زیر است:

گام دوم: رابطهٔ مستقل از سرعت اولیه را در بازهٔ زمانی $t_0 = 0$ تا t_s می‌نویسیم:

$$\Delta x + \Delta x_1 = -\frac{1}{2}a(t_s - t_0)^2 + v_s(t_s - t_0) \xrightarrow[t_0=0,\ v_s=0]{\Delta x=64m,\ \Delta x_1=8m} 64 + 8 = -\frac{1}{2}at_s^2 \Rightarrow -144 = at_s^2$$

گام سوم: معادلهٔ جابه‌جایی برحسب زمان را در بازهٔ زمانی t_s تا t_2 می‌نویسیم:

$$\Delta x_2 = \frac{1}{2}a(t_2 - t_s)^2 + v_s(t_2 - t_s) \xrightarrow[t_2=8s,\ v_s=0]{\Delta x_2=-8m} -8 = \frac{1}{2}a(8 - t_s)^2 \Rightarrow -16 = a(8 - t_s)^2$$

گام چهارم: روابط به دست آمده در گام‌های دوم و سوم را بر هم تقسیم می‌کنیم تا مقدار t_s و از آن‌جا t_1 را به دست آوریم:

$$\frac{-144}{-16} = \frac{at_s^2}{a(8-t_s)^2} \Rightarrow 9 = \frac{t_s^2}{(8-t_s)^2} \Rightarrow 3 = \frac{t_s}{8-t_s} \Rightarrow 24 - 3t_s = t_s \Rightarrow 24 = 4t_s \Rightarrow t_s = 6s$$

$$t_s = \frac{t_1 + t_2}{2} \Rightarrow 6 = \frac{t_1 + 8}{2} \Rightarrow t_1 = 4s$$

دو ثانیهٔ سوم یعنی بازهٔ زمانی $t_1 = 4s$ تا $t_s = 6s$؛ در این بازهٔ زمانی مسافت طی‌شده با Δx_1 برابر بوده و 8m است.

۵۷

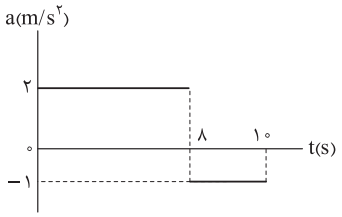

نمودار شتاب ـ زمان متحرکی که در راستای محور x حرکت می‌کند، به شکل زیر است. اگر سرعت متوسط متحرک در ۱۰ s اول برابر $(۱۳/۴\ m/s)\vec{i}$ باشد، تندی متحرک در لحظهٔ $t = ۵s$ چند متر بر ثانیه است؟

۱) ۴

۲) ۸

۳) ۱۰

۴) ۱۴

درس Box

در نمودار شتاب ـ زمان، مساحت سطح بین نمودار و محور زمان در هر بازهٔ زمانی، برابر با تغییر سرعت (Δv) در آن بازه است.

پاسخ خیلی تشریحی

گام اول: جابه‌جایی (Δx) در ۱۰ ثانیهٔ اول را به دست می‌آوریم:

$$v_{av} = \frac{\Delta x}{\Delta t} \Rightarrow ۱۳/۴ = \frac{\Delta x}{۱۰} \Rightarrow \Delta x = ۱۳۴m$$

بخشی از این جابه‌جایی مربوط به ۸ ثانیهٔ اول $(\Delta x_۱)$ و بقیهٔ آن مربوط به بازهٔ زمانی ۸s تا ۱۰s $(\Delta x_۲)$ است.

$$\Delta x = \Delta x_۱ + \Delta x_۲$$

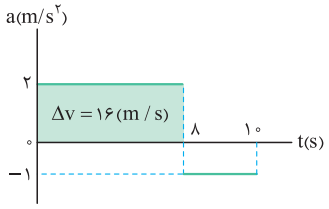

گام دوم: $\Delta x_۱$ و $\Delta x_۲$ را به کمک معادلهٔ جابه‌جایی ـ زمان حساب می‌کنیم. باید توجه داشت که سرعت متحرک در لحظهٔ $t = ۸s$ برابر است با سرعت اولیهٔ $v_۰$ به اضافهٔ $۱۶\ m/s$ که از مساحت سطح زیر نمودار شتاب ـ زمان به دست می‌آید.

$$\Delta x_۱ = \frac{۱}{۲}a_۱t_۱^۲ + v_۰t_۱ \xrightarrow{a_۱=۲\ m/s^۲,\ t_۱=۸\ s} \Delta x_۱ = \frac{۱}{۲}\times ۲\times ۸^۲ + v_۰\times ۸ \Rightarrow \Delta x_۱ = ۶۴ + ۸v_۰$$

$$\Delta x_۲ = \frac{۱}{۲}a_۲t_۲^۲ + (v_۰ + ۱۶)t_۲ \xrightarrow[t_۲=۱۰-۸=۲s]{a_۲=-۱m/s^۲} \Delta x_۲ = \frac{۱}{۲}(-۱)۲^۲ + (v_۰ + ۱۶)\times ۲ \Rightarrow \Delta x_۲ = -۲ + ۲v_۰ + ۳۲ = ۲v_۰ + ۳۰$$

$$\Delta x = \Delta x_۱ + \Delta x_۲ \Rightarrow ۱۳۴ = ۶۴ + ۸v_۰ + ۲v_۰ + ۳۰ \Rightarrow ۴۰ = ۱۰v_۰ \Rightarrow v_۰ = ۴\ m/s$$

گام سوم: در ۸ ثانیهٔ اول این حرکت، سرعت همواره بزرگ‌تر از صفر است و تغییر جهت نداریم؛ بنابراین در لحظهٔ $t = ۵s$ تندی و سرعت متحرک برابر هستند.

$$v = at + v_۰ \xrightarrow{t=۵\ s,\ a=۲\ m/s^۲} v = ۲\times ۵ + ۴ = ۱۴\ m/s$$

www.konkur.in

۵۸ یک خودروی پلیس در کنار جاده ایستاده است. موتورسواری با سرعت ثابت $108\ km/h$ از کنار آن می‌گذرد. در همین لحظه، خودروی پلیس با شتاب ثابت $4\ m/s^2$ در همان جهت شروع به حرکت می‌کند. خودروی پلیس چند ثانیه پس از شروع حرکت خود، به موتورسوار می‌رسد؟

۱) ۷/۵ ۲) ۱۵

۳) ۲۲/۵ ۴) ۲

مشاوره این تست مشابه یکی از تمرین‌های دوره‌ای آخر فصل یک از کتاب درسی فیزیک ۳ است. تمرین‌های کتاب درسی را جدی بگیرید.

Hint معادلهٔ مکان خودروی پلیس و هم‌چنین موتورسوار را بنویسید و مساوی با هم قرار دهید.

درس Box هرگاه دو متحرک در لحظه‌ای به هم برسند، می‌توان در آن لحظه، معادلهٔ مکان ـ زمان آن‌ها را مساوی با هم قرار داد و مجهول مورد نظر را به دست آورد.

پاسخ خیلی تشریحی معادلهٔ مکان ـ زمان خودروی پلیس و موتورسوار را می‌نویسیم. برای این منظور، مبدأ مکان را محل شروع حرکت خودروی پلیس در نظر می‌گیریم. توجه داشته باشید که حرکت موتورسوار با سرعت ثابت، اما حرکت خودروی پلیس با شتاب ثابت است.

$$x_1=x_2 \Rightarrow vt+x_0=\frac{1}{2}at^2+v_0t+x_0 \xrightarrow[v_0=0]{x_0=0} vt=\frac{1}{2}at^2 \xrightarrow[a=4m/s^2]{v=108\div3/6=30m/s} 30t=\frac{1}{2}\times4t^2 \Rightarrow 30t=2t^2 \Rightarrow t=15s$$

Telegram: @konkur_in

۵۹ خودرویی در یک مسیر مستقیم با شتاب ثابت $۴\ m/s^۲$ به حرکت در می‌آید و پس از مدتی با سرعت ثابت به حرکت خود ادامه می‌دهد. در نهایت با شتاب ثابتی به بزرگی $۸\ m/s^۲$، حرکتش کند شده و می‌ایستد. اگر کل زمان حرکت خودرو ۲۰s و مسافت طی‌شده توسط آن در این مدت برابر ۳۲۵ m باشد، بیشینهٔ تندی خودرو در حین این حرکت، چند کیلومتر بر ساعت است؟

۱) ۲۰ ۲) ۲۵ ۳) ۷۲ ۴) ۹۰

پاسخ خیلی تشریحی

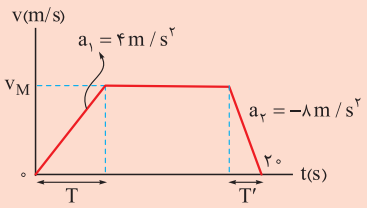

گام اول: با استفاده از اطلاعات داده‌شده در متن تست، نمودار سرعت ـ زمان آن را در مدت ۲۰ s رسم می‌کنیم و بیشینهٔ تندی خودرو را با v_M نشان می‌دهیم.

گام دوم: بازهٔ زمانی حرکت تندشونده را با T و بازهٔ زمانی حرکت کندشونده را با T' نشان می‌دهیم. اکنون رابطهٔ بین T و T' را به دست می‌آوریم:

$$a = a_{av} = \frac{\Delta v}{\Delta t} \Rightarrow \begin{cases} a_۱ = \frac{v_M - ۰}{T} \Rightarrow ۴ = \frac{v_M}{T} \\ a_۲ = \frac{۰ - v_M}{T'} \Rightarrow -۸ = \frac{-v_M}{T'} \Rightarrow ۸ = \frac{v_M}{T'} \end{cases}$$

$$\frac{\frac{v_M}{T}}{\frac{v_M}{T'}} = \frac{۴}{۸} \Rightarrow \frac{T'}{T} = \frac{۱}{۲} \Rightarrow T' = \frac{T}{۲}$$

گام سوم: از آن‌جا که در این ۲۰ ثانیه علامت سرعت تغییر نمی‌کند، یعنی تغییر جهت حرکت نداریم و مسافت با جابه‌جایی برابر است:

$$\Delta x = \ell = ۳۲۵\ m$$

می‌دانیم مساحت سطح زیر نمودار سرعت ـ زمان در هر بازهٔ زمانی با جابه‌جایی در آن بازهٔ زمانی برابر است:

$$S_{\text{ذوزنقه}} = ۳۲۵m \Rightarrow ۳۲۵ = \frac{[۲۰+۲۰-(T+T')]\times v_M}{۲} \xrightarrow[v_M=۴T]{T'=\frac{T}{۲}} ۳۲۵ = \frac{[۴۰-(T+\frac{T}{۲})]\times ۴T}{۲} \Rightarrow ۳۲۵ = (۴۰-\frac{۳}{۲}T)۲T$$

$$\Rightarrow ۳۲۵ = ۸۰T - ۳T^۲ \Rightarrow ۳T^۲ - ۸۰T + ۳۲۵ = ۰ \Rightarrow T = \frac{۴۰ \pm \sqrt{۱۶۰۰-۹۷۵}}{۳} = \frac{۴۰ \pm ۲۵}{۳} \Rightarrow \begin{cases} T = \frac{۶۵}{۳} s \\ T = ۵s \end{cases}$$

$$v_M = ۴T \Rightarrow \begin{cases} v_M = ۴ \times \frac{۶۵}{۳} = \frac{۲۶۰}{۳} m/s \Rightarrow v_M = \frac{۲۶۰}{۳} \times ۳/۶ = ۳۱۲\ km/h \\ v_M = ۴ \times ۵ = ۲۰\ m/s \Rightarrow v_M = ۲۰ \times ۳/۶ = ۷۲\ km/h \end{cases}$$

از بین دو جواب به‌دست‌آمده برای v_M، تندی $۷۲\ km/h$ در گزینه‌ها وجود دارد.

۶۰

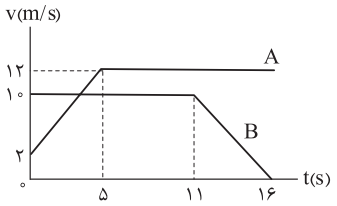

نمودار سرعت ـ زمان دو متحرک A و B که در راستای محور x حرکت می‌کنند، به شکل زیر است. اگر دو متحرک در مبدأ زمان، در یک مکان قرار داشته باشند، در لحظه‌ای که دو متحرک به هم می‌رسند، اختلاف تندی آن‌ها چند متر بر ثانیه است؟

۱) ۲

۲) ۳

۳) ۴

۴) ۵

مشاوره این تست، سؤال کنکور سراسری رشتهٔ ریاضی در سال ۱۳۹۰ بوده که در انتهای سؤال، تغییرات اندکی ایجاد شده است.

پاسخ خیلی تشریحی

گام اول: هر دو متحرک حرکت خود را از یک مکان شروع کرده‌اند و باید دوباره به هم برسند؛ بنابراین در این مدت جابه‌جایی یکسانی دارند. وقتی در لحظهٔ t دو متحرک به هم می‌رسند، باید مساحت سطح زیر نمودار سرعت ـ زمان آن‌ها یکسان باشد.

جابه‌جایی هر یک از دو متحرک را از شروع حرکت تا لحظهٔ $t=۱۱s$ حساب می‌کنیم:

$$\Delta x_A=\frac{(۲+۱۲)۵}{۲}+۶\times۱۲=۳۵+۷۲=۱۰۷\,m$$

$$\Delta x_B=۱۰\times۱۱=۱۱۰\,m$$

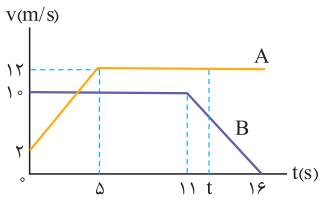

در این لحظه، متحرک B، ۳ متر جلوتر از متحرک A است؛ بنابراین باید لحظهٔ به هم رسیدن (t) بزرگ‌تر از ۱۱s باشد تا متحرک A بتواند با سرعت بیشتر به متحرک B برسد.

گام دوم: شتاب متحرک B در ۵ ثانیهٔ آخر حرکت آن را به دست می‌آوریم:

$$a=\frac{\Delta v}{\Delta t}\Rightarrow a_B=\frac{۰-۱۰}{۱۶-۱۱}=-۲\,m/s^۲$$

بنابراین سرعت متحرک B در لحظهٔ t برابر است با:

$$v=at+v_۰\Rightarrow v_B=-۲(t-۱۱)+۱۰=-۲t+۳۲$$

گام سوم: مساحت سطح زیر نمودار دو متحرک A و B را از شروع تا لحظهٔ t برابر با هم قرار می‌دهیم تا لحظهٔ به هم رسیدن دو متحرک را پیدا کنیم:

$$\Delta x_A=\Delta x_B\Rightarrow\frac{(۲+۱۲)۵}{۲}+(t-۵)۱۲=۱۰\times۱۱+\frac{[۱۰+(-۲t+۳۲)](t-۱۱)}{۲}\Rightarrow ۳۵+۱۲t-۶۰=۱۱۰+\frac{(۴۲-۲t)(t-۱۱)}{۲}$$

$$\Rightarrow ۱۲t-۲۵=۱۱۰+(۲۱-t)(t-۱۱)\Rightarrow ۱۲t-۱۳۵=۲۱t-۲۳۱-t^۲+۱۱t\Rightarrow t^۲-۲۰t+۹۶=۰$$

$$\Rightarrow (t-۸)(t-۱۲)=۰\Rightarrow\begin{cases}t=۸s & \text{غ.ق.ق.}\\ t=۱۲s & \text{ق.ق.}\end{cases}$$

بنابراین دو متحرک A و B در لحظهٔ $t=۱۲s$ به هم می‌رسند.

گام چهارم: برای هر یک از این دو متحرک، سرعت همواره مثبت است؛ بنابراین تندی و سرعت هر متحرک یکسان است. اکنون سرعت هر یک از آن‌ها را در لحظهٔ $t=۱۲s$ به دست آورده و اختلاف آن‌ها را حساب می‌کنیم:

$$t=۱۲\,s\Rightarrow v_A=۱۲\,m/s$$

$$t=۱۲s\xrightarrow{v=at+v_۰}v_B=-۲(۱۲-۱۱)+۱۰=۸\,m/s$$

$$v_A-v_B=۱۲-۸=۴\,m/s$$

www.konkur.in

فیزیک دهم

۶۱ در کدام گزینه، تعداد کمیت‌های اصلی و تعداد کمیت‌های برداری، برابر است؟

۱) جریان الکتریکی، شار مغناطیسی، شتاب، تندی، دما

۲) میدان الکتریکی، فشار، کار، انرژی، بار الکتریکی

۳) میدان مغناطیسی، گرمای ویژه، جریان الکتریکی، نیرو، مقدار ماده

۴) بار الکتریکی، شدت روشنایی، تکانه، نیروی محرکهٔ الکتریکی، دما

درس Box

۱) کمیت‌های فیزیکی
- **اصلی**: ۷تا هستند، شامل: طول، جرم، زمان، دما، مقدار ماده، جریان الکتریکی و شدت روشنایی
- **فرعی**: همهٔ کمیت‌ها به‌جز ۷تای بالا!

۲) کمیت‌های فیزیکی
- **برداری**: در سطح کتاب درسی و کنکور ۷ + ۱ تا هستند، شامل: جابه‌جایی، سرعت، شتاب، نیرو، میدان الکتریکی، میدان مغناطیسی، تکانه، گشتاور
- **نرده‌ای**: همهٔ کمیت‌هایی که در کتاب درسی می‌خوانید به‌جز ۷ + ۱ تای بالا!

پاسخ خیلی تشریحی ✔

در هر یک از گزینه‌ها کمیت‌های اصلی و برداری را شناسایی می‌کنیم:

گزینهٔ (۱): جریان الکتریکی و دما (۲ کمیت) اصلی و شتاب (۱ کمیت) برداری است. ✗

گزینهٔ (۲): هیچ کمیت اصلی در این گزینه نیست و میدان الکتریکی (۱ کمیت) برداری است. ✗

گزینهٔ (۳): جریان الکتریکی و مقدار ماده (۲ کمیت) اصلی و میدان مغناطیسی و نیرو (۲ کمیت) برداری است. ✓

گزینهٔ (۴): شدت روشنایی و دما (۲ کمیت) اصلی و تکانه (۱ کمیت) برداری است. ✗

گول نخوری ✗

تندی، اندازهٔ سرعت است و برخلاف سرعت، کمیت نرده‌ای به حساب می‌آید.

اگرچه در مبحث مدار برای جریان الکتریکی جهت در نظر می‌گیریم، ولی این کمیت نرده‌ای است و جهت در نظر گرفته شده صرفاً جهت شارش بارهای الکتریکی است.

نیروی محرکهٔ الکتریکی، نیرو نیست، بلکه اختلاف پتانسیل الکتریکی است و می‌دانیم هر چه از جنس اختلاف پتانسیل الکتریکی باشد، کمیت نرده‌ای به حساب می‌آید.

Telegram: @konkur_in

www.konkur.in

۶۲ دمای محیطی چند مرتبه توسط یک دماسنج اندازه‌گیری شده و مقدارهای به‌دست‌آمده، در جدول زیر ثبت شده است. به ترتیب دقت اندازه‌گیری این دماسنج کدام است و مقدار مناسب برای گزارش دمای این محیط، چند درجهٔ سلسیوس است؟

شمارهٔ آزمایش	۱	۲	۳	۴	۵	۶	۷	۸
دما ($^\circ C$)	۲۵/۲	۲۵/۰	۲۴/۹	۲۵/۴	۲۰/۲	۲۵/۵	۲۹/۶	۲۵/۸

۱) ۰/۱، ۲۵/۳

۲) ۰/۱، ۲۵/۲

۳) ۱، ۲۵/۳

۴) ۱، ۲۵/۲

مشاوره تعیین یکای یک کمیت فرعی بر حسب یکاهای اصلی یکی از موضوعات مهم فصل ۱ فیزیک دهم است که طراحان علاقهٔ نسبتاً زیادی به آن دارند. برای حل این نوع تست‌ها دو چیز را باید بلد باشید. ۱) روابط فیزیکی و ۲) یکای SI کمیت‌های اصلی.

درس Box

۱) **دقت اندازه‌گیری وسیلهٔ اندازه‌گیری:** کم‌ترین مقداری است که آن وسیله می‌تواند اندازه‌گیری کند.

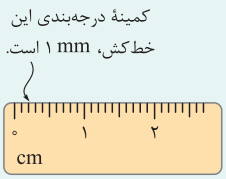

الف) دقت اندازه‌گیری ابزارهای مدرج: برابر با کمینهٔ درجه‌بندی آن ابزار است. برای مثال در خط‌کش شکل روبه‌رو هر ۱ cm به ۱۰ قسمت مساوی تقسیم شده است؛ بنابراین دقت اندازه‌گیری این خط‌کش برابر با $\frac{1\,cm}{10} = 0/1\,cm = 1\,mm$ است.

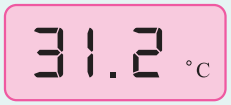

ب) دقت اندازه‌گیری ابزارهای رقمی (دیجیتال): برابر با یک واحد از آخرین رقمی (سمت راست‌ترین رقم) است که آن ابزار می‌خواند. برای مثال در شکل روبه‌رو دقت اندازه‌گیری دماسنج برابر با $0/1^\circ C$ است.

۲) یکی از راه‌های مؤثر در افزایش دقت اندازه‌گیری، **افزایش تعداد دفعات اندازه‌گیری** است. میانگین عددهای حاصل از اندازه‌گیری به عنوان نتیجهٔ اندازه‌گیری گزارش می‌شود.

توجه داشته باشید برای این‌که نتیجهٔ اندازه‌گیری به درستی گزارش شود، لازم است داده‌هایی که اختلاف زیادی با بقیه دارند، در میانگین‌گیری به حساب نیایند.

پاسخ خیلی تشریحی

گام اول: با توجه به نتایج اندازه‌گیری که در جدول می‌بینیم (مانند $25/2^\circ C$ و $24/9^\circ C$) واضح است که دقت اندازه‌گیری این دماسنج برابر با $0/1^\circ C$ است.

گام دوم: یک بار دیگر نتایج اندازه‌گیری را ببینیم. اکثر اعداد حول و حوش ۲۵ هستند، به‌جز دو عدد ۲۰/۲ و ۲۹/۶. پس این دو عدد را بی‌خیال می‌شویم و از بقیه میانگین می‌گیریم تا مقدار مناسب برای گزارش این اندازه‌گیری به دست آید:

$$\frac{25/2+25/0+24/9+25/4+25/5+25/8}{6} = 25/3^\circ C$$

گول نخوری

اگر داده‌های پرت ۲۰/۲ و ۲۹/۶ را در میانگین‌گیری به حساب آورید، به جواب $25/2^\circ C$ می‌رسید و جواب شما به اشتباه گزینهٔ (۲) خواهد شد.

Telegram: @konkur_in

www.konkur.in

۶۳ استخری به ابعاد $۶m \times ۸m \times ۳m$ با آهنگ ثابت $۵\ L/s$ در حال پر شدن است. پس از چند ساعت نصف حجم این استخر از آب پر می‌شود؟

۱) ۲ ۲) ۴ ۳) ۶ ۴) ۸

درس Box

در فیزیک، تغییر هر کمیت را نسبت به زمان، معمولاً آهنگ کمیت می‌نامیم. برای مثال آهنگ تغییرات سرعت که شتاب نامیده می‌شود، از رابطهٔ زیر به دست می‌آید:

$$\text{آهنگ تغییرات سرعت} = \frac{\text{تغییر سرعت}}{\text{زمان}} = \frac{\Delta \vec{v}}{\Delta t}$$

پاسخ خیلی تشریحی

گام اول: نصف حجم استخر برابر است با:

$$V' = \frac{۱}{۲}V = \frac{۱}{۲} \times ۶ \times ۸ \times ۳ = ۷۲m^۳ = ۷۲ \times ۱۰^۳ L$$

گام دوم: مدت زمان پر شدن حجم V' از استخر به صورت زیر محاسبه می‌شود:

$$\text{آهنگ افزایش حجم} = \frac{V'}{\Delta t} \Rightarrow ۵ = \frac{۷۲ \times ۱۰^۳}{\Delta t} \Rightarrow \Delta t = ۱۴۴۰۰ s \times \frac{۱h}{۳۶۰۰ s} = ۴h$$

Telegram: @konkur_in

۶۴ شعاع استوانهٔ توپُر مسی A، ۲ برابر شعاع خارجی استوانهٔ آلومینیومی B و شعاع داخلی استوانهٔ B نصف شعاع خارجی آن است. اگر ارتفاع استوانهٔ A، ۳ برابر ارتفاع استوانهٔ B باشد، جرم استوانهٔ A چند برابر جرم استوانهٔ B است؟ (چگالی آلومینیوم $\frac{۳}{۱۰}$ برابر چگالی مس است.)

۱) $\frac{۱۶۰}{۳}$
۲) $\frac{۲۴}{۵}$
۳) $\frac{۴۰}{۳}$
۴) $\frac{۱۶۰}{۹}$

Hint ابتدا نسبت حجم مادهٔ به‌کاررفته در دو استوانه را محاسبه کنید، سپس به کمک شکل نسبتی رابطهٔ چگالی، نسبت جرم دو جسم را به دست آورید.

درس Box **چگالی**: نسبت جرم به حجم چگالی نامیده می‌شود و از رابطهٔ روبه‌رو به دست می‌آید:

$$\rho = \frac{m}{V}$$

پاسخ خیلی تشریحی **گام اول**: نسبت حجم مادهٔ به‌کاررفته در دو استوانه را به دست می‌آوریم:

$$V = \pi r^۲ h \Rightarrow \frac{V_A}{V_B} = \frac{r_A^۲}{r_{B(out)}^۲ - r_{B(in)}^۲} \times \frac{h_A}{h_B} \xrightarrow{r_{B(out)}=r} \frac{V_A}{V_B} = \frac{(۲r)^۲}{r^۲ - (\frac{r}{۲})^۲} \times \frac{۳h_B}{h_B} = \frac{۴r^۲}{\frac{۳}{۴}r^۲} \times ۳ \Rightarrow \frac{V_A}{V_B} = ۱۶$$

گام دوم: رابطهٔ چگالی را به صورت نسبتی می‌نویسیم تا نسبت جرم دو استوانه به دست آید:

$$\rho = \frac{m}{V} \Rightarrow \frac{\rho_A}{\rho_B} = \frac{m_A}{m_B} \times \frac{V_B}{V_A} \Rightarrow \frac{\rho_A}{۰/۳\rho_A} = \frac{m_A}{m_B} \times \frac{۱}{۱۶} \Rightarrow \frac{m_A}{m_B} = \frac{۱۶۰}{۳}$$

www.konkur.in

۶۵ برای تولید یک آلیاژ به چگالی $۷/۲\ g/cm^۳$، فلز **A** با چگالی $۶\ g/cm^۳$ را با فلز **B** به چگالی $۸\ g/cm^۳$ مخلوط می‌کنیم. برای تهیهٔ **۱۲۰kg** از این آلیاژ، چند کیلوگرم فلز **A** نیاز داریم؟

۱) ۲۰ ۲) ۴۰ ۳) ۶۰ ۴) ۸۰

Hint

مجموع جرم فلزهای A و B را که همان جرم آلیاژ است، داریم. مجموع حجم فلزها هم برابر با حجم آلیاژ است. از این موضوع و رابطهٔ چگالی کمک می‌گیریم تا به معادلهٔ دوم برای جرم فلزها برسیم. با حل دستگاه معادلات، جرم فلز A به‌کاررفته در آلیاژ به دست می‌آید.

درس Box

درس‌باکس تست شماره ۶۴ را بخوانید.

پاسخ خیلی تشریحی

گام اول: جرم آلیاژ برابر با مجموع جرم فلزهای A و B است؛ پس:

$$m = m_A + m_B \Rightarrow m_A + m_B = ۱۲۰ \quad (I)$$

گام دوم: حجم آلیاژ هم برابر با مجموع حجم فلزهای A و B است؛ بنابراین:

$$V = V_A + V_B \Rightarrow \frac{m}{\rho} = \frac{m_A}{\rho_A} + \frac{m_B}{\rho_B} \Rightarrow \frac{۱۲۰}{۷/۲} = \frac{m_A}{۶} + \frac{m_B}{۸}$$

$$\Rightarrow \frac{۱۲۰}{۷/۲} = \frac{۴m_A + ۳m_B}{۲۴} \Rightarrow ۴m_A + ۳m_B = ۴۰۰ \qquad (II)$$

گام سوم: دو معادلهٔ (I) و (II) را در یک دستگاه حل می‌کنیم تا m_A به دست آید:

$$\begin{cases} m_A + m_B = ۱۲۰ \xrightarrow{\times ۳} \\ ۴m_A + ۳m_B = ۴۰۰ \end{cases} \begin{cases} ۳m_A + ۳m_B = ۳۶۰ \xrightarrow{\text{تفاضل دو رابطه}} \\ ۴m_A + ۳m_B = ۴۰۰ \end{cases} ۴m_A - ۳m_A + ۰ = ۴۰۰ - ۳۶۰ \Rightarrow m_A = ۴۰kg$$

Telegram: @konkur_in

www.konkur.in

۶۶

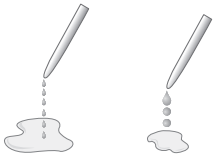

در شکل زیر، قطره‌های روغن با دمای متفاوت از دهانهٔ دو قطره‌چکان یکسان خارج می‌شوند. به ترتیب از راست به چپ، در کدام شکل دما و در کدام شکل نیروی هم‌چسبی بین مولکول‌های روغن بیشتر است؟

۱) (۱)، (۱)

۲) (۲)، (۲)

۳) (۲)، (۱)

۴) (۱)، (۲)

درس Box

۱) **نیروهای بین مولکولی**
- **هم‌چسبی**: نیروی جاذبهٔ بین مولکول‌های همسان. مانند: مولکول‌های آب
- **دگرچسبی**: نیروی جاذبهٔ بین مولکول‌های ناهمسان. مانند: مولکول‌های آب و شیشه

۲) دو تا از عوامل مؤثر بر نیروهای بین مولکولی، دما و ناخالصی است.

دما: افزایش دما سبب کاهش نیروهای هم‌چسبی و دگرچسبی در مایع‌ها می‌شود.

ناخالصی: وجود ناخالصی، معمولاً سبب کاهش نیروهای هم‌چسبی و دگرچسبی می‌شود.

پاسخ خیلی تشریحی

افزایش دما سبب کاهش نیروی هم‌چسبی بین مولکول‌های روغن می‌شود. همین موضوع سبب می‌شود که قطره‌های روغنی که دمای بیشتری دارند، نیروی هم‌چسبی کم‌تر و در نتیجه ابعاد کوچک‌تری داشته باشند. با این توضیحات، **در شکل (۱)** دمای روغن بیشتر و **در شکل (۲)** نیروی هم‌چسبی بین مولکول‌های روغن بیشتر است.

Telegram: @konkur_in

۶۷ یک لولهٔ مویین که سطح داخل آن با روغن چرب شده است را به طور عمود در ظرف آبی فرو می‌بریم. کدام‌یک از موارد زیر درست است؟

الف) سطح آب درون لوله برآمده است.

ب) سطح آب در لوله، بالاتر از سطح آب درون ظرف است.

پ) سطح آب درون لوله فرو رفته است.

ت) سطح آب در لوله، پایین‌تر از سطح آب درون ظرف است.

۱) الف و ب
۲) الف و ت
۳) پ و ب
۴) پ و ت

درس Box

۱) لوله‌های مویین

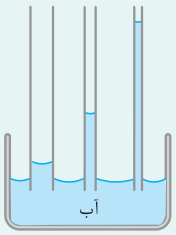

الف) نیروی دگرچسبی بین مولکول‌های مایع و لولهٔ مویین > نیروی هم‌چسبی بین مولکول‌های مایع

- مایع در لولهٔ مویین بالا می‌رود و سطح آن بالاتر از سطح مایع درون ظرف قرار می‌گیرد.
- سطح مایع در لولهٔ مویین فرو رفته است.
- هر چه قطر لولهٔ مویین کم‌تر باشد، ارتفاع ستون مایع در آن بیشتر است.

نمونه: آب در لولهٔ مویین شیشه‌ای تمیز

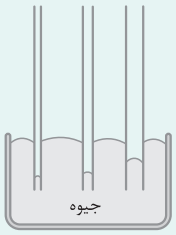

ب) نیروی دگرچسبی بین مولکول‌های مایع و لولهٔ مویین < نیروی هم‌چسبی بین مولکول‌های مایع

- مایع در لولهٔ مویین بالا می‌رود و سطح آن پایین‌تر از سطح مایع درون ظرف قرار می‌گیرد.
- سطح مایع در لولهٔ مویین برآمده است.
- هر چه قطر لولهٔ مویین بیشتر باشد، ارتفاع ستون مایع در آن بیشتر است.

نمونه: جیوه در لولهٔ مویین شیشه‌ای

۲) اثر مویینگی در مجاورت سطوح بیرونی لولهٔ مویین و سطوح ظرف نیز رخ می‌دهد.

۳) چرب‌کردن یا دود اندود کردن شیشه باعث کاهش نیروی دگرچسبی بین مولکول‌های مایع و شیشه می‌شود.

پاسخ خیلی تشریحی

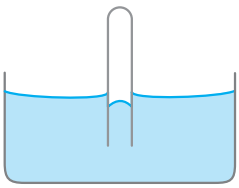

با چرب‌شدن سطح داخلی لولهٔ مویین، نیروی دگرچسبی بین مولکول‌های آب و شیشه کم‌تر از نیروی هم‌چسبی بین مولکول‌های آب می‌شود. در این شرایط، سطح آب درون لوله به صورت **برآمده و پایین‌تر از سطح آب درون ظرف** قرار می‌گیرد، یعنی مانند شکل زیر:

۶۸ در ظرفی که روی سطح افقی قرار دارد، تا ارتفاع **۲۰cm** مایعی ریخته شده و فشار پیمانه‌ای در کف ظرف **۴۰۰۰Pa** است. اگر فشار هوا **۱bar** باشد، فشار در فاصلهٔ ۱۵ سانتی‌متری از کف ظرف چند کیلوپاسکال است؟

۱) ۱ ۲) ۳

۳) ۱۰۱ ۴) ۱۰۳

فشار در فاصلهٔ ۱۵ سانتی‌متری از کف ظرف:
در عمق $۲۰-۱۵=۵cm$

Hint با استفاده از شکل نسبتی رابطهٔ فشار ناشی از مایع، فشار ناشی از مایع در عمق ۵ سانتی‌متری را محاسبه می‌کنیم. فشار در این عمق برابر مجموع فشار هوا و فشار ناشی از مایع است.

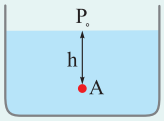

درس Box در شکل زیر، فشار (فشار کل یا فشار مطلق) در عمق h از مایع برابر با مجموع فشار هوا و فشار ناشی از مایع (فشار پیمانه‌ای) است؛ یعنی:

$$P_A = P_\circ + P_{\text{مایع}} = P_\circ + \underbrace{\rho}_{\text{چگالی مایع}}\underbrace{g}_{\text{شتاب گرانش}}\underbrace{h}_{\text{فاصله نقطه تا سطح آزاد مایع}}$$

پاسخ خیلی تشریحی **گام اول:** فشار پیمانه‌ای در عمق ۵ سانتی‌متری (فاصلهٔ ۱۵ سانتی‌متری از کف ظرف) را می‌خواهیم؛ بنابراین:

$$P_{\text{مایع}} = \rho gh \xrightarrow{\rho \text{ و } g: \text{ثابت}} P \propto h \Rightarrow \frac{P_{\text{مایع}(۵cm)}}{P_{\text{مایع}(۲۰cm)}} = \frac{۵}{۲۰} \Rightarrow \frac{P_{\text{مایع}(۵cm)}}{۴۰۰۰} = \frac{۱}{۴} \Rightarrow P_{\text{مایع}(۵cm)} = ۱۰۰۰\,Pa$$

گام دوم: فشار در این نقطه برابر است با:

$$P_{(۵cm)} = P_\circ + P_{\text{مایع}(۵cm)} = ۱۰^۵ + ۱۰۰۰ = ۱۰۱۰۰۰\,Pa \Rightarrow P_{(۵cm)} = ۱۰۱\,kPa$$

گول نخوری در گزینه‌ها، دو تله قرار داده شده است. اولاً تست در نقطهٔ مورد نظر فشار را می‌خواهد نه فشار پیمانه‌ای. دوماً نقطهٔ مورد نظر در فاصلهٔ ۱۵cm از کف ظرف یعنی در عمق ۵cm است. عدم توجه به این موارد می‌تواند راهتان را به هر سه گزینهٔ نادرست دیگر ختم کند.

۶۹ در شکل (الف)، دو مایع مخلوط نشدنی **A** و **B** در ظرفی استوانه‌ای ریخته شده‌اند. اگر نمودار فشار پیمانه‌ای برحسب عمق در این ظرف به شکل (ب) باشد، به ترتیب از راست به چپ، چگالی مایع **A** چند برابر چگالی مایع **B**، و جرم مایع **A** چند برابر جرم مایع **B** است؟

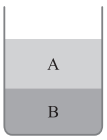

(الف)

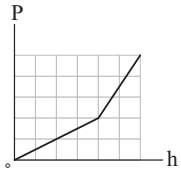

(ب)

۱) $\frac{۳}{۲}$ ، $\frac{۱}{۳}$

۲) $\frac{۳}{۲}$ ، $\frac{۲}{۳}$

۳) $\frac{۲}{۳}$ ، $\frac{۲}{۳}$

۴) $\frac{۲}{۳}$ ، $\frac{۱}{۳}$

Hint

در هر قسمت، شیب نمودار متناسب با چگالی مایع است. بر این اساس می‌توانید نسبت چگالی دو مایع را محاسبه کنید. با استفاده از نسبت چگالی به دست آمده و نسبت ارتفاع دو مایع (که از روی نمودار تعیین می‌شود) نسبت جرم دو مایع هم به دست می‌آید.

درس Box

۱)

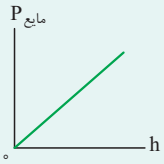

براساس رابطهٔ $P_{\text{مایع}} = \rho gh$، نمودار فشار پیمانه‌ای برحسب عمق مایع $(P_{\text{مایع}} - h)$ به صورت خط راستی است که از مبدأ می‌گذرد و شیب آن برابر ρg است.

$\text{شیب نمودار} = \rho g$

۲) درس‌باکس تست ۶۴ را بخوانید.

پاسخ خیلی تشریحی

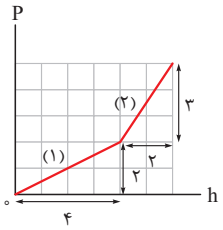

گام اول: بخش اول نمودار مربوط به مایع A و بخش دوم نمودار مربوط به مایع B است. به کمک شیب نمودار در این دو بخش، نسبت چگالی دو مایع به‌دست می‌آید:

(ب)

$$\text{شیب نمودار} = \rho g \Rightarrow \frac{\text{شیب نمودار (۱)}}{\text{شیب نمودار (۲)}} = \frac{\rho_A}{\rho_B} \Rightarrow \frac{\frac{\text{۲ واحد}}{\text{۴ واحد}}}{\frac{\text{۳ واحد}}{\text{۲ واحد}}} = \frac{\rho_A}{\rho_B} \Rightarrow \frac{\rho_A}{\rho_B} = \frac{۱}{۳}$$

گام دوم: برای محاسبهٔ نسبت جرم دو مایع از رابطهٔ چگالی کمک می‌گیریم:

$$m = \rho V \xrightarrow{V=Ah} m = \rho Ah \xrightarrow{\text{یکسان}: A} \frac{m_A}{m_B} = \frac{\rho_A}{\rho_B} \times \frac{h_A}{h_B} = \frac{۱}{۳} \times \frac{\text{۴ واحد}}{\text{۲ واحد}} = \frac{۲}{۳}$$

یه‌جور دیگه

چون ظرف استوانه‌ای شکل است، از رابطهٔ $P = \frac{mg}{A}$ هم می‌توان استفاده کرد:

$$P = \frac{mg}{A} \xrightarrow[\text{یکسان}: A]{\text{ثابت}: g} P \propto m \Rightarrow \frac{P_A}{P_B} = \frac{m_A}{m_B} \xrightarrow[\text{بخش (۲)}: P_B = \text{۳ واحد}]{\text{بخش (۱)}: P_A = \text{۲ واحد}} \frac{m_A}{m_B} = \frac{۲}{۳}$$

۷۰

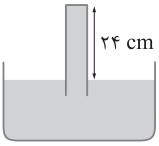

در شکل زیر، لوله به سطح مقطع $5cm^2$ به‌طور وارون در ظرف حاوی مایعی به چگالی $3/4\ g/cm^3$ فرو رفته است. اگر فشار هوا برابر $66cmHg$ باشد، اندازهٔ نیرویی که مایع به انتهای لوله وارد می‌کند، چند نیوتون است؟ ($g = 10\ N/kg$ و چگالی جیوه $13/6\ g/cm^3$ است.)

۱) ۴/۰۸
۲) ۴۰/۸
۳) ۲/۸۶
۴) ۲۸/۶

Hint به کمک اصل هم‌فشاری نقاط هم‌تراز، فشار در انتهای بستهٔ لوله به دست می‌آید. حاصل‌ضرب فشار به‌دست‌آمده در مساحت سطح مقطع لوله، برابر با نیروی وارد بر انتهای بستهٔ لوله است.

درس Box

۱) اگر فشار در ناحیه‌ای درون مایع برابر P باشد، نیروی وارد بر سطحی با مساحت A که در آن ناحیه قرار دارد، از رابطهٔ زیر به دست می‌آید:

$$F = PA$$

۲) برای محاسبهٔ فشار ستونی از مایع برحسب سانتی‌متر جیوه، از رابطهٔ زیر استفاده می‌کنیم:

$$P(cmHg) = \frac{\rho_{مایع} h_{مایع}(cm)}{\rho_{جیوه}}$$

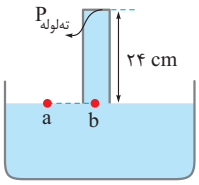

پاسخ خیلی تشریحی **گام اول:** در شکل زیر، فشار در نقاط هم‌تراز a و b را برابر قرار می‌دهیم تا فشار در انتهای بستهٔ لوله به دست آید:

$$P_a = P_b \Rightarrow P_0 = P_{ته لوله} + P_{مایع\ 24\ cm}$$

فشار ناشی از ۲۴cm مایع را برحسب سانتی‌متر جیوه به دست می‌آوریم:

$$P_{مایع\ 24\ cm} = \frac{\rho_{مایع} h_{مایع}(cm)}{\rho_{جیوه}} = \frac{\cancel{3/4}^{1} \times 24}{\cancel{13/6}_{4}} = 6\ cmHg$$

پس:

$$66 = P_{ته لوله} + 6 \Rightarrow P_{ته لوله} = 60\ cmHg$$

گام دوم: ابتدا $P_{ته لوله}$ را برحسب پاسکال محاسبه می‌کنیم:

$$P_{ته لوله}(Pa) = \rho_{جیوه} gh = 13/6 \times 10^3 \times 10 \times 0/6 = 81600\ Pa$$

نیرویی که مایع به انتهای لوله وارد می‌کند، برابر است با:

$$F_{ته لوله} = P_{ته لوله} \times A = 81600 \times 5 \times 10^{-4} = 40/8N$$

۷۱

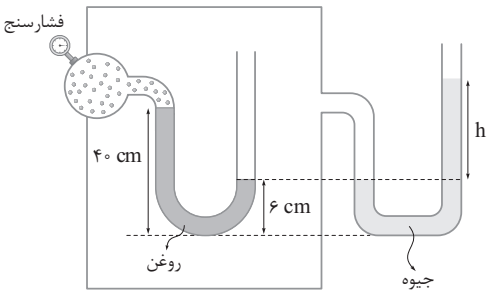

در شکل مقابل، اگر فشارسنج $۴/۰۸\,kPa$ را نشان دهد، ارتفاع h چند سانتی‌متر است؟ (فشار هوا $۱۰۰\,kPa$، $g = ۱۰\,N/kg$، $\rho_{\text{روغن}} = ۰/۶\,g/cm^۳$ و $\rho_{\text{جیوه}} = ۱۳/۶\,g/cm^۳$ است.)

۱) ۴/۵

۲) ۸

۳) ۳

۴) ۵

Hint اصل هم‌فشاری نقاط هم‌تراز را یک بار برای دو نقطهٔ هم‌تراز در روغن و یک بار برای دو نقطهٔ هم‌تراز در جیوه بنویسید. سپس با حل هم‌زمان دو معادله و جای‌گذاری داده‌هایی که در صورت تست آمده به جواب می‌رسید.

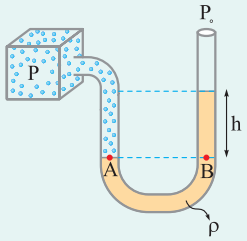

درس Box ۱) در مانومتر شکل زیر، با نوشتن اصل هم‌فشاری برای نقاط هم‌تراز A و B می‌توان فشار گاز محبوس را به دست آورد:

$$P_A = P_B \Rightarrow P = P_۰ + \rho gh$$

۲) به اختلاف فشار مطلق گاز درون مخزن و فشار هوای محیط، فشار پیمانه‌ای گفته می‌شود. فشار پیمانه‌ای گاز محبوس در شکل بالا از رابطهٔ زیر به دست می‌آید:

$$\underbrace{P - P_۰}_{P_g\ (\text{فشار پیمانه‌ای})} = \rho gh$$

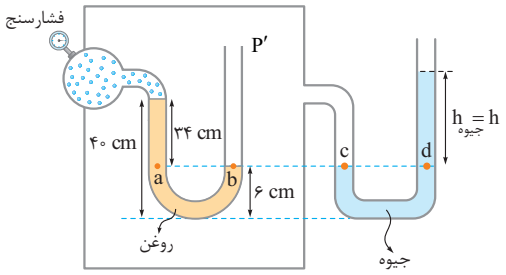

پاسخ خیلی تشریحی **گام اول:** فشار را در نقاط هم‌تراز a و b و هم‌چنین نقاط هم‌تراز c و d برابر قرار می‌دهیم (فشار داخل محفظه را برابر P' در نظر می‌گیریم):

$$\begin{cases} P_a = P_b \Rightarrow P_{\text{گاز}} + \rho_{\text{روغن}} g h_{\text{روغن}} = P' \\ P_c = P_d \Rightarrow P' = P_۰ + \rho_{\text{جیوه}} g h_{\text{جیوه}} \end{cases} \Rightarrow P_{\text{گاز}} + \rho_{\text{روغن}} g h_{\text{روغن}} = P_۰ + \rho_{\text{جیوه}} g h_{\text{جیوه}} \Rightarrow P_{\text{گاز}} - P_۰ = g(\rho_{\text{جیوه}} h_{\text{جیوه}} - \rho_{\text{روغن}} h_{\text{روغن}})$$

گام دوم: فشاری که فشارسنج نشان می‌دهد برابر با فشار پیمانه‌ای گاز $(P_{\text{گاز}} - P_۰)$ است؛ بنابراین:

$$۴/۰۸ \times \cancel{۱۰^۳} = ۱۰ \times (۱۳/۶ \times \cancel{۱۰^۳} \times h - ۰/۶ \times \cancel{۱۰^۳} \times ۰/۳۴) \Rightarrow ۴/۰۸ = ۱۳۶\,h - ۲/۰۴$$

$$\Rightarrow h = \frac{۶/۱۲}{۱۳۶} = ۴/۵ \times ۱۰^{-۲}\,m \xrightarrow{۱۰^{-۲}\,m = ۱\,cm} h = ۴/۵\,cm$$

۷۲

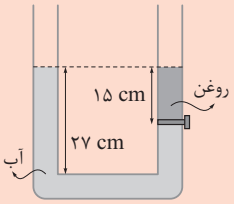

در شکل زیر، آب و روغن، توسط شیر رابط از هم جدا شده‌اند. اگر شیر را باز کنیم. سطح آزاد آب چند سانتی‌متر و در چه جهتی جابه‌جا می‌شود؟ $(\rho_{\text{روغن}} = ۰/۸\rho_{\text{آب}} = ۰/۸\,g/cm^۳)$

۱) ۳، به سمت بالا

۲) ۳، به سمت پایین

۳) ۱/۵، به سمت بالا

۴) ۱/۵، به سمت پایین

مشاوره می‌توان گفت تست‌خیزترین مبحث از فصل ۲ فیزیک دهم، لوله‌های U شکل است. حل این تست‌ها براساس اصل هم‌فشاری نقاط هم‌تراز انجام می‌شود، اما مهم‌ترین عامل در پاسخ‌دادن به این تست‌ها، مهارت تحلیل درست وضعیت قرارگیری مایع‌ها است. حتماً برای هر وضعیت شکل رسم کنید و همهٔ اطلاعاتی که دارید یا به دست می‌آورید را روی شکل بنویسید.

Hint

ابتدا با مقایسهٔ فشار ناشی از روغن در بالای شیر و فشار ناشی از آب در پایین شیر تعیین کنید که پس از بازشدن شیر، سطح مایع‌ها به کدام سمت جابه‌جا می‌شوند. سپس شکلی از وضعیت قرارگیری مایع‌ها در حالت دوم را رسم کنید و اصل هم‌فشاری نقاط هم‌تراز را نوشته و به کمک اطلاعاتی که دارید، خواستهٔ تست را محاسبه کنید.

درس Box

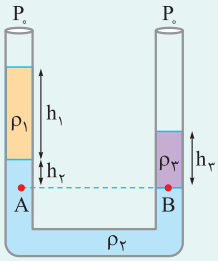

اصل هم‌فشاری نقاط هم‌تراز: در نقطه‌های هم‌تراز یک مایع ساکن، فشار یکسان است و به شکل ظرف بستگی ندارد. برای مثال در شکل مقابل، نقاط A و B هم‌ترازند و درون یک مایع ساکن قرار دارند؛ بنابراین فشار این دو نقطه با هم برابر است.

$$P_A = P_B \Rightarrow \cancel{P_۰} + \rho_۱ \cancel{g} h_۱ + \rho_۲ \cancel{g} h_۲ = \cancel{P_۰} + \rho_۳ \cancel{g} h_۳ \Rightarrow \rho_۱ h_۱ + \rho_۲ h_۲ = \rho_۳ h_۳$$

توجه داشته باشید که در این رابطه فقط یکسان‌بودن یکاها در دو طرف تساوی مهم است.

پاسخ خیلی تشریحی

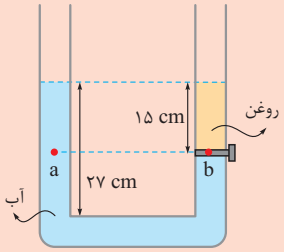

گام اول: با توجه به شکل (الف)، فشار در بالای شیر رابط ناشی از فشار هوا و فشار ستون ۱۵ سانتی‌متری روغن و فشار در زیر شیر رابط ناشی از فشار هوا و فشار ستون ۱۵ سانتی‌متری آب است. چون چگالی آب بیشتر از چگالی روغن است، فشار ستون ۱۵ سانتی‌متری آب بیشتر از فشار ستون ۱۵ سانتی‌متری روغن بوده و با بازکردن شیر، سطح آب در شاخهٔ سمت راست بالا و **سطح آزاد آب در شاخهٔ سمت چپ پایین می‌رود.**

(الف)

$$P_{\text{بالای شیر}} = P_۰ + P_{\text{روغن}\,۱۵cm}$$

$$P_{\text{پایین شیر}} = P_b \xrightarrow{P_b = P_a} P_{\text{پایین شیر}} = P_a = P_۰ + P_{\text{آب}\,۱۵cm}$$

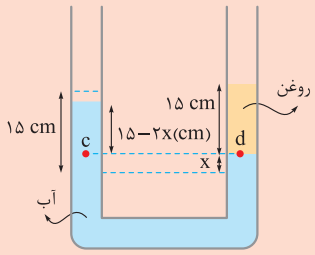

گام دوم: مطابق شکل (ب)، پس از بازکردن شیر، سطح آزاد آب در شاخهٔ سمت چپ به اندازهٔ x سانتی‌متر پایین رفته و سطح آب در شاخهٔ سمت راست به اندازهٔ x سانتی‌متر بالا می‌آید. فشار نقاط هم‌تراز c و d را برابر قرار می‌دهیم تا x به دست آید:

(ب)

$$P_c = P_d \Rightarrow \cancel{P_۰} + \rho_{\text{آب}} g h_{\text{آب}} = \cancel{P_۰} + \rho_{\text{روغن}} g h_{\text{روغن}} \Rightarrow \cancel{\rho_{\text{آب}}} \times (۱۵ - ۲x) = ۰/۸\cancel{\rho_{\text{آب}}} \times ۱۵ \Rightarrow ۱۵ - ۲x = ۱۲$$

$$\Rightarrow ۲x = ۳ \Rightarrow x = ۱/۵cm$$

۷۳

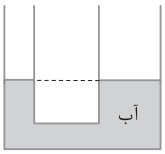

سطح مقطع شاخهٔ سمت راست و شاخهٔ سمت چپ لولهٔ U شکل مقابل، به ترتیب $۴cm^۲$ و $۲cm^۲$ است. اگر به شاخهٔ سمت راست ۴۰۰g روغن و به شاخهٔ سمت چپ ۱۵۰g نفت اضافه کنیم، اختلاف ارتفاع آب در دو شاخه به چند سانتی‌متر می‌رسد؟ (چگالی آب $۱ g/cm^۳$ و چگالی نفت و روغن کم‌تر از چگالی آب است.)

۱) ۱۰ ۲) ۱۲/۵

۳) ۲۰ ۴) ۲۵

Hint به کمک رابطهٔ $P = \frac{mg}{A}$، فشار ناشی از روغن و نفت را مقایسه کنید تا بفهمید که پس از اضافه‌کردن این دو مایع، آب در شاخه‌ها چگونه جابه‌جا می‌شود. با نوشتن اصل هم‌فشاری و نقاط هم‌تراز، اختلاف ارتفاع آب در دو شاخه به دست می‌آید.

درس Box

۱)

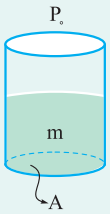

اگر مطابق شکل روبه‌رو، درون ظرفی استوانه‌ای‌شکل که سطح مقطع آن برابر A است، جرم m از مایعی بریزیم، فشار ناشی از مایع و فشار کل در کف ظرف از روابط زیر به دست می‌آید:

$$P_{مایع} = \frac{mg}{A}$$

$$P_{کل} = P_۰ + \frac{mg}{A}$$

۲) درس‌باکس تست ۷۲ را ببینید.

پاسخ خیلی تشریحی **گام اول:** به کمک رابطهٔ $P = \frac{mg}{A}$، فشار ناشی از روغن و نفت را محاسبه می‌کنیم:

$$P_{روغن} = \frac{m_{روغن}g}{A_۱} = \frac{۰/۴ \times g}{۴ \times ۱۰^{-۴}} = ۱۰^۳ g \quad و \quad P_{نفت} = \frac{m_{نفت}g}{A_۲} = \frac{۰/۱۵ \times g}{۲ \times ۱۰^{-۴}} = ۷۵۰ g$$

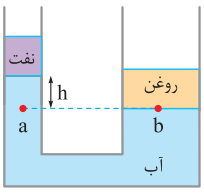

با توجه به نتایج بالا، $P_{روغن}$ بیشتر از $P_{نفت}$ است؛ بنابراین پس از اضافه‌کردن این دو مایع، مطابق شکل زیر، سطح آب در شاخهٔ سمت راست پایین و در شاخهٔ سمت چپ بالا می‌رود.

گام دوم: اختلاف ارتفاع آب در دو شاخه را برابر h در نظر می‌گیریم و فشار در نقاط هم‌تراز a و b را برابر قرار می‌دهیم:

$$P_a = P_b \Rightarrow \cancel{P_۰} + P_{نفت} + P_h = \cancel{P_۰} + P_{روغن} \Rightarrow ۷۵۰ \times \cancel{g} + ۱۰^۳ \times \cancel{g} \times h = ۱۰^۳ \cancel{g}$$

$$\Rightarrow ۱۰^۳ \times h = ۲۵۰ \Rightarrow h = ۲۵۰ \times ۱۰^{-۳} m = ۲۵ cm$$

۷۴

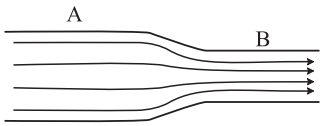

در شکل مقابل، شعاع مقطع لوله در قسمت **A**، ۲ برابر شعاع مقطع لوله در قسمت **B** است و شارهٔ تراکم‌ناپذیری که حجم لوله را پُر کرده با تندی **v** از مقطع **A** وارد و با تندی v' از مقطع **B** خارج می‌شود. اگر این شاره با تندی **v** از مقطع **B** وارد شود، با تندی چند v' از مقطع **A** خارج می‌شود؟

۱) ۱۶

۲) ۴

۳) $\frac{1}{16}$

۴) $\frac{1}{4}$

Hint معادلهٔ پیوستگی را برای حالت‌های اول و دوم بنویسید تا نسبت خواسته‌شده به دست آید.

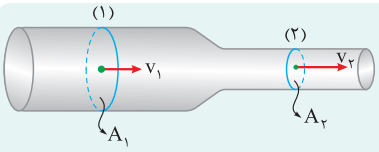

درس Box **معادلهٔ پیوستگی**: اگر مطابق شکل روبه‌رو، شارهٔ تراکم‌ناپذیری همه جای لوله را پر کرده باشد و درون لوله با جریان لایه‌ای در حال حرکت باشد، در حالت پایا آهنگ شارش حجمی شاره از همهٔ مقاطع لوله یکسان است. به زبان ریاضی:

(A: مساحت مقطع لوله و v: تندی شاره)

$$A_1v_1 = A_2v_2$$

براساس معادلهٔ پیوستگی، با کاهش مساحت مقطع، تندی شاره افزایش می‌یابد.

پاسخ خیلی تشریحی **گام اول**: معادلهٔ پیوستگی را برای حالت اول می‌نویسیم:

$$A_Av_A = A_Bv_B \xrightarrow{A\propto r^2} r_A^2v_A = r_B^2v_B \xrightarrow{r_A=2r_B} (2r_B)^2\times v = r_B^2\times v' \Rightarrow v = \frac{1}{4}v'$$

گام دوم: معادلهٔ پیوستگی را برای حالت دوم می‌نویسیم:

$$A'_Bv'_B = A'_Av'_A \Rightarrow r_B^2v'_B = r_A^2v'_A \Rightarrow r_B^2v = (2r_B)^2\times v'_A \Rightarrow v'_A = \frac{1}{4}v$$

$$\xrightarrow{v=\frac{1}{4}v'} v'_A = \frac{1}{4}(\frac{1}{4}v') = \frac{1}{16}v'$$

www.konkur.in

۷۵ چند مورد از عبارت‌های زیر درست است؟

الف) در روزهایی که باد می‌وزد، ارتفاع موج‌های دریا و اقیانوس پایین‌تر از ارتفاع میانگین می‌شود.

ب) بال هواپیما طوری طراحی می‌شود که تندی هوا در بالای بال کم‌تر از زیر آن باشد.

پ) سطح مقطع باریکهٔ عمودیِ آب خارج‌شده از شیر آب، با نزدیک‌شدن به سطح زمین بیشتر می‌شود.

ت) با دمیدن به فضای بین دو نوار کاغذی سبک و نزدیک به هم، نوارها به هم نزدیک می‌شوند.

۱) ۱ ۲) ۲ ۳) ۳ ۴) صفر

درس Box

۱) درس‌باکس تست ۷۴ را بخوانید.

۲)

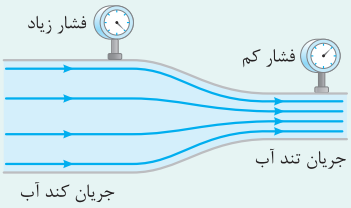

اصل برنولی: فرض کنید شاره‌ای به طور لایه‌ای و در امتداد افق حرکت می‌کند. در مسیر حرکت شاره، با افزایش تندی شاره، فشار آن کاهش می‌یابد.

پاسخ خیلی تشریحی بررسی عبارت‌ها:

الف) با وزش باد، تندی هوای عبوری از بالای موج‌ها افزایش و طبق اصل برنولی، فشار هوای بالای موج‌ها کاهش می‌یابد. همین کاهش فشار سبب می‌شود ارتفاع موج‌ها **بالاتر** از ارتفاع میانگین باشد. ✗

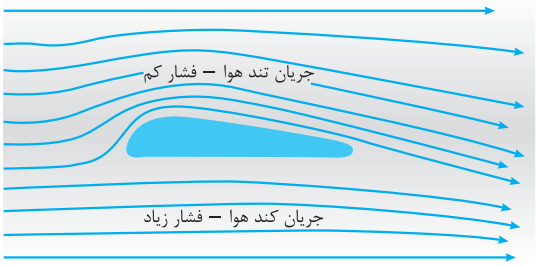

ب) بال‌های هواپیما را طوری طراحی می‌کنند که مطابق شکل روبه‌رو در بالای بال، تندی هوا **بیشتر** و فشار کم‌تر باشد. همین کاهش فشار باعث تأمین بخشی از نیروی بالابر وارد بر هواپیما می‌شود. ✗

پ) با نزدیک‌شدن باریکه به سطح زمین، تندی باریکهٔ آب افزایش می‌یابد؛ بنابراین طبق معادلهٔ پیوستگی، سطح مقطع باریکهٔ آب باید **کاهش** یابد. ✗

ت) با دمیدن به فضای بین دو نوار کاغذی، در واقع تندی هوای عبوری از این فضا را افزایش می‌دهیم. طبق اصل برنولی، فشار این ناحیه نسبت به فشار فضای بیرونی نوارهای کاغذی کاهش یافته و همین موضوع سبب می‌شود که نوارهای کاغذی به هم **نزدیک** شوند. ✓

Telegram: @konkur_in

شیمی دوازدهم

۷۶ درستی یا نادرستی عبارت‌های زیر به ترتیب در کدام گزینه آمده است؟

- بنزین را می‌توان آلکانی هشت کربنه در نظر گرفت که حلال مناسبی برای مولکول‌های یُد است. C_8H_{18}
- شاخص امید به زندگی، درصدی از افراد یک جامعه را نشان می‌دهد که به زندگی امیدوارند.
- افزودن آنزیم به صابون همانند استفاده از آب گرم به جای آب سرد در شست وشوی پارچه، سبب کاهش درصد لکه‌های باقی‌مانده روی آن می‌شود.
- کلوئید مخلوط ناهمگنی است که ذره‌های سازندهٔ آن را درشت‌مولکول‌ها تشکیل می‌دهند.

۱) درست ـ نادرست ـ درست ـ نادرست
۲) درست ـ درست ـ درست ـ درست
۳) نادرست ـ نادرست ـ نادرست ـ نادرست
۴) نادرست ـ درست ـ نادرست ـ درست

پاسخ خیلی تشریحی عبارت‌های اول و سوم، درست و عبارت‌های دوم و چهارم، نادرست‌اند.

بررسی عبارت‌ها:

عبارت اول: بنزین با فرمول تقریبی C_8H_{18} یک آلکان ۸ کربنی است و به دلیل ناقطبی‌بودن، حلال مناسبی برای مواد ناقطبی از جمله یُد (I_2) می‌باشد.

نکته بنزین، گریس و وازلین را به ترتیب می‌توان آلکان ۸، ۱۸ و ۲۵ کربنی در نظر گرفت. *این سه تا رو با هم اشتباه نگیرین!*

بنزین ← C_8H_{18} گریس ← $C_{18}H_{38}$ وازلین ← $C_{25}H_{52}$

عبارت دوم: شاخص امید به زندگی نشان می‌دهد، با توجه به خطراتی که انسان‌ها در طول زندگی با آن مواجه هستند، به طور میانگین چند سال در این جهان زندگی می‌کنند.

عبارت سوم: افزودن آنزیم همانند استفاده از آب گرم به جای آب سرد در شست‌وشوی پارچه، قدرت پاک‌کنندگی را افزایش می‌دهد.

عبارت چهارم: کلوئیدها حاوی توده‌های مولکولی با اندازه‌های متفاوت هستند، نه درشت‌مولکول!

نکته

مخلوط	محلول	کلوئید	سوسپانسیون
همگن یا ناهمگن	همگن	ناهمگن	ناهمگن
ذره‌های سازنده	یون‌ها و مولکول‌ها	توده‌های مولکولی با اندازه‌های متفاوت	ذره‌های ریز ماده

Telegram: @konkur_in

۷۷ کدام موارد زیر دربارهٔ اوره درست است؟ $(O=۱۶, N=۱۴, C=۱۲, H=۱ : g.mol^{-۱})$

الف) یک مولکول قطبی با فرمول شیمیایی $Co(NH_۲)_۲$ است.

ب) در ۳۰ گرم از آن، ۱۴ گرم نیتروژن و ۲ مول هیدروژن وجود دارد.

پ) هنگام حل‌شدن در آب، توانایی تشکیل پیوند هیدروژنی با مولکول‌های آب را دارد.

ت) شمار جفت‌الکترون‌های ناپیوندی آن نصف شمار این جفت الکترون‌ها در مولکول اتیلن گلیکول است.

۱) الف ـ ب
۲) ب ـ پ
۳) پ ـ ت
۴) ب ـ ت

نکته

دو مولکول مهم: اوره و اتیلن گلیکول

اوره
- فرمول شیمیایی آن $CO(NH_۲)_۲$ است.

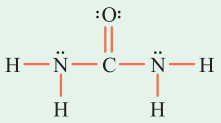

- ساختار لوویس آن به صورت روبه‌رو است:

- مولکولی قطبی است و با تشکیل پیوند هیدروژنی در آب حل می‌شود.
- در ساختار آن گروه عاملی آمیدی وجود دارد.
- جرم مولی آن $۶۰ g.mol^{-۱}$ است.

اتیلن گلیکول
- فرمول شیمیایی آن به صورت $C_۲H_۴(OH)_۲$ یا $C_۲H_۶O_۲$ است.

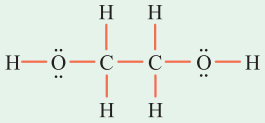

- ساختار لوویس آن به صورت روبه‌رو است:

- یک دی‌الکل است و در تهیهٔ پلی‌استرها کاربرد دارد.
- مولکولی قطبی است و با تشکیل پیوند هیدروژنی در آب حل می‌شود.
- به عنوان ضدیخ در رادیاتور خودروها کاربرد دارد.

پاسخ خیلی تشریحی عبارت‌های «ب» و «پ» درست‌اند.

بررسی عبارت‌ها:

الف) نماد اکسیژن باید به صورت حرف بزرگ نوشته شود. فرمول شیمیایی اوره به صورت $CO(NH_۲)_۲$ است.

ب) اوره به دلیل داشتن پیوند $N-H$، می‌تواند با مولکول‌های آب پیوند هیدروژنی برقرار کند.

پ) جرم مولی اوره $۶۰ g.mol^{-۱}$ است و در هر مول از آن ۲ مول N و ۴ مول H وجود دارد:

$$\text{جرم } N = ۳۰g\,CO(NH_۲)_۲ \times \frac{۱mol\,CO(NH_۲)_۲}{۶۰g\,CO(NH_۲)_۲} \times \frac{۲mol\,N}{۱mol\,CO(NH_۲)_۲} \times \frac{۱۴g\,N}{۱mol\,N} = ۱۴g\,N$$

$$\text{مول } H = ۳۰g\,CO(NH_۲)_۲ \times \frac{۱mol\,CO(NH_۲)_۲}{۶۰g\,CO(NH_۲)_۲} \times \frac{۴mol\,H}{۱ml\,CO(NH_۲)_۲} = ۲mol\,H$$

ت) در هر دو مولکول اوره و اتیلن گلیکول، ۴ جفت‌الکترون ناپیوندی وجود دارد.

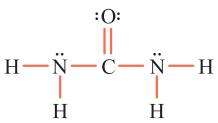

اوره

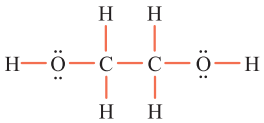

اتیلن گلیکول

Telegram: @konkur_in

۷۸ کدام مطلب درست است؟

$C_2H_6O_2$ ← اتیلن گلیکول ، صابون → RCOOX

۱) نسبت شمار اتم‌های هیدروژن به شمار اتم‌های کربن در ساختار یک صابون با این نسبت در اتیلن گلیکول نمی‌تواند برابر باشد.

۲) به دلیل قابل توجه بودن شمار گروه‌های عاملی کربوکسیل در ساختار مولکول‌های سازندهٔ عسل، لکهٔ عسل به راحتی با آب شسته می‌شود.

۳) ذرات سازندهٔ کلوئیدها برخلاف ذرات سازندهٔ محلول‌ها، پس از مدتی ته‌نشین می‌شوند.

۴) با اضافه‌کردن صابون جامد به آب، یون‌های $-COO^-$ وارد آب شده و توسط مولکول‌های آب، آب‌پوشیده می‌شوند.

پاسخ خیلی تشریحی بررسی گزینه‌ها:

گزینهٔ (۱): در مولکول اتیلن‌گلیکول $(C_2H_6O_2)$، نسبت شمار اتم‌های هیدروژن به شمار اتم های کربن برابر ۳ است. در ساختار صابون، نسبت شمار اتم‌های هیدروژن به کربن فقط در حالتی برابر ۳ به دست می‌آید که گروه R سیر شده باشد و صابون هم آمونیوم‌دار باشد. حالا چک می‌کنیم که آیا چنین صابونی می‌تواند وجود داشته باشد یا خیر.

$$RCOONH_4 : C_nH_{2n+1}COONH_4 \Rightarrow C_{n+1}H_{2n+5}O_2 \Rightarrow \frac{\text{شمار اتم‌های H}}{\text{شمار اتم‌های C}} = \frac{2n+5}{n+1} = 3$$

$$\Rightarrow 2n+5 = 3n+3 \Rightarrow n = 2$$

اگر n برابر ۲ باشد، به‌دلیل کوچک‌بودن گروه R، ترکیب مورد نظر نمی‌تواند صابون باشد؛ در واقع، به دلیل شمار کربن زیاد صابون‌ها، نسبت شمار اتم‌های هیدروژن به کربن در آن‌ها قطعاً کم‌تر از ۳ است.

$$\frac{2n+5}{n+1} \xrightarrow{\text{n بزرگ}} \simeq \frac{2n+5}{n} = 2 + \frac{5}{n} < 3$$

گزینهٔ (۲): در ساختار مولکول‌های سازندهٔ عسل، شمار قابل توجهی گروه عاملی هیدروکسیل $(-OH)$ وجود دارد، و نه گروه عاملی کربوکسیل $(-COOH)$.

گزینهٔ (۳): محلول‌ها و کلوئیدها هر دو پایدارند و ذرات سازندهٔ آن‌ها، ته‌نشین نمی‌شوند.

گزینهٔ (۴): گروه $-COO^-$ بخشی از قسمت آنیونی صابون $(RCOO^-)$ است و واحد مجزایی نیست که با مولکول‌های آب، آب‌پوشیده شود.

۷۹ شکل‌های زیر مدل فضاپرکن سه ترکیب آلی را نشان می‌دهد. کدام موارد از مطالب زیر دربارهٔ آن‌ها درست است؟

مشاوره این سؤال شبیه‌سازی یکی از سؤالات کنکورهای اخیر (تجربی ۱۴۰۱) است.

a) 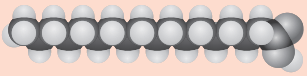

b) 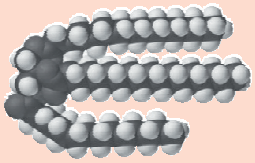

c) 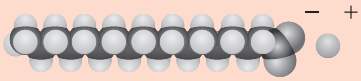

الف) a در واکنش با NaOH، می‌تواند به c تبدیل شود.

ب) نوع نیروی بین مولکولی b، مانند نیروی بین مولکولی غالب a است.

پ) مخلوط آب، روغن و c از نوع کلوئید است.

ت) با جایگزینی کاتیون c با کاتیون فلزی با شعاع بزرگ‌تر، نقطهٔ ذوب آن افزایش می‌یابد.

$Na^+ \rightarrow K^+$

۱) الف ـ ب ـ پ
۲) ب ـ ت
۳) الف ـ پ ـ ت
۴) ب ـ پ

پاسخ خیلی تشریحی

عبارت‌های «الف»، «ب» و «پ» درست‌اند.

a، b و c به ترتیب ساختار یک اسید چرب، استر سنگین و صابون را نشان می‌دهند.

بررسی عبارت‌ها:

الف) از واکنش اسید چرب با سدیم هیدروکسید، صابون تولید می‌شود:

$$RCOOH(aq) + NaOH(aq) \rightarrow RCOONa(aq) + H_2O(l)$$

ب) با توجه به این‌که اسیدهای چرب و استرهای سنگین در مجموع ناقطبی به حساب می‌آیند، نیروی بین مولکولی آن‌ها از نوع وان‌درواالسی است.

پ) مخلوط آب، روغن و صابون کلوئید به حساب می‌آید.

ت) اگر c را صابون سدیم (RCOONa) در نظر بگیریم و به جای کاتیون آن، کاتیون K^+ که شعاع بزرگ‌تر دارد قرار دهیم، صابون پتاسیم (RCOOK) به دست می‌آید که مایع است و نقطهٔ ذوب کم تری دارد.

نقطهٔ ذوب: $\underset{\text{جامد}}{RCOONa} > \underset{\text{مایع}}{RCOOK}$

۸۰ لینولئیک اسید از خانوادهٔ اسیدهای چرب «اُمگا ۳» است که ۱۸کربنی بوده و در ساختار آن ۳ پیوند دوگانهٔ کربن ـ کربن وجود دارد. از سوختن کامل ۰/۲ مول از این اسید چرب، چند گرم آب تولید می‌شود و فرمول صابون مایع تولیدشده از آن کدام می‌تواند باشد؟

$(O=۱۶, H=۱ : g.mol^{-۱})$

۱) $C_{۱۸}H_{۲۷}O_۲K$ ،۵۴

۲) $C_{۱۸}H_{۲۷}O_۲K$ ،۵۰/۴

۳) $C_{۱۸}H_{۳۳}O_۲N$ ،۵۴

۴) $C_{۱۸}H_{۳۳}O_۲N$ ،۵۰/۴

نکته فرمول عمومی اسیدهای چرب (RCOOH) که زنجیرهای هیدروکربنی سیرشده است، آن‌ها به صورت $C_nH_{۲n}O_۲$ می‌باشد. اگر زنجیر هیدروکربنی سیرنشده باشد، به ازای هر پیوند دوگانه $C=C$، ۲ اتم هیدروژن کم می‌کنیم؛ مثلاً اگر گروه R یک پیوند $C=C$ داشته باشد، فرمول اسید چرب به صورت $C_nH_{۲n-۲}O_۲$ خواهد بود.

پاسخ خیلی تشریحی **گام اول**: ابتدا فرمول مولکولی اسید چرب را تعیین می‌کنیم:

اسید چرب ۱۸کربنی‌سیرشده : $C_{۱۸}H_{۳۶}O_۲ \xrightarrow[\text{(به دلیل ۳پیوند C=C)}]{-۳\times۲=۶H} C_{۱۸}H_{۳۰}O_۲$

گام دوم: طبق قانون پایستگی جرم، با توجه به فرمول مولکولی اسید چرب مورد نظر که ۳۰ اتم هیدروژن دارد، از سوختن کامل هر مول از آن ۱۵ مول آب تولید می‌شود:

$$C_{۱۸}H_{۳۰}O_۲ \sim ۱۵H_۲O$$

$$۰/۲mol\,C_{۱۸}H_{۳۰}O_۲ \times \frac{۱۵mol\,H_۲O}{۱mol\,C_{۱۸}H_{۳۰}O_۲} \times \frac{۱۸g\,H_۲O}{۱mol\,H_۲O} = ۳\times۱۸ = ۵۴g\,H_۲O$$

گام سوم: صابون‌های مایع، نمک‌های پتاسیمی یا آمونیومی اسیدهای چرب هستند؛ بنابراین اگر به جای یکی از اتم‌های هیدروژن اسید چرب K^+ یا $NH_۴^+$ قرار دهیم، فرمول شیمیایی صابون مایع به دست می‌آید:

$$\underset{\text{اسید چرب}}{RCOOH} \xrightarrow{-H\,,\,+X} \underset{\text{صابون}}{RCOOX}$$

$$C_{۱۸}H_{۳۰}O_۲ \begin{cases} C_{۱۸}H_{۲۹}O_۲K \\ C_{۱۸}H_{۲۹}O_۲NH_۴ = C_{۱۸}H_{۳۳}O_۲N \end{cases}$$

www.konkur.in

۸۱ کدام گزینه در مورد ترکیب‌های داده‌شده، درست است؟ (R و R′ را زنجیر هیدروکربنی سیرشده در نظر بگیرید.

$(K = ۳۹, S = ۳۲, O = ۱۶, C = ۱۲, H = ۱ : g.mol^{-1})$

a) 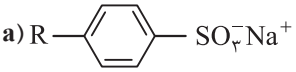

b) $R' - COO^- K^+$

۱) اگر R و R′ یکسان باشند، تفاوت جرم مولی دو ترکیب ۱۱۲ گرم خواهد بود.

۲) تفاوت شمار جفت‌الکترون‌های ناپیوندی دو ترکیب، دو برابر تفاوت شمار پیوندهای دوگانهٔ آن‌هاست.

۳) قدرت پاک‌کنندگی ترکیب b از a بیشتر است.

۴) قدرت پاک‌کنندگی a به شدت انجام واکنش آن با آلاینده‌ها بستگی دارد.

پاسخ خیلی تشریحی a ساختار یک پاک‌کنندهٔ غیرصابونی و b ساختار یک پاک‌کنندهٔ صابونی مایع است.

بررسی گزینه‌ها:

گزینهٔ (۱):

$$\cancel{R}C_6H_4SO_3Na - \cancel{R}CO_2K = C_5H_4SONa - K = ۱۳۵ - ۳۹ = ۹۶g$$

گزینهٔ (۲):

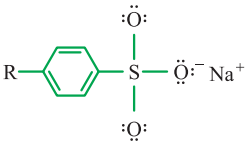

⇒ ۹ جفت‌الکترون ناپیوندی و ۳ پیوند دوگانه

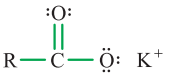

⇒ ۵ جفت‌الکترون ناپیوندی و ۱ پیوند دوگانه

تفاوت شمار الکترون‌های ناپیوندی $۹ - ۵ = ۴$

تفاوت شمار پیوندهای دوگانه $۳ - ۱ = ۲ \Rightarrow \frac{۴}{۲} = ۲$

$\frac{۴}{۲} = ۲$

گزینهٔ (۳): به طور کلی، قدرت پاک‌کنندگی پاک‌کننده‌های غیرصابونی از پاک‌کننده‌های صابونی بیشتر است، زیرا در آب سخت رسوب نمی‌کنند.

گزینهٔ (۴): اساس عملکرد صابون و پاک‌کننده‌های غیرصابونی برهم‌کنش میان ذره‌هاست. این پاک‌کننده‌ها با آلاینده‌ها واکنش شیمیایی نمی‌دهند. *واکنش شیمیایی راستِ کار پاک‌کننده‌های فورنده است.*

Telegram: @konkur_in

۸۲ اگر درصد جرمی کاتیون به‌کاررفته در یک صابون حاوی ۱۳ اتم کربن که زنجیر هیدروکربنی آن ۳ پیوند دوگانه دارد، برابر ۸ درصد باشد، حالت فیزیکی صابون و نماد کاتیون به‌کاررفته در ساختار آن کدام است؟

$(Ca = ۴۰ , K = ۳۹ , Na = ۲۳ , N = ۱۴ , O = ۱۶ , C = ۱۲ , H = ۱ : g.mol^{-۱})$

۱) مایع، $NH_۴^+$
۲) جامد، Na^+
۳) مایع، K^+
۴) جامد، $Ca^{۲+}$

نکته

۱) صابون‌های سدیمی جامد و صابون‌های پتاسیمی و آمونیومی مایع هستند.

انواع صابون:
- صابون جامد ← $RCOO^-Na^+$
- صابون مایع ← $RCOO^-K^+$ یا $RCOO^-NH_۴^+$

۲) فرمول عمومی زنجیرهای هیدروکربنی سیرشده (گروه آلکیل) به صورت $C_nH_{۲n+۱}$ است. اگر زنجیر هیدروکربنی سیرنشده باشد، به ازای هر پیوند $C=C$، دو اتم هیدروژن از فرمول مولکولی آن کم می‌شود؛ مثلاً اگر یک زنجیر هیدروکربنی دارای ۲ پیوند $C=C$ باشد، فرمول مولکولی آن به صورت زیر خواهد بود:

$$C_nH_{۲n+۱-(۲\times۲)} = C_nH_{۲n-۳}$$

پاسخ خیلی تشریحی برای این‌که بفهمیم کاتیون سازندهٔ صابون چیست، باید جرم مولی کاتیون را به کمک درصد جرمی آن به دست آوریم. با توجه به این‌که گروه R، ۳ پیوند دوگانه دارد، ۶ اتم هیدروژن نسبت به حالت سیرشده $(C_nH_{۲n+۱})$ کم‌تر خواهد داشت.):

$$RCOOX: C_{۱۲}H_{۲۵-۶}COOX = C_{۱۳}H_{۱۹}O_۲X$$

نکته

درصد جرمی یک عنصر در یک ترکیب، به صورت زیر به دست می‌آید:

$$\text{درصد جرمی عنصر در ترکیب} = \frac{\text{جرم عنصر در یک مول ترکیب}}{\text{جرم مولی ترکیب}}\times ۱۰۰ = \frac{\text{جرم مولی اتم عنصر}\times\text{شمار اتم عنصر در فرمول ترکیب}}{\text{جرم مولی ترکیب}}\times ۱۰۰$$

راه حل:

$$\text{درصد جرمی X در } C_{۱۳}H_{۱۹}O_۲X = \frac{\text{جرم مولی X}}{(۱۳\times۱۲)+۱۹+(۲\times۱۶)+\text{جرم مولی X}}\times ۱۰۰ = ۸$$

$$\Rightarrow \frac{x}{۲۰۷+x} = \frac{۸}{۱۰۰} \Rightarrow ۱۶۵۶+۸x = ۱۰۰x$$

$$\Rightarrow ۹۲x = ۱۶۵۶ \Rightarrow x = ۱۸$$

در بین کاتیون‌های Na^+، K^+ و $NH_۴^+$ که در ساختار صابون‌ها وجود دارند، فقط جرم مولی $NH_۴^+$ برابر $۱۸g.mol^{-۱}$ است.

۸۳

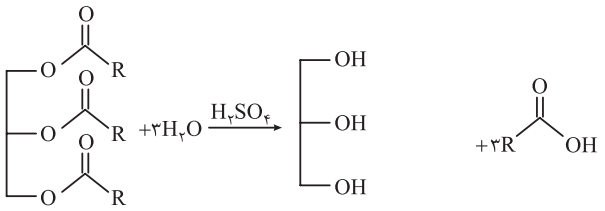

استرهای سنگین با آب در محیط اسیدی واکنش می‌دهند و به اسیدهای چرب و گلیسیرین تبدیل می‌شوند. با توجه به معادلهٔ این واکنش کدام مطلب نادرست است؟

۱) فرمول مولکولی گلیسیرین را می‌توان به صورت $C_3H_5(OH)_3$ نشان داد. $C_{57}H_{110}O_6$

۲) اگر واکنش‌دهندهٔ آلی، چربی کوهان شتر باشد، طی این واکنش، اسید چرب $CH_3(CH_2)_{16}COOH$ تولید می‌شود.

۳) اگر واکنش‌دهندهٔ آلی، روغن زیتون باشد، فرمول مولکولی اسید چرب تولیدشده $C_{18}H_{34}O_2$ است. $C_{57}H_{104}O_6$

۴) اگر در این واکنش ۳ مول اسید چرب $CH_3-(CH_2)_{10}-COOH$ تولید شود، فرمول استر بلند زنجیر اولیه به صورت $C_{39}H_{72}O_6$ است.

پاسخ خیلی تشریحی بررسی گزینه‌ها:

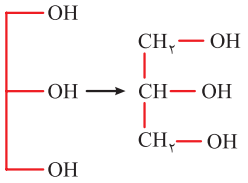

گزینهٔ (۱): الکل سه‌عاملی سازندهٔ همهٔ استرهای سنگین $C_3H_8O_3$ یا $C_3H_5(OH)_3$ است.

$\Rightarrow C_3H_5(OH)_3$ یا $C_3H_8O_3$

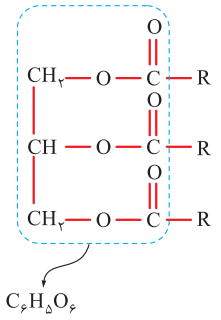

گزینهٔ (۲): فرمول مولکولی چربی کوهان شتر $C_{57}H_{110}O_6$ است. با توجه به ساختار کلی استرهای سه‌عاملی خواهیم داشت:

$\Rightarrow C_6H_5O_6R_3$

$\Rightarrow C_6H_5O_6R_3 = C_{57}H_{110}O_6 \Rightarrow R_3 = C_{51}H_{105}$

$\Rightarrow R: C_{17}H_{35} \xrightarrow{\text{اسید چرب: RCOOH}} C_{17}H_{35}COOH$

یا $C_{18}H_{36}O_2$ یا $CH_3(CH_2)_{16}COOH$

برای به دست آوردن فرمول اسید چرب سازندهٔ یک استر سنگین می‌توانیم از فرمول زیر استفاده کنیم:

$$\text{فرمول مولکولی اسید چرب سازندهٔ استر سنگین} = \frac{\text{فرمول مولکولی استر سنگین} - C_3H_3}{3}$$

$$\text{فرمول مولکولی اسید چرب سازندهٔ استر کوهان شتر:} \frac{C_{57}H_{110}O_6 - C_3H_2}{3} = \frac{C_{54}H_{108}O_6}{3} = C_{18}H_{36}O_2$$

گزینهٔ (۳): فرمول مولکولی روغن زیتون $C_{57}H_{104}O_6$ است؛ بنابراین خواهیم داشت:

$$\text{فرمول مولکولی اسید چرب سازنده روغن زیتون} = \frac{C_{57}H_{104}O_6 - C_3H_2}{3} = \frac{C_{54}H_{102}O_6}{3} = C_{18}H_{34}O_2$$

گزینهٔ (۴): از همان رابطهٔ قبلی استفاده می‌کنیم و فرمول مولکولی استر را به دست می‌آوریم:

$$\text{فرمول مولکولی اسید چرب سازندهٔ استر سنگین} = \frac{\text{فرمول مولکولی استر سنگین} - C_3H_2}{3}$$

$\Rightarrow$ فرمول مولکولی استر سنگین = ۳ (فرمول اسید چرب سازندهٔ استر سنگین) $+ C_3H_2 =$

$3(C_{12}H_{24}O_2) + C_3H_2 = C_{39}H_{74}O_6$

Telegram: @konkur_in

۸۴ کدام مورد نادرست است؟

۱) در فرایند پاک‌شدن لکهٔ چربی روی پارچه توسط آب و صابون، سطح خارجی صابون و قطرهٔ چربی دارای بار منفی است.

۲) از برخی از صابون‌های سنتی برای چرب‌کردن سطح سنگ‌ها در تنور نانوایی استفاده می‌شود.

۳) اگر درصد پلی‌استر در پارچه‌های A و B به ترتیب برابر ۴۰ و ۶۰ باشد، چسبندگی لکهٔ چربی روی پارچهٔ A بیشتر است.

۴) صابون مراغه افزودنی شیمیایی ندارد و برای شست‌وشوی موهای چرب مناسب است.

پاسخ خیلی تشریحی بررسی گزینه‌ها:

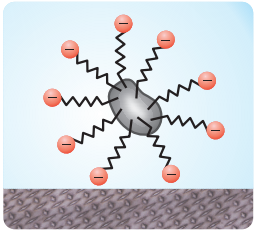

گزینهٔ (۱): با توجه به این‌که بخش ناقطبی صابون با چربی جاذبه برقرار می‌کند، این بخش صابون داخل قطرهٔ چربی قرار می‌گیرد و از آن‌جا که بخش قطبی صابون که دارای بار منفی است با آب جاذبه برقرار می‌کند، سطح بیرونی قطرهٔ چربی (همانند شکل روبه‌رو) دارای بار منفی می‌شود.

گزینهٔ (۲): کاملاً درست است.

گزینهٔ (۳): هر چه درصد پلی‌استر در یک پارچه بیشتر باشد، لکه‌های ناقطبی چربی را بیشتر به خود می‌چسباند؛ زیرا پلی‌استرها از واحدهای ناقطبی‌تری (نسبت به نخ) تشکیل شده‌اند. در این‌جا چسبندگی لکهٔ چربی روی پارچه B که پلی‌استر بیشتری دارد، بیشتر است.

گزینهٔ (۴): صابون مراغه یک صابون سنتی است که افزودنی شیمیایی ندارد و به دلیل خاصیت بازی مناسب، برای موهای چرب استفاده می‌شود.

Telegram: @konkur_in

www.konkur.in

۸۵ با توجه به مطالب کتاب درسی و جدول داده‌شده، چند مورد از موارد زیر درست است؟

مادهٔ افزودنی به صابون یا شوینده	نقش
A	از بین بردن قارچ‌های پوستی
X	افزایش قدرت پاک‌کنندگی
D	خاصیت میکروب‌کشی

- عنصر مؤثر در مادهٔ A در ساختار پاک‌کننده‌های غیرصابونی نیز وجود دارد.
- منظور از مادهٔ X همان نمک‌های منیزیم است.
- عنصر مؤثر در مادهٔ D در دورهٔ سوم جدول دوره‌ای قرار دارد.
- نقش اصلی مادهٔ X، جلوگیری از تشکیل رسوب و ایجاد لکه است.

۱) ۴ ۲) ۳ ۳) ۲ ۴) ۱

نکته

افزودنی‌های صابون و شوینده‌ها

- صابون **گوگرددار** برای از بین بردن جوش صورت و قارچ‌های پوستی استفاده می‌شود.
- صابون دارای ترکیب شیمیایی **کلردار** برای ایجاد خاصیت ضدعفونی‌کنندگی و میکروب‌کشی به کار می‌رود.
- برای افزایش قدرت پاک‌کنندگی شوینده‌ها، به آن‌ها نمک‌های **فسفات** اضافه می‌کنند.

پاسخ خیلی تشریحی ✔ عبارت‌های اول، سوم و چهارم درست‌اند.

بررسی عبارت‌ها:

عبارت اول: عنصر مؤثر در مادهٔ A، گوگرد است که در ساختار پاک‌کننده‌های غیرصابونی ($RC_6H_4SO_3X$) نیز وجود دارد.

عبارت دوم: نمک‌های منیزیم با صابون رسوب می‌دهند و قدرت پاک‌کنندگی آن را کاهش می‌دهند. اما دقت کنید X همان نمک‌های فسفات است.

عبارت سوم: عنصر مؤثر در مادهٔ D، کلر ($_{17}Cl$) است که متعلق به دورهٔ سوم جدول تناوبی می‌باشد.

عبارت چهارم: برای افزایش قدرت پاک‌کنندگی مواد شوینده، به آن‌ها نمک‌های فسفات می‌افزایند، زیرا این نمک‌ها با یون‌های کلسیم و منیزیم موجود در آب‌های سخت واکنش می‌دهند و از تشکیل رسوب و ایجاد لکه جلوگیری می‌کنند.

Telegram: @konkur_in

www.konkur.in

۸۶ چند مورد از مطالب زیر دربارهٔ «آب سخت» درست است؟

- مقدار کاتیون‌های Ca^{2+} و Mg^{2+} در آن بیشتر از سایر یون‌هاست.
- آب دریا و آب مناطق کویری از این نوع آب هستند.
- صابون در آن به خوبی کف نمی‌کند و قدرت پاک‌کنندگی خود را به طور کامل از دست می‌دهد.
- لکه‌های سفیدی که پس از شستن لباس با صابون روی آن ایجاد می‌شود، نشان‌دهندهٔ استفاده از این نوع آب است.

۱) ۱ ۲) ۲ ۳) ۳ ۴) ۴

پاسخ خیلی تشریحی ✔ عبارت‌های دوم و چهارم درست‌اند.

بررسی عبارت‌های نادرست:

عبارت اول: آب سخت حاوی مقادیر چشمگیری از یون‌های Ca^{2+} و Mg^{2+} است. این عبارت به این معنی نیست که مقدار این یون‌ها از سایر یون‌ها بیشتر است.

عبارت سوم: قدرت پاک‌کنندگی صابون در آب سخت کاهش می‌یابد، نه این‌که به طور کامل از بین برود!

Telegram: @konkur_in

۸۷ در ساختار یک پاک‌کنندهٔ غیرصابونی سدیم‌دار با زنجیرهای هیدروکربنی سیرشده، ۵۱ پیوند اشتراکی وجود دارد. اگر اتم‌های هیدروژن متصل به حلقهٔ بنزنی این ترکیب را با گروه‌های متیل جایگزین کنیم، جرم مولی آن به چند گرم بر مول می‌رسد؟ $RC_6H_4SO_3Na$

$(S = ۳۲, O = ۱۶, C = ۱۲, H = ۱ : g.mol^{-۱})$

۱) ۳۳۴

۲) ۳۴۸

۳) ۳۹۰

۴) ۴۰۴

مشاوره این سؤال یک نسخهٔ سخت‌تر از یکی از سؤال‌های کنکور تیر ۱۴۰۳ رشتهٔ تجربی دربارهٔ پاک‌کننده‌های غیرصابونی است.

با توجه به مطالب کتاب درسی، اگر اتم‌های هیدروژن حلقهٔ بنزنی در یک پاک‌کنندهٔ دارای ۱۸ اتم کربن و با زنجیر هیدروکربنی سیرشده، با گروه متیل جایگزین شود، جرم مولی آن به تقریب چند درصد افزایش می‌یابد؟ (تجربی ـ تیر ۱۴۰۳)

$(H = ۱ , C = ۱۲ , O = ۱۶ , Na = ۲۳ , S = ۳۲ : g.mol^{-۱})$

۱) ۱۲ ۲) ۱۶ ☑ ۳) ۱۸ ۴) ۲۴

پاسخ خیلی تشریحی

برای محاسبهٔ شمار پیوندهای اشتراکی در بخش آنیونی پاک‌کننده‌های صابونی و غیرصابونی می‌توان از فرمول زیر استفاده کرد:

$$\text{شمار کل پیوندهای اشتراکی در یون‌های چند اتمی} = \frac{\text{بار یون با در نظر گرفتن علامت} + \text{مجموع شمار الکترون‌های جفت نشده در آرایش الکترون} - \text{نقطه‌ای اتم‌ها}}{۲}$$

$$= \frac{(\text{شمار } N \text{ یا بقیهٔ عنصرهای گروه ۱۵} \times ۳) + (\text{شمار } O \text{ یا بقیهٔ عنصرهای گروه ۱۶} \times ۲) + (\text{شمار } H \text{ یا اتم عنصرهای گروه ۱۷} \times ۱)}{۲}$$

$$+ \frac{(\text{شمار } C \text{ یا بقیهٔ عنصرهای گروه ۱۴} \times ۴) + \text{بار یون با در نظر گرفتن علامت}}{۲}$$

ابتدا باید با توجه به شمار پیوندهای اشتراکی در ساختار پاک‌کننده، فرمول شیمیایی آن را به دست آوریم:

$$C_nH_{۲n+۱}C_۶H_۴SO_۳^-Na^+$$

فرمول محاسبهٔ شمار پیوندهای اشتراکی را برای بخش آنیونی می‌نویسیم:

$$\text{شمار پیوندهای اشتراکی} = \frac{(C \times ۴) + (H \times ۱) + (S \text{ یا } O \times ۲) + \text{بار یون با علامت}}{۲}$$

$$\Rightarrow ۵۱ = \frac{\overbrace{[(n+۶) \times ۴]}^{C} + \overbrace{۲n+۵}^{H} + \overbrace{(۴ \times ۲)}^{O,S} + \overbrace{(-۱)}^{\text{بار}}}{۲} \Rightarrow ۱۰۲ = ۴n + ۲۴ + ۲n + ۵ + ۸ - ۱$$

$$\Rightarrow ۶n = ۱۰۲ - ۳۶ = ۶۶ \Rightarrow n = ۱۱$$

بنابراین فرمول پاک‌کننده به صورت $C_{۱۱}H_{۲۳}C_۶H_۴SO_۳Na$ است. اگر به جای ۴ اتم هیدروژن متصل به حلقهٔ بنزنی، ۴ گروه متیل $(CH_۳)$ قرار گیرد، خواهیم داشت:

$$C_{۱۱}H_{۲۳}C_۶(CH_۳)_۴SO_۳Na = C_{۲۱}H_{۳۵}SO_۳Na$$

$$\Rightarrow \text{جرم مولی} = (۲۱ \times ۱۲) + ۳۵ + ۳۲ + (۳ \times ۱۶) + ۲۳ = ۳۹۰ g.mol^{-۱}$$

اگر از واکنش ۵۰۱ گرم صابون با فرمول $CH_3(CH_2)_nCOONa$ با مقدار کافی کلسیم کلرید، ۴۹۶/۵ گرم رسوب تولید شود، مقدار n در فرمول این صابون کدام است؟ $(Ca=40, Na=23, O=16, C=12, H=1: g.mol^{-1})$

$$2RCOONa(aq)+CaCl_2(aq)\rightarrow (RCOO)_2Ca(s)+2NaCl(aq)$$

۱) ۲۰ ۲) ۱۹ ۳) ۱۸ ۴) ۱۷

پاسخ خیلی تشریحی

معادلهٔ واکنش انجام‌شده به صورت زیر است:

$$2CH_3(CH_2)_nCOONa+CaCl_2\rightarrow (CH_3(CH_2)_nCOO)_2Ca+2NaCl$$

از اون‌جایی که گروه $CH_3(CH_2)_nCOO^-$ در فرمول صابون و رسوب یکسان است، اول جرم مولی این گروه را به دست می‌آوریم:

$$CH_3(CH_2)_nCOO \Rightarrow \text{جرم مولی}=15+14n+12+32=14n+59\,g.mol^{-1}$$

حالا جرم مولی صابون و رسوب را حساب می‌کنیم:

$$CH_3(CH_2)_nCOONa \Rightarrow \text{جرم مولی صابون}=(14n+59)+23=(14n+82)g.mol^{-1}$$

$$(CH_3(CH_2)_nCOO)_2Ca \Rightarrow \text{جرم مولی رسوب}=2(14n+59)+40=(28n+158)g.mol^{-1}$$

با نوشتن تناسب بین جرم صابون و جرم رسوب، n به دست می‌آید:

$$\frac{\text{جرم}}{\underbrace{\text{جرم مولی}\times\text{ضریب}}_{\text{صابون}}}=\frac{\text{جرم}}{\underbrace{\text{جرم مولی}\times\text{ضریب}}_{\text{رسوب}}}\Rightarrow\frac{501}{2(14n+82)}=\frac{496/5}{1(28n+158)}\Rightarrow\frac{501}{28n+164}=\frac{496/5}{28n+158}$$

برای این‌که 28n از یکی از کسرها حذف شود، صورت کسرها را از هم و مخرج کسرها را از هم کم می‌کنیم و کسر به‌دست‌آمده را با یکی از کسرهای اولیه برابر قرار می‌دهیم:

$$\frac{501-496/5}{164-158}=\frac{501}{28n+164}\Rightarrow\frac{\cancel{4/5}^{\,1}}{\cancel{6}_{\,4}}=\frac{\cancel{501}^{\,167}}{28n+164}\Rightarrow 668=28n+164\Rightarrow 28n=504\Rightarrow n=18$$

تیزبازی

$$\frac{a}{b}=\frac{c}{d}=\frac{a+c}{b+d}=\frac{a-c}{b-d}$$

www.konkur.in

۸۹ چند مورد از مطالب زیر درست است؟

- صابون و دیگر پاک‌کننده‌ها خاصیت بازی دارند و کاغذ pH را به رنگ آبی درمی‌آورند.
- آرنیوس با ارائهٔ مدل خود دربارهٔ اسیدها و بازها، سبب شد تا شیمی‌دان‌ها با واکنش‌های شیمیایی بین این مواد آشنا شوند.
- تولید گاز اکسیژن در واکنش مخلوط پودر آلومینیم و سدیم هیدروکسید با آب، قدرت پاک‌کنندگی این مخلوط را افزایش می‌دهد.
- مطابق مدل آرنیوس، $HF(g)$ یک اسید و $CH_3OH(l)$، یک باز محسوب می‌شود.

۱) صفر ۲) ۱ ۳) ۲ ۴) ۳

پاسخ خیلی تشریحی همهٔ عبارت‌های داده‌شده نادرست‌اند.

عبارت اول: همهٔ پاک‌کننده‌ها خاصیت بازی ندارند، بعضی از پاک‌کننده‌های خورنده (مانند HCl) اسیدی هستند و کاغذ pH را به رنگ سرخ درمی‌آورند.

عبارت دوم: شیمی‌دان‌ها قبل از مدل آرنیوس و شناخت ساختار اسیدها و بازها، با برخی از ویژگی‌ها و واکنش‌های بین آن‌ها آشنا بودند.

عبارت سوم: در واکنش مخلوط پودر آلومینیم و سدیم هیدروکسید با آب، گاز هیدروژن تولید می‌شود، نه اکسیژن!

عبارت چهارم: الکل‌ها (مانند CH_3OH) باز آرنیوس محسوب نمی‌شوند، زیرا به صورت مولکولی در آب حل می‌شوند و یون تولید نمی‌کنند.

Telegram: @konkur_in

www.konkur.in

۹۰

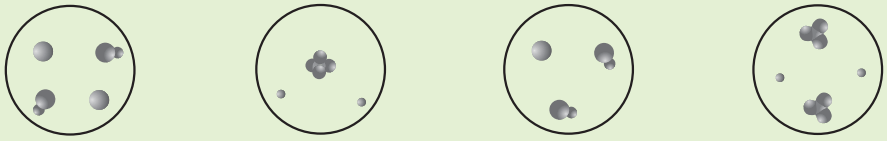

با توجه به شکل‌های زیر که مربوط به واکنش برخی اکسیدها با آب است، کدام موارد زیر درست‌اند؟

(۱) (۲) (۳) (۴)

الف) رنگ کاغذ pH در حضور محلول‌های (۲) و (۳) مشابه یکدیگر است.

ب) حل‌شوندهٔ محلول (۱) می‌تواند هیدروکسید فلزی از گروه دوم جدول تناوبی باشد. ← $M(OH)_2$

پ) حل‌شوندهٔ محلول‌های (۲) و (۴) به ترتیب می‌تواند $SO_3(g)$ و $N_2O_5(s)$ باشد.

ت) آنیون‌های محلول (۲) و (۴) از نظر شمار پیوندهای کووالانسی مشابه یکدیگر هستند.

۱) الف ـ پ ۲) الف ـ ب

۳) پ ـ ت ۴) ب ـ ت

مشاوره این سؤال که برگرفته از «خود را بیازمایید» کتاب درسیه، در امتحان نهایی (سال ۱۴۰۰) هم اومده که نشون می‌ده شکل‌های کتاب درسی چه‌قدر می‌تونه برای طراحان مهم باشه!

پاسخ خیلی تشریحی عبارت‌های (پ) و (ت) درست‌اند.

محلول‌هایی که در آن‌ها یون H^+ (●) تولید شده است، خاصیت اسیدی دارند ← (۲) و (۴)

محلول‌هایی که در آن‌ها یون OH^- (●) تولید شده است، خاصیت بازی دارند ← (۱) و (۳)

بررسی عبارت‌ها:

الف) محلول (۲) خاصیت اسیدی دارد و کاغذ pH در آن به رنگ سرخ درمی‌آید، در حالی که محلول (۳) خاصیت بازی دارد و کاغذ pH در آن به رنگ آبی درمی‌آید.

ب) فلزهای گروه دوم جدول، یون دو بار مثبت تشکیل می‌دهند؛ بنابراین فرمول هیدروکسید آن‌ها به صورت $M(OH)_2$ است. در محلول این هیدروکسیدها، شمار یون‌های OH^- دو برابر شمار یون‌های M^{2+} است، در حالی که در شکل (۱) شمار کاتیون‌ها و آنیون‌ها با هم برابر است.

پ) با توجه به معادلهٔ واکنش این اکسیدها با آب، همه‌چی درسته!

(●)

$$SO_3(g) + H_2O(l) \rightarrow 2H^+(aq) + SO_4^{2-}(aq)$$

$$N_2O_5(s) + H_2O(l) \rightarrow 2H^+(aq) + 2NO_3^-(aq)$$

(●)

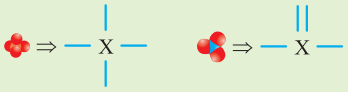

ت) با توجه به مدل فضا پرکن آنیون‌های محلول‌های (۲) و (۴)، در ساختار هر دو آنیون، ۴ پیوند اشتراکی وجود دارد:

این آنیون‌ها می‌توانند SO_4^{2-} و NO_3^- باشند.

Telegram: @konkur_in

شیمی دهم

۹۱ اگر تفاوت شمار نوترون‌ها و نصف الکترون‌ها در یون $^{۸۳}X^{۳+}$، $\frac{۲}{۳}$ برابر شمار پروتون‌های آن باشد، کدام اتم را می‌توان ایزوتوپ X در نظر گرفت؟

۱) $^{۵۹}_{۲۸}A$
۲) $^{۶۵}_{۲۹}M$
۳) $^{۸۳}_{۳۸}D$
۴) $^{۸۹}_{۳۹}E$

نکته اتم‌هایی که عدد اتمی یکسان (Z) ولی عدد جرمی (A) متفاوتی دارند، ایزوتوپ یکدیگر محسوب می‌شوند.

پاسخ خیلی تشریحی ابتدا با اطلاعات داده‌شده، عدد اتمی X را پیدا می‌کنیم:

$$^{۸۳}_{Z}X^{۳+}\begin{cases} p = Z \\ e = Z - ۳ \\ n = ۸۳ - Z \end{cases}$$

$$\text{شمار نوترون‌ها} - \text{نصف شمار الکترون‌ها} = \frac{۲}{۳}(\text{شمار پروتون‌ها}) \Rightarrow (۸۳ - Z) - (\frac{۱}{۲}(Z - ۳)) = \frac{۲}{۳}Z$$

$$\Rightarrow ۸۳ - Z - \frac{۱}{۲}Z + \frac{۳}{۲} = \frac{۲}{۳}Z \Rightarrow ۸۳ + \frac{۳}{۲} = \frac{۳}{۲}Z + \frac{۲}{۳}Z \Rightarrow \frac{۱۶۹}{۲} = \frac{۱۳Z}{۶} \Rightarrow Z = ۳۹$$

حال می‌توان نتیجه گرفت که اتم $^{۸۹}_{۳۹}E$ که عدد اتمی یکسانی با عنصر X دارد، ایزوتوپ آن است.

۹۲ درستی یا نادرستی مطالب زیر به ترتیب در کدام گزینه آمده است؟

- رادیوایزوتوپ فسفر، جزء رادیوایزوتوپ‌هایی است که در ایران تولید می‌شود.
- تکنسیم شناخته‌شده‌ترین فلز پرتوزاست و در تصویربرداری پزشکی کاربرد دارد.
- فراوان‌ترین ایزوتوپ اورانیم، ^{۲۳۵}U است که به‌عنوان سوخت راکتورهای اتمی استفاده می‌شود.
- با وجود پیشرفت در علم شیمی و فیزیک، انسان هنوز نمی‌تواند عنصرهای دیگر را به طلا تبدیل کند.

۱) درست ـ درست ـ نادرست ـ نادرست
۲) درست ـ نادرست ـ نادرست ـ نادرست
۳) نادرست ـ نادرست ـ درست ـ درست
۴) نادرست ـ درست ـ درست ـ درست

پاسخ خیلی تشریحی به‌جز عبارت اول، بقیهٔ عبارت‌ها نادرست‌اند.

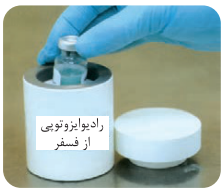

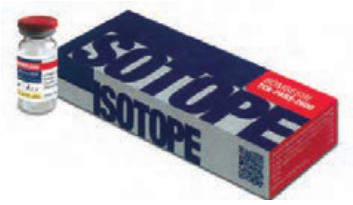

عبارت اول: رادیوایزوتوپ تکنسیم و فسفر از جمله رادیوایزوتوپ‌هایی هستند که در ایران تولید می‌شوند.

عبارت دوم: شناخته‌شده‌ترین فلز پرتوزا اورانیم است، نه تکنسیم!

نکته **تکنسیم و اورانیم**

تکنسیم ($^{۹۹}_{۴۳}Tc$)	اورانیم ($_{۹۲}U$)
نخستین عنصر ساخت بشر است (عنصری ساختگی است). هیچ ایزوتوپی از آن در طبیعت وجود ندارد. در تصویربرداری از غدهٔ تیروئید کاربرد دارد. با این‌که پرتوزاست، اما نسبت شمار نوترون به پروتون آن کم‌تر از ۱/۵ است. نیم‌عمر کمی دارد و نمی‌توان آن را برای مدت طولانی نگه‌داری کرد.	عنصری **طبیعی** و پرتوزاست و شناخته‌شده‌ترین عنصر پرتوزا به حساب می‌آید. از یکی از ایزوتوپ‌های آن ($^{۲۳۵}_{۹۲}U$)، اغلب به عنوان سوخت در راکتورهای اتمی استفاده می‌شود. فراوانی ایزوتوپ ـ $^{۲۳۵}_{۹۲}U$ در مخلوط طبیعی اورانیم کم‌تر از ۰/۷ درصد است.

عبارت سوم: ^{۲۳۵}U (اورانیم ـ ۲۳۵) درصد فراوانی کمی در مخلوط ایزوتوپ‌های طبیعی اورانیم دارد (کم‌تر از ۰/۷ درصد)، به همین دلیل است که غنی‌سازی ایزوتوپی انجام می‌شود.

عبارت چهارم: تبدیل عنصرهای دیگر به طلا امکان‌پذیر است، اما صرفهٔ اقتصادی ندارد.

Telegram: @konkur_in

۹۳

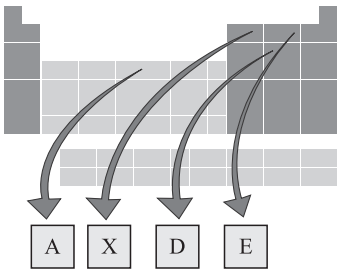

با توجه به جدول زیر، هر یک از توضیحات داده‌شده را به ترتیب به کدام عنصرها می‌توان نسبت داد؟ (نماد عنصرها فرضی است.)

- تفاوت شمارهٔ دوره و گروه آن در جدول برابر ۱۲ است.
- تفاوت عدد اتمی آن با شمار کل عنصرهای شناخته‌شده، برابر با شمار عنصرهای طبیعی است.

۹۲ ۱۱۸

- با عنصری که اتم آن ۱۶ الکترون دارد، خواص شیمیایی مشابهی دارد.

عنصرهای هم گروه

۱) X، A، E

۲) D، A، X

۳) X، D، E

۴) D، E، A

پاسخ خیلی تشریحی با توجه به جدول، به راحتی می‌توان عدد اتمی و شمارهٔ دوره و گروه عنصرها را پیدا کرد.

عنصر	A	X	D	E
عدد اتمی	۲۶	۶	۱۵	۸
شمارهٔ دوره	۴	۲	۳	۲
شمارهٔ گروه	۸	۱۴	۱۵	۱۶

بررسی عبارت‌ها:

عبارت اول: تفاوت شمارهٔ دوره و گروه برای دو عنصر X و D برابر ۱۲ است.

عبارت دوم: تاکنون ۱۱۸ عنصر شناخته شده که ۹۲تای آن‌ها (حدوداً ۷۸٪) طبیعی و ۲۶ تای آن‌ها (حدوداً ۲۲٪) ساختگی است.

عدد اتمی عنصر را Z در نظر می‌گیریم:

$118 - Z = 92 \Rightarrow Z = 26 \Rightarrow$ عدد اتمی عنصر A

عبارت سوم: می‌دانیم که عنصرهای هم‌گروه، خواص شیمیایی مشابهی دارند. عنصری با عدد اتمی ۱۶ مانند عنصر $_8E$، به گروه ۱۶ جدول تعلق دارد.

۹۴ چند مورد از مطالب زیر دربارهٔ ایزوتوپ‌های ساختگی هیدروژن درست است؟

$^{۴}_{۱}H$ تا $^{۷}_{۱}H$

- سبک‌ترین آن‌ها نیم‌عمری در حدود ۱۲ سال دارد.
- ناپایدارترین آن‌ها در هستهٔ خود ۷ نوترون دارد.
- با افزایش شمار نوترون‌های آن‌ها، نیم‌عمر آن‌ها به طور منظم کاهش می‌یابد.
- در همهٔ آن‌ها، نسبت عدد جرمی به عدد اتمی بزرگ‌تر از ۳ است.

۱) ۱ ۲) ۲ ۳) ۳ ۴) ۴

مشاوره نکات و ویژگی‌های ایزوتوپ‌های مختلف هیدروژن، یکی از مهم‌ترین مباحث فصل اول است. در سؤال‌های مربوط به این قسمت، به طبیعی یا ساختگی بودن، پایدار یا ناپایدار بودن و ترتیب نیم‌عمر این ایزوتوپ‌ها خیلی دقت کنید.

نکته

ایزوتوپ‌های هیدروژن

- **۷ ایزوتوپ هیدروژن**
  - ۳ ایزوتوپ طبیعی
    - پایدار
      - $^{۱}_{۱}H$ ← فراوانیبیش از ۹۹/۹ درصد در طبیعت
      - $^{۲}_{۱}H$ ← فراوانی حدود ۰/۰۱ درصد در طبیعت
    - ناپایدار و پرتوزا ← $^{۳}_{۱}H$ فراوانی در طبیعت، ناچیز
  - ۴ ایزوتوپ ساختگی $^{۴}_{۱}H$ ، $^{۵}_{۱}H$ ، $^{۶}_{۱}H$ ، $^{۷}_{۱}H$ ← فراوانی در طبیعت، صفر

مقایسهٔ پایداری ایزوتوپ‌های هیدروژن: $\underbrace{^{۱}_{۱}H > {}^{۲}_{۱}H > {}^{۳}_{۱}H}_{\text{طبیعی}} > \underbrace{^{۵}_{۱}H > {}^{۶}_{۱}H > {}^{۴}_{۱}H > {}^{۷}_{۱}H}_{\text{ساختگی}}$

پاسخ خیلی تشریحی ✔ فقط عبارت چهارم درست است.

بررسی عبارت‌ها:

عبارت اول: سبک‌ترین رادیوایزوتوپ ساختگی هیدروژن $^{۴}_{۱}H$ است که نیم‌عمر آن $۱۰^{-۲۲}$ ثانیه است. دقت کنید که $^{۳}_{۱}H$ رادیوایزوتوپ طبیعی هیدروژن است و نیم‌عمر آن ۱۲/۳ سال است.

عبارت دوم: ناپایدارترین ایزوتوپ هیدروژن $^{۷}_{۱}H$ است که ۶ نوترون در هستهٔ خود دارد.

عبارت سوم: ترتیب پایداری و نیم‌عمر ایزوتوپ‌های ساختگی هیدروژن به صورت منظم نیست.

مقایسهٔ پایداری ایزوتوپ‌های ساختگی هیدروژن: $^{۵}_{۱}H > {}^{۶}_{۱}H > {}^{۴}_{۱}H > {}^{۷}_{۱}H$

همان‌طور که مشاهده می‌کنید، $^{۴}_{۱}H$ شمار نوترون‌های کم‌تری نسبت به $^{۵}_{۱}H$ دارد و ناپایدارتر است.

عبارت چهارم: نسبت A به Z در ایزوتوپ‌های ساختگی هیدروژن به صورت زیر است:

$$^{۴}_{۱}H \Rightarrow \frac{A}{Z}=۴ \ , \ ^{۵}_{۱}H \Rightarrow \frac{A}{Z}=۵ \ , \ ^{۶}_{۱}H \Rightarrow \frac{A}{Z}=۶ \ , \ ^{۷}_{۱}H \Rightarrow \frac{A}{Z}=۷$$

www.konkur.in

۹۵ در نمونه‌ای ۵۰۰ اتمی شامل ایزوتوپ‌های طبیعی منیزیم ($_{۱۲}Mg$)، شمار نوترون‌ها، ۱۵۵ واحد بیشتر از شمار پروتون‌هاست. اگر درصد فراوانی سبک‌ترین ایزوتوپ در این نمونه برابر ۸۰٪ باشد، درصد فراوانی سنگین‌ترین ایزوتوپ و جرم اتمی میانگین منیزیم در این نمونه به ترتیب کدام است؟

۱) ۱۲ _ ۲۴/۳۲

۲) ۱۱ _ ۲۴/۲۹

۳) ۱۱ _ ۲۴/۳۱

۴) ۱۲ _ ۲۴/۲۸

نکته درصد فراوانی یک ایزوتوپ در یک نمونه از رابطهٔ زیر به دست می‌آید:

$$\text{درصد فراوانی ایزوتوپ X} = \frac{\text{شمار ایزوتوپ X}}{\text{شمار کل اتم‌ها در نمونه}} \times ۱۰۰$$

پاسخ خیلی تشریحی **گام اول**: منیزیم در طبیعت به صورت ایزوتوپ‌های $^{۲۴}_{۱۲}Mg$، $^{۲۵}_{۱۲}Mg$ و $^{۲۶}_{۱۲}Mg$ یافت می‌شود. طبق فرض سؤال، فراوانی ایزوتوپ ^{۲۴}Mg (سبک‌تر) در طبیعت برابر ۸۰٪ است؛ در نتیجه در نمونهٔ ۵۰۰ اتمی از منیزیم، شمار ^{۲۴}Mg برابر است با:

$$\text{درصد فراوانی } ^{۲۴}Mg = \frac{\text{شمار ایزوتوپ } ^{۲۴}Mg}{\text{شمار کل اتم‌ها}} \times ۱۰۰ \Rightarrow ۸۰ = \frac{x}{۵۰۰} \times ۱۰۰ \Rightarrow x = ۴۰۰$$

گام دوم: ایزوتوپ‌های یک عنصر در شمار نوترون‌ها با همدیگر تفاوت دارند، ولی شمار پروتون‌ها (Z) در آن‌ها برابر است؛ بنابراین شمار پروتون‌ها در نمونهٔ ۵۰۰ اتمی از منیزیم را به دست می‌آوریم:

$$\text{شمار پروتون‌ها در نمونهٔ ۵۰۰ اتمی} \Rightarrow ۵۰۰ \times ۱۲ = ۶۰۰۰$$

با توجه به این‌که شمار نوترون‌ها ۱۵۵ واحد بیشتر از شمار پروتون‌هاست، می‌توان نوشت:

$$\text{شمار نوترون‌ها در نمونهٔ ۵۰۰ اتمی} = ۶۰۰۰ + ۱۵۵ = ۶۱۵۵$$

گام سوم: از ۵۰۰ اتم منیزیم، ۴۰۰ اتم از نوع ایزوتوپ ^{۲۴}Mg است؛ بنابراین مجموع اتم‌های ^{۲۵}Mg و ^{۲۶}Mg برابر ۱۰۰ است. اگر شمار اتم‌های ^{۲۵}Mg را برابر با x و شمار اتم‌های ^{۲۶}Mg را برابر با y در نظر بگیریم، می‌توان نوشت:

$$x + y = ۱۰۰$$

از طرفی شمار نوترون‌های هر اتم $^{۲۵}_{۱۲}Mg$ برابر $(۲۵ - ۱۲) = ۱۳$ و شمار نوترون‌های هر اتم $^{۲۶}_{۱۲}Mg$ برابر با $(۲۶ - ۱۲) = ۱۴$ است. اکنون با حل دستگاه زیر، x و y محاسبه می‌شود:

$$\text{شمار ایزوتوپ‌های } ^{۲۵}Mg \text{ و } ^{۲۶}Mg \Rightarrow x + y = ۱۰۰$$

$$\text{شمار کل نوترون‌ها در نمونهٔ ۵۰۰ اتمی} \Rightarrow \underbrace{(۱۲ \times ۴۰۰)}_{^{۲۴}Mg} + \underbrace{۱۳x}_{^{۲۵}Mg} + \underbrace{۱۴y}_{^{۲۶}Mg} = ۶۱۵۵ \Rightarrow ۱۳x + ۱۴y = ۱۳۵۵$$

$$\begin{cases} x + y = ۱۰۰ \xrightarrow{\times(-۱۳)} -۱۳x - ۱۳y = -۱۳۰۰ \\ ۱۳x + ۱۴y = ۱۳۵۵ \Rightarrow ۱۳x + ۱۴y = ۱۳۵۵ \end{cases}$$

$$y = ۵۵ \Rightarrow x = ۴۵$$

گام چهارم: درصد فراوانی ایزوتوپ ^{۲۶}Mg برابر است با:

$$\text{درصد فراوانی ایزوتوپ } ^{۲۶}Mg = \frac{\text{شمار اتم‌های } ^{۲۶}Mg}{\text{شمار کل اتم‌ها در نمونه}} \times ۱۰۰ = \frac{۵۵}{۵۰۰} \times ۱۰۰\% = ۱۱$$

گام پنجم: جرم اتمی میانگین منیزیم را حساب می‌کنیم:

$$\Rightarrow \overline{M} = M_۱ + \frac{F_۲}{F_{کل}}(M_۲ - M_۱) + \frac{F_۳}{F_{کل}}(M_۳ - M_۱) \Rightarrow M = ۲۴ + (\frac{۹}{۱۰۰} \times ۱) + (\frac{۱۱}{۱۰۰} \times ۲) = ۲۴/۳۱$$

روش تکنیکی: ۵۰۰ اتم منیزیم ($_{۱۲}Mg$)، $۵۰۰ \times ۱۲ = ۶۰۰۰$ پروتون و $۶۰۰۰ + ۱۵۵ = ۶۱۵۵$ نوترون دارند؛ بنابراین می‌توان گفت هر اتم منیزیم به طور میانگین دارای $\frac{۶۱۵۵}{۵۰۰} = ۱۲/۳۱$ نوترون است؛ بنابراین جرم اتمی میانگین منیزیم را می‌توان برابر با $۱۲ + ۱۲/۳۱ = ۲۴/۳۱$ در نظر گرفت. حالا با رابطهٔ جرم اتمی میانگین، درصد فراوانی ایزوتوپ سنگین‌تر منیزیم را حساب می‌کنیم:

$$\Rightarrow \overline{M} = M_۱ + \frac{F_۲}{F_{کل}}(M_۲ - M_۱) + \frac{F_۳}{F_{کل}}(M_۳ - M_۱)$$

$$\Rightarrow ۲۴/۳۱ = ۲۴ + \frac{F_۲}{۱۰۰} \times ۱ + \frac{F_۳}{۱۰۰} \times ۲ \xrightarrow{F_۲ + F_۳ = ۲۰} F_۲ = ۹ , F_۳ = ۱۱$$

Telegram: @konkur_in

۹۶ کدام گزینه درست است؟ $(Fe = ۵۶, Ar = ۴۰, H = ۱ : g.mol^{-۱})$

۱) اغلب در یک نمونهٔ طبیعی از عنصری معین، هیچ دو اتمی جرم یکسانی ندارند.

۲) جرم اتمی کربن ـ ۱۲ به تقریب برابر با ۱۲ amu بوده و جرم اتمی فراوان‌ترین ایزوتوپ هیدروژن کمی بیشتر از ۱ amu است.

۳) شمار اتم‌های موجود در ۱۴ گرم گاز آرگون، با شمار اتم‌های موجود در ۱۹/۶ گرم آهن برابر است.

۴) در یک نمونهٔ یک‌گرمی از گاز هیدروژن، به اندازهٔ N_A مولکول وجود دارد.

پاسخ خیلی تشریحی بررسی گزینه‌ها:

گزینهٔ (۱): اغلب در یک نمونهٔ طبیعی از عنصری معین، اتم‌های سازنده جرم یکسانی ندارند، بلکه مخلوطی از دو یا چند ایزوتوپ است. البته باید به این نکته توجه کرد که در یک نمونهٔ طبیعی از یک نوع ایزوتوپ، می‌تواند چند اتم با جرم‌های یکسان وجود داشته باشد.

گزینهٔ (۲): جرم اتمی کربن ـ ۱۲ دقیقاً برابر با ۱۲amu است نه به تقریب! و جرم اتمی فراوان‌ترین ایزوتوپ هیدروژن یا همان $^{۱}_{۱}H$ برابر با ۱/۰۰۸amu است که کمی بیشتر از ۱amu می‌باشد.

گزینهٔ (۳):

$$\left.\begin{array}{l} I)\ ۱۴g\,Ar \times \dfrac{۱mol\,Ar}{۴۰g\,Ar} \times \dfrac{N_A atom\,Ar}{۱mol\,Ar} = ۰/۳۵N_A atom\,Ar \\ II)\ ۱۹/۶g\,Fe \times \dfrac{۱mol\,Fe}{۵۶g\,Fe} \times \dfrac{N_A atom\,Fe}{۱mol\,Fe} = ۰/۳۵N_A atom\,Fe \end{array}\right\} \Rightarrow (I) = (II)$$

گزینهٔ (۴): در یک نمونهٔ یک‌گرمی از گاز هیدروژن، به اندازهٔ $\frac{N_A}{۲}$ مولکول $H_۲$ وجود دارد:

$$۱g\,H_۲ \times \frac{۱mol\,H_۲}{۲g\,H_۲} \times \frac{N_A H_۲}{۱mol\,H_۲} = \frac{N_A}{۲} H_۲$$

www.konkur.in

۹۷ درون ظرفی به جرم ۶۲۰ گرم تعدادی گوی آلومینیمی مشابه به قطر ۱cm می‌ریزیم و آن را روی ترازو قرار می‌دهیم. اگر ترازو عدد ۸۱۴/۴ گرم را نشان دهد، چند گوی کروی‌شکل در این ظرف وجود دارد و هر گوی شامل چند مول الکترون ظرفیتی است؟ (جرم هر سانتی‌متر مکعب از این گوی‌ها را ۲/۷ گرم در نظر بگیرید، $Al = 27\ g.mol^{-1}$ و $\pi = 3$)

۱) ۱۳۸ _ ۰/۲۱

۲) ۱۳۸ _ ۰/۱۵

۳) ۱۴۴ _ ۰/۲۱

۴) ۱۴۴ _ ۰/۱۵

مشاوره این سؤال شبیه‌سازی یکی از سؤالات کنکورهای اخیر (ریاضی ۱۴۰۰) است.

اتم‌های موجود در یک مکعب به ابعاد ۴ سانتی‌متر از فلز منگنز، به تقریب دارای چند مول الکترون ظرفیتی است؟ (جرم هر سانتی‌متر مکعب از فلز منگنز را برابر ۷/۵ گرم در نظر بگیرید. $_{25}Mn = 55 g.mol^{-1}$) (ریاضی ۱۴۰۰)

۱) ۵۷/۵

۲) ۶۱/۱ ☑

۳) ۶۵/۸

۴) ۶۷/۲

پاسخ خیلی تشریحی

گام اول: ابتدا با توجه به رابطهٔ حجم کره (V) و شعاع آن (r)، حجم گوی‌های آلومینیمی را به دست می‌آوریم و سپس با توجه به اطلاعات داده‌شده، جرم هر گوی آلومینیمی را محاسبه می‌کنیم:

$$V = \frac{4}{3}\pi r^3$$

$$V = \frac{4}{3} \times 3 \times (0/5)^3 = \frac{4}{\cancel{3}_{1}} \times \cancel{3}^{1} \times 0/125 = 0/5\ cm^3$$

$$0/5\ cm^3 \times \frac{2/7\ g}{1\ cm^3} = 1/35\ g$$

گام دوم: با توجه به این‌که عدد نشان داده شده بر روی ترازو، مجموع جرم ظرف و جرم گوی‌های آلومینیمی است؛ بنابراین با استفاده از جرم ظرف مورد نظر، مجموع جرم گوی‌های آلومینیمی را به دست می‌آوریم. در ادامه با توجه به جرم یک گوی آلومینیمی، تعداد گوی‌ها را محاسبه می‌کنیم:

(جرم گوی‌ها + جرم ظرف = عدد نشان داده شده بر روی ترازو)

$$814/4 = 620 + \text{جرم گوی‌ها} \Rightarrow \text{جرم گوی‌ها} = 814/4 - 620 = 194/4 g$$

$$\text{تعداد گوی‌ها} = \frac{194/4}{1/35} = 144$$

گام سوم: از آن‌جا که فلز آلومینیم ($_{13}Al$) در گروه ۱۳ جدول تناوبی قرار دارد؛ بنابراین هر مول از این عنصر دارای ۳ مول الکترون ظرفیتی است؛ حال شمار مول الکترون‌های ظرفیتی در هر گوی آلومینیمی را به دست می‌آوریم:

$$_{13}Al : [_{10}Ne]\ 3s^2 3p^1$$

$$1/35 g\ Al \times \frac{1 mol\ Al}{27 g\ Al} \times \frac{3 mol\ e^-}{1 mol\ Al} = \frac{\cancel{1/35}^{1} \times \cancel{3}^{1}}{\cancel{27}_{20}} = 0/15 mol\ e^-$$

Telegram: @konkur_in

۹۸ کدام موارد از مطالب زیر درست است؟

الف) زاویهٔ انحراف پرتوهای مرئی هنگام عبور از منشور، با طول موج آن‌ها رابطهٔ عکس دارد.

ب) امواج حاصل از کنترل تلویزیون، نوعی از پرتوهای الکترومغناطیس با طول موج کوتاه‌تر از ۴۰۰ نانومتر هستند. فروسرخ

پ) رنگ شعلهٔ فلز سدیم مشابه رنگ پرتو حاصل از انتقال الکترونی $n = ۴ \rightarrow n = ۲$ در اتم هیدروژن است.

ت) نام پرتوهای فرابنفش نشان می‌دهد که این پرتوها طول موج بلندتری نسبت به نور بنفش دارند.

۱) الف ـ ت
۲) فقط الف
۳) ب ـ پ
۴) الف ـ ب ـ ت

پاسخ خیلی تشریحی فقط عبارت «الف» درست است.

بررسی عبارت‌ها:

الف) زاویهٔ انحراف پرتوهای مرئی هنگام عبور از منشور، با انرژی این پرتوها رابطهٔ مستقیم و با طول موج آن‌ها رابطهٔ وارونه دارد؛ مثلاً نور سرخ با طول موج بلندتر از نور بنفش، انحراف کم‌تری هنگام عبور از منشور دارد.

ب) امواج حاصل از کنترل تلویزیون، پرتوهای نامرئی فروسرخ است که نوعی از پرتوهای الکترومغناطیسی می‌باشد. این پرتوها انرژی کم‌تری از پرتوهای مرئی دارند و، طول موج آن‌ها بلندتر از ۷۰۰ نانومتر است.

پ) رنگ شعلهٔ فلز سدیم $({}_{۱۱}Na)$ و نمک‌های آن زرد است، در صورتی که رنگ پرتو حاصل از انتقال الکترونی از لایهٔ چهارم $(n = ۴)$ به لایهٔ دوم $(n = ۲)$ در اتم هیدروژن آبی می‌باشد.

نکته چگونگی تشکیل نوارهای رنگی در طیف نشری خطی هیدروژن در گسترهٔ مرئی در جدول زیر آمده است:

رنگ نوار	طول موج (nm)	چگونگی تشکیل
بنفش	۴۱۰	مربوط به انتقال الکترون از $n = ۶$ به $n = ۲$
نیلی	۴۳۴	مربوط به انتقال الکترون از $n = ۵$ به $n = ۲$
آبی	۴۸۶	مربوط به انتقال الکترون از $n = ۴$ به $n = ۲$
سرخ	۶۵۶	مربوط به انتقال الکترون از $n = ۳$ به $n = ۲$

ت) پرتوهای فرابنفش یعنی پرتوهایی با انرژی بیشتر از نور بنفش!

Telegram: @konkur_in

۹۹

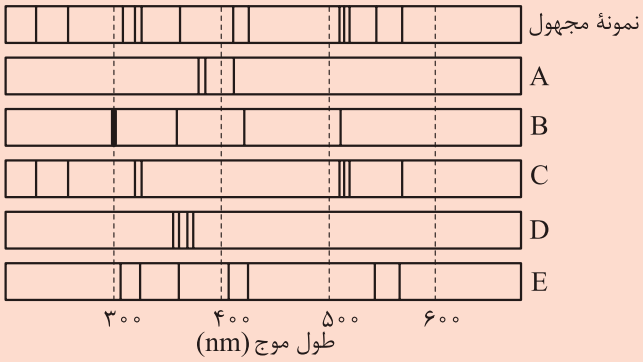

با توجه به طیف‌های داده‌شده، چه تعداد از عنصرهای داده‌شده در نمونهٔ مجهول وجود دارد؟

۱) ۱

۲) ۲

۳) ۳

۴) ۴

مشاوره این سؤال، یکی از سؤالات کنکورهای اخیر (تجربی ـ تیر ۱۴۰۲) است که به شکل دیگری از شما پرسیده‌ایم!

پاسخ خیلی تشریحی برای این‌که فلزی در یک نمونه وجود داشته باشد، باید همهٔ خطوط طیفی آن عیناً در نمونه وجود داشته باشند.

با یه نگاه به شکل‌ها، *معلومه* که تنها همهٔ خطوط طیف عنصرهای C و E در نمونهٔ مجهول وجود دارند.

۱۰۰ کدام موارد از مطالب زیر درست است؟

الف) الکترون‌های موجود در هر لایه فقط در محدودهٔ معینی از آن لایه، احتمال حضور دارند.

ب) در مدل کوانتومی برخلاف مدل اتمی بور، انرژی دادوستد شده هنگام انتقال الکترون‌ها در اتم، گسسته است.

پ) با کاهش فاصله از هستهٔ اتم، انرژی الکترون‌ها کاهش می‌یابد.

ت) انرژی لایه‌های الکترونی پیرامون هستهٔ هر اتم به عدد اتمی آن وابسته است.

۱) الف ـ ب
۲) پ ـ ت
۳) الف ـ پ
۴) ب ـ ت

پاسخ خیلی تشریحی ✔ عبارت‌های «پ» و «ت» درست هستند.

بررسی عبارت‌ها:

الف) الکترون‌های موجود در هر لایه در همهٔ نقاط اطراف هسته احتمال حضور دارند، اما در محدودهٔ معینی از آن لایه، احتمال حضور آن‌ها بیشتر است.

ب) در مدل اتمی بور همانند مدل کوانتومی اتم، انرژی دادوستد شده هنگام انتقال الکترون‌ها از یک لایه به لایهٔ دیگر در اتم گسسته (کوانتومی) است؛ یعنی انرژی با پیمانه‌های معینی دادوستد می‌شود.

پ) هرچه الکترون‌ها از هستهٔ اتم دورتر می‌شوند، سطح انرژی آن‌ها بالاتر می‌رود؛ بنابراین می‌توان گفت که با کاهش فاصله از هستهٔ اتم، انرژی الکترون‌ها کاهش می‌یابد.

ت) انرژی لایه‌های الکترونی اطراف هستهٔ هر اتم به عدد اتمی آن (Z) وابسته است و به طور منحصربه‌فرد برای همان اتم می‌باشد.

Telegram: @konkur_in

www.konkur.in

۱۰۱ کدام گزینه نادرست است؟

۱) حداکثر گنجایش الکترونی پنجمین نوع زیرلایهٔ یک اتم، با مجموع شمار عنصرهای دورهٔ دوم و سوم جدول تناوبی برابر است.

$\ell = ۴$ ، $۸ + ۸ = ۱۶$

۲) الکترونی با عدد کوانتومی فرعی برابر ۳ می‌تواند در لایهٔ الکترونی پنجم قرار داشته باشد.

۳) نسبت حداکثر گنجایش الکترونی لایه‌ای با عدد کوانتومی اصلی n به شمار زیرلایه‌های موجود در آن لایه برابر ۲n است.

$۲n^۲$ ، n

۴) اگر در زیرلایه‌ای با عددهای کوانتومی $l = ۲$ و $n = ۴$، ۵ الکترون قرار گیرد، این زیرلایه نیمه‌پر محسوب می‌شود.

۴d

نکته **رابطه‌های مهم لایه‌ها و زیرلایه‌ها**

- حداکثر گنجایش الکترونی یک لایه $= ۲n^۲$
- شمار زیرلایه در هر لایهٔ الکترونی $= n$
- مقادیر مجاز l در هر لایه $= ۰, ۱, ..., n - ۱$
- حداکثر گنجایش الکترونی یک زیرلایه $= ۴l + ۲ = ۲(۲l + ۱)$

پاسخ خیلی تشریحی در هر یک از دوره‌های دوم و سوم جدول تناوبی ۸ عنصر وجود دارد، یعنی مجموع شمار عنصرها در این دوره‌ها برابر ۱۶ است.

بررسی گزینه‌ها:

گزینهٔ (۱): عدد کوانتومی فرعی (l) از صفر شروع می‌شود؛ بنابراین پنجمین نوع زیرلایهٔ یک اتم، دارای $l = ۴$ است.

حداکثر گنجایش الکترونی یک زیرلایه $= ۴l + ۲ = ۴(۴) + ۲ = ۱۸$

گزینهٔ (۲): الکترونی با عدد کوانتومی فرعی برابر ۳ $(l = ۳)$ از لایهٔ چهارم به بعد وجود دارد $(..., ۵f, ۴f)$.

گزینهٔ (۳):

$$\frac{\text{گنجایش الکترونی هرلایه}}{\text{شمارزیرلایه‌درهرلایه}} = \frac{۲n^۲}{n} = ۲n$$

گزینهٔ (۴): زیرلایه‌ای با عددهای کوانتومی $l = ۲$ و $n = ۴$، همان ۴d است که حداکثر گنجایش ۱۰ الکترون دارد و با ۱۰ الکترون کاملاً پر می‌شود؛ بنابراین و اگر ۵ الکترون در آن قرار داشته باشد، نیمه‌پر به حساب می‌آید.

Telegram: @konkur_in

۱۰۲ مجموع اعداد کوانتومی اصلی و فرعی $(n+l)$ زیرلایه‌های A و B به ترتیب برابر ۵ و ۶ است. کدام مطلب دربارهٔ این دو زیرلایه به یقین درست است؟

۱) A در اتم عنصرهای دورهٔ پنجم و B در اتم عنصرهای دورهٔ ششم جدول تناوبی از الکترون اشغال می‌شود.

۲) گنجایش الکترونی لایه‌ای که B در آن قرار دارد، بیشتر از گنجایش الکترونی لایه‌ای است که A در آن قرار دارد.

۳) در آرایش الکترونی هیچ‌یک از عنصرهای دورهٔ سوم جدول دوره‌ای، زیرلایهٔ A یا B وجود ندارد.

۴) گنجایش الکترونی هر دو زیرلایه، از گنجایش الکترونی زیرلایه‌ای با $n+l=۴$ بیشتر است.

درس Box

زیرلایه‌های الکترونی

- هر لایهٔ الکترونی با عدد کوانتومی اصلی n دارای n زیرلایه است. مقادیر مجاز عدد کوانتومی فرعی (l) برای زیرلایه‌ها از صفر تا $n-۱$ است؛ مثلاً لایهٔ الکترونی سوم دارای سه زیرلایه با عددهای کوانتومی فرعی ۰، ۱ و ۲ است.
- یک زیرلایه با عدد کوانتومی فرعی l، حداکثر گنجایش $۴l+۲$ الکترون را دارد.

حداکثر گنجایش الکترونی در یک زیرلایه $= ۴l+۲$

نماد زیرلایه	s	p	d	f
عدد کوانتومی فرعی (l)	۰	۱	۲	۳
حداکثر گنجایش الکترونی زیرلایه $(۴l+۲)$	$۴(۰)+۲=۲$	$۴(۱)+۲=۶$	$۴(۲)+۲=۱۰$	$۴(۳)+۲=۱۴$

- در بعضی از سؤال‌ها از شما می‌خواهند تا زیرلایه‌هایی را پیدا کنید که حاصل $n+l$ آن‌ها برابر فلان مقدار باشد؛ بنابراین باید به n و l مقادیر متفاوتی بدهید تا اولاً حاصل $n+l$ زیرلایه‌های به‌دست‌آمده، برابر با مقدار مورد نظر باشد، دوماً آن زیرلایه‌ها وجود خارجی داشته باشند. *با یه مثال دستتون میاد!*

مثال: نماد زیرلایه‌هایی که $n+l$ آن‌ها برابر ۵ است را بنویسید.

پاسخ: ابتدا به n، بیشترین مقدار ممکن، یعنی عدد ۵ را نسبت می‌دهیم؛ بنابراین مقدار l برابر صفر می‌شود، زیرا حاصل $n+l$ باید برابر ۵ شود. یعنی زیرلایهٔ ۵s! بعد از مقدار n *یکی‌یکی!* کم کرده و به مقدار l یک واحد اضافه می‌کنیم تا جایی که زیرلایهٔ مورد نظر وجود داشته باشد:

$$n+l=۵\begin{cases} n=۵ \Rightarrow l=۰ \Rightarrow ۵s \\ n=۴ \Rightarrow l=۱ \Rightarrow ۴p \\ n=۳ \Rightarrow l=۲ \Rightarrow ۳d \\ n=۲ \Rightarrow l=۳ \Rightarrow \text{زیرلایهٔ ۲f وجود ندارد.} \end{cases}$$

- ترتیب پرشدن زیرلایه‌ها در یک اتم، مطابق قاعدهٔ آفبا مشخص می‌شود. طبق این قاعده، هر چه $(n+l)$ زیرلایه‌ای کم‌تر باشد، زودتر اشغال می‌شود و اگر $(n+l)$ دو زیرلایه یکسان باشد، زیرلایه‌ای که n کم‌تری دارد، زودتر از الکترون اشغال خواهد شد.

حال اگر انرژی زیرلایه‌ها از ۱s تا ۷p را به همین روش مقایسه کنیم، به ترتیب زیر می‌رسیم:

$$\underset{\text{دورهٔ اول}}{[۱s]}-\underset{\text{دورهٔ دوم}}{[۲s\ ۲p]}-\underset{\text{دورهٔ سوم}}{[۳s\ ۳p]}-\underset{\text{دورهٔ چهارم}}{[۴s\ ۳d\ ۴p]}-\underset{\text{دورهٔ پنجم}}{[۵s\ ۴d\ ۵p]}-\underset{\text{دورهٔ ششم}}{[۶s\ ۴f\ ۵d\ ۶p]}-\underset{\text{دورهٔ هفتم}}{[۷s\ ۵f\ ۶d\ ۷p]}$$

پاسخ خیلی تشریحی

$$\text{زیرلایه‌های A}: n+l=۵\begin{cases} ۵s \\ ۴p \\ ۳d \end{cases} \qquad \text{زیرلایه‌های B}: n+l=۶\begin{cases} ۶s \\ ۵p \\ ۴d \end{cases}$$

بررسی گزینه‌ها:

گزینهٔ (۱): هر یک از زیرلایه‌های A و B می‌توانند سه زیرلایهٔ متفاوت باشند. همهٔ این زیرلایه‌ها در یک دوره از جدول اشغال نمی‌شوند.

$$A \rightarrow \underset{\text{دورهٔ پنجم}}{۵s}, \underbrace{۴p, ۳d}_{\text{دورهٔ چهارم}}$$

$$B \rightarrow \underset{\text{دورهٔ ششم}}{۶s}, \underbrace{۵p, ۴d}_{\text{دورهٔ پنجم}}$$

www.konkur.in

گزینهٔ (۲): مثلاً اگر A زیرلایهٔ ۵s و B زیرلایهٔ ۴d باشد، گنجایش الکترونی لایه‌ای که A در آن قرار دارد (یعنی لایهٔ پنجم) بیشتر از گنجایش الکترون لایه‌ای است که B در آن قرار دارد (یعنی لایهٔ چهارم).

گزینهٔ (۳): در سه دورهٔ اول، زیرلایه‌های ۱s تا ۳p از الکترون اشغال می‌شوند؛ بنابراین در آرایش الکترونی عنصرهای سه دورهٔ اول، هیچ‌یک از زیرلایه‌های A یا B وجود ندارد.

گزینهٔ (۴): زیرلایه‌های ۴s و ۳p دارای $n+l=۴$ هستند. در برخی حالات، گنجایش الکترونی زیرلایه‌های A و B با این دو زیرلایه (۳p,۴s) برابر است. مثلاً اگر A، ۵s و B، ۶s باشد، گنجایش الکترونی یکسانی با ۴s (۲ الکترون) دارند ولی زیرلایه‌های ۳d و ۴d گنجایش الکترونی بیشتری از زیرلایه‌های ۴s و ۳p دارند.

Telegram: @konkur_in

۱۰۳ باتوجه به آرایش الکترونی فشردهٔ اتم‌های داده شده، کدام موارد از مطالب زیر درست است؟

مشاوره این سؤال برگرفته از امتحان نهایی شیمی دهم (خرداد ۱۴۰۳) است.

اتم	M	X	Z
آرایش الکترونی فشرده	$[Kr]5s^2$	$[Ar]3d^{10}4s^2 4p^4$	$[Ar]3d^5 4s^1$

الف) تفاوت شمارهٔ دوره و گروه عنصر M در جدول دوره‌ای برابر ۳ است.

ب) عنصر X به دستهٔ p و عنصرهای M و Z به دستهٔ s جدول دوره‌ای تعلق دارند.

پ) در آرایش الکترونی اتم Z مانند اتم $_{29}A$، دو زیرلایهٔ نیمه‌پر وجود دارد.

ت) گاز نجیب به‌کاررفته در آرایش الکترونی فشردهٔ اتم $_{15}D$، همانند هیچ‌یک از گازهای نجیب استفاده‌شده در جدول نیست.

۱) الف ـ پ
۲) الف ـ ت
۳) ب ـ پ
۴) ب ـ ت

نکته جدول زیر را برای تعیین شمار الکترون‌های ظرفیت و شمارهٔ گروه عنصرهای مختلف به خاطر بسپارید:

نوع دسته	لایهٔ ظرفیت	شمار الکترون‌های ظرفیت	رابطهٔ شمارهٔ گروه و شمار الکترون‌های ظرفیت
s (گروه‌های ۱ و ۲ و هلیم)	ns	توان ns (شمار الکترون‌های بیرونی‌ترین لایهٔ الکترونی)	شمار الکترون‌های ظرفیت (به‌جز هلیم) = شمارهٔ گروه
d (گروه‌های ۳ تا ۱۲)	$(n-1)d\,ns$	مجموع توان ns و $(n-1)d$ (شمار الکترون‌های دو زیرلایهٔ آخر)	شمار الکترون‌های ظرفیت = شمارهٔ گروه
p (گروه‌های ۱۳ تا ۱۸)	ns np	مجموع توان ns و np (شمار الکترون‌های بیرونی‌ترین لایهٔ الکترونی)	۱۰+ شمار الکترون‌های ظرفیت = شمارهٔ گروه

برای همهٔ عنصرها، شمارهٔ دوره در جدول تناوبی برابر با بزرگ‌ترین n (عدد کوانتومی اصلی) در آرایش الکترونی آن‌ها است.

پاسخ خیلی تشریحی عبارت‌های «الف» و «ت» درست‌اند.

بررسی عبارت‌ها:

الف)

$$M:[_{36}Kr]5s^2 \begin{cases} \text{شمارهٔ دوره} = 5 \\ \text{شمارهٔ گروه} = 2 \end{cases} \Rightarrow 5-2=3$$

ب) آخرین الکترون عنصرهای M، X و Z به ترتیب به زیرلایه‌های s، p و d وارد می‌شود؛ بنابراین این عنصرها به ترتیب متعلق به دستهٔ s، p و d هستند.

پ) در اتم Z، دو زیرلایهٔ ۴s و ۳d نیمه‌پر هستند، اما در اتم $_{29}A$ ($[_{18}Ar]3d^{10}4s^1$)، فقط یک زیرلایهٔ نیمه‌پر (۴s) وجود دارد.

ت) برای نوشتن آرایش الکترونی فشردهٔ اتم $_{15}D$ از گاز نجیب نئون ($_{10}Ne$) استفاده می‌شود: $_{15}D:[Ne]3s^2 3p^3$

۱۰۴ با توجه به جدول زیر که مربوط به برخی از عناصر اصلی (دستهٔ s یا p) چهار دورهٔ اول جدول تناوبی است، کدام گزینه نادرست است؟

آرایش الکترون ـ نقطه‌ای	$\ddot{E}$	$\cdot\dot{D}\cdot$	$X\cdot$	$:\ddot{B}\cdot$	$\cdot\dot{A}\cdot$
شمار الکترون با $l=0$	۲	۸	۷	۶	۴

۱) نسبت شمار کاتیون به شمار آنیون در ترکیب یونی تشکیل‌شده از عناصر B و X برابر ۲ است.

۲) آخرین زیرلایهٔ اشغال‌شده در آرایش الکترونی عنصر D دارای ۲ الکترون است.

۳) فرمول شیمیایی ترکیب دوتایی هیدروژن‌دار عنصرهای A و B به صورت AH_4 و H_2B است.

۴) تفاوت شمارهٔ گروه عناصر X و D در جدول دوره‌ای برابر ۱۲ است.

نکته

۱) شمار نقطه‌ها در آرایش الکترون ـ نقطه‌ای یک اتم برابر با شمار الکترون‌های ظرفیتی آن است.

۲) برای عنصرهای گروه‌های ۱ تا ۱۲ شمار الکترون‌های ظرفیتی برابر شمارهٔ گروه و برای عنصرهای گروه‌های ۱۳ تا ۱۸ (به‌جز هلیم)، شمار الکترون‌های ظرفیتی برابر با عدد یکان شمارهٔ گروه است.

۳) هلیم ($_2He$) با این‌که در گروه ۱۸ قرار دارد، دارای ۲ الکترون ظرفیتی است و در آرایش الکترون ـ نقطه‌ای آن ۲ الکترون به صورت جفت نقطه وجود دارند:

He:

پاسخ خیلی تشریحی ابتدا به کمک آرایش الکترون ـ نقطه‌ای و شمار الکترون‌های ظرفیتی اتم‌ها و شمار الکترون‌ها با $l=0$ (زیرلایه‌های s) در آن‌ها، آرایش الکترونی و خود عنصرها را تعیین می‌کنیم:

$$A \xrightarrow{\text{۴ الکترون ظرفیتی}} 1s^2 2s^2 2p^2 \Rightarrow {}_6C$$

$$B \xrightarrow{\text{۶ الکترون ظرفیتی}} 1s^2 2s^2 2p^6 3s^2 3p^4 \Rightarrow {}_{16}S$$

$$X \xrightarrow{\text{۱ الکترون ظرفیتی}} 1s^2 2s^2 2p^6 3s^2 3p^6 4s^1 \Rightarrow {}_{19}K$$

$$D \xrightarrow{\text{۳ الکترون ظرفیتی}} 1s^2 2s^2 2p^6 3s^2 3p^6 3d^{10} 4s^2 4p^1 \Rightarrow {}_{31}Ga$$

$$E \xrightarrow{\text{۲ الکترون ظرفیتی}} 1s^2 \Rightarrow {}_2He$$

بررسی گزینه‌ها:

گزینهٔ (۱): عنصرهای B و X با هم ترکیب یونی K_2S را تشکیل می‌دهند که نسبت شمار کاتیون به شمار آنیون در آن برابر ۲ است.

گزینهٔ (۲): عنصر D همان $_{31}Ga$ است که آخرین زیرلایهٔ اشغال‌شدهٔ آن دارای ۱ الکترون ($4p^1$) است.

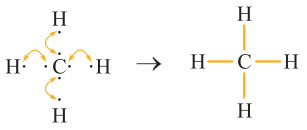

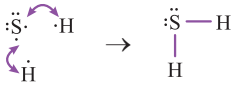

گزینهٔ (۳): عنصر B در گروه ۱۶ و عنصر A در گروه ۱۴ قرار دارند و می‌توانند با هیدروژن ترکیب‌هایی به فرمول CH_4 و H_2S تشکیل دهند:

گزینهٔ (۴): عنصرهای X ($_{19}K$) و D ($_{31}Ga$) به ترتیب در گروه‌های ۱ و ۱۳ جدول دوره‌ای قرار دارند:

$13-1=12$

Telegram: @konkur_in

۱۰۵ اگر برای تشکیل هر گرم از فسفید فلز M از گروه اول جدول دوره‌ای (از عنصرهای سازندهٔ خود)، $۱/۸۰۶\times۱۰^{۲۲}$ الکترون مبادله شود، فلز M کدام است؟ $(P = ۳۱\,g.mol^{-۱})$

۱) $^{۷}_{۳}Li$ ۲) $^{۲۳}_{۱۱}Na$

۳) $^{۳۹}_{۱۹}K$ ۴) $^{۸۵}_{۳۷}Rb$

نکته برای تشکیل ترکیب‌های یونی دوتایی، بین فلز و نافلز الکترون مبادله می‌شود. برای محاسبهٔ شمار الکترون‌های مبادله‌شده در یک ترکیب یونی می‌توان از فرمول زیر استفاده کرد:

شمار (زیروند) کاتیون × بار کاتیون = شمار الکترون‌های مبادله‌شده در تشکیل هر واحد فرمولی از ترکیب‌های یونی

شمار (زیروند) آنیون × قدرمطلق بار آنیون =

پاسخ خیلی تشریحی فلزهای گروه اول، کاتیون یک بار مثبت (M^{+}) تشکیل می‌دهند، از طرفی فرمول یون فسفید به صورت $P^{۳-}$ است؛ بنابراین خواهیم داشت:

$$M^{+}P^{۳-} \Rightarrow M_{۳}P \Rightarrow \text{شمار الکترون مبادله‌شده} = ۳\times۱ = ۳$$

$$M_{۳}P \text{ جرم مولی} = (۳m+۳۱)g.mol^{-۱}$$

روش اول: استفاده از کسر تبدیل:

$$۱gM_{۳}P\times\frac{۱mol\,M_{۳}P}{(۳m+۳۱)g\,M_{۳}P}\times\frac{۳mol\,e^{-}}{۱mol\,M_{۳}P}\times\frac{۶/۰۲\times۱۰^{۲۳}e^{-}}{۱mol\,e^{-}} = ۱/۸۰۶\times۱۰^{۲۲}e^{-}$$

$$\Rightarrow \frac{۳\times\cancel{۶/۰۲}\times\overset{۱۰۰}{\cancel{۱۰^{۲۳}}}}{۳m+۳۱} = \underbrace{۱/۸۰۶\times۱۰^{۲۲}}_{\underset{۳}{\cancel{۱۸/۰۶}}\times\underset{۱}{\cancel{۱۰^{۲۱}}}}$$

$$۳m+۳۱=۱۰۰ \Rightarrow ۳m=۶۹ \Rightarrow m=۲۳g.mol^{-۱} \Rightarrow {}^{۲۳}_{۱۱}Na$$

روش دوم: استفاده از کسر تناسب:

$$M_{۳}P \sim ۳e^{-}$$

$$\frac{\text{جرم}}{\underbrace{\text{جرم مولی}\times\text{ضریب}}_{M_{۳}P}} = \frac{\text{شمار}}{\underbrace{\text{عدد آووگادرو}\times\text{ضریب}}_{e^{-}}} \Rightarrow \frac{۱}{۱\times(۳m+۳۱)} = \frac{\overset{۰/۳}{\cancel{۱/۸۰۶}}\times\cancel{۱۰^{۲۲}}}{\cancel{۳}\times\underset{\cancel{۱۰}}{\cancel{۶/۰۲}}\times\underset{۱۰۰}{\cancel{۱۰^{۲۳}}}}$$

$$\Rightarrow ۳m+۳۱=۱۰۰ \Rightarrow m=۲۳g.mol^{-۱} \Rightarrow {}^{۲۳}_{۱۱}Na$$